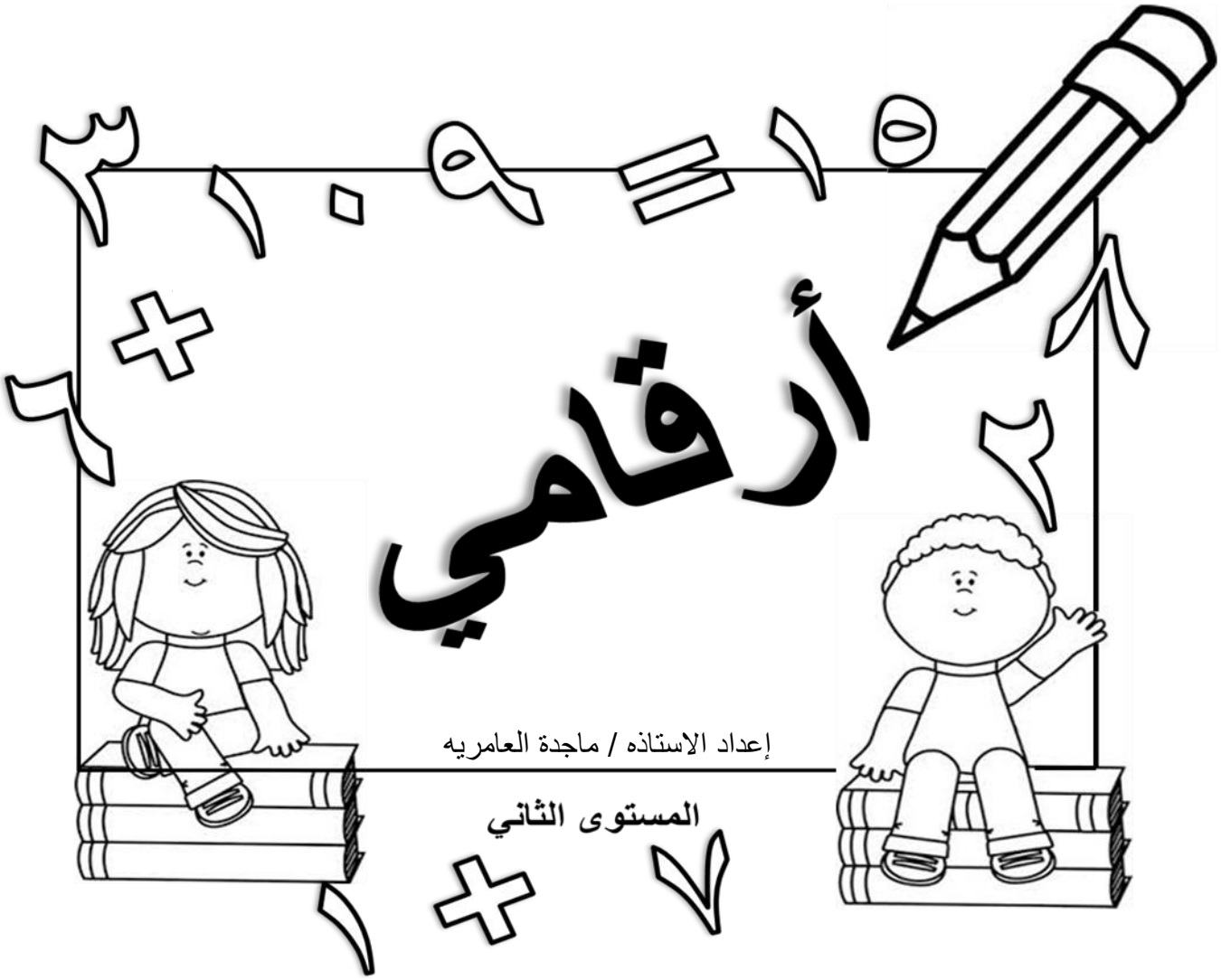
أرقامي
إعداد الاستاذه / ماجدة العامريه
المستوى الثاني

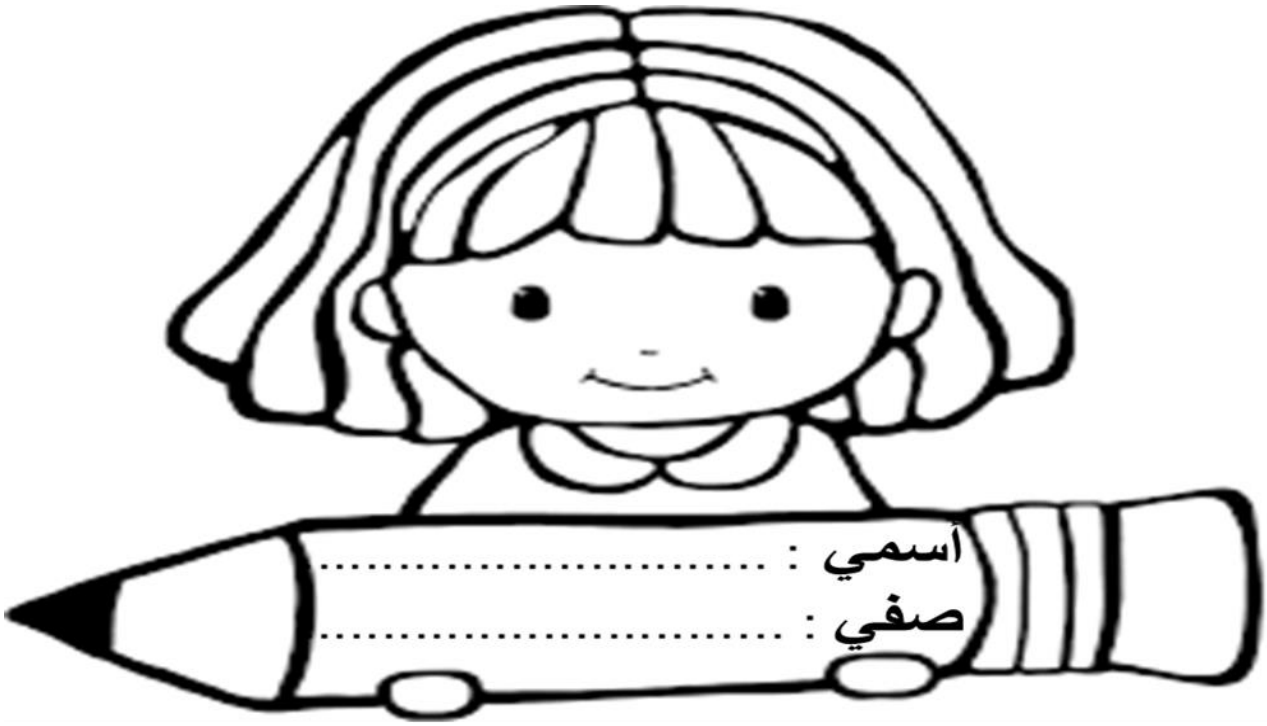
أسمي : .....
صفي : .....

الاسم : ..... التاريخ : .....

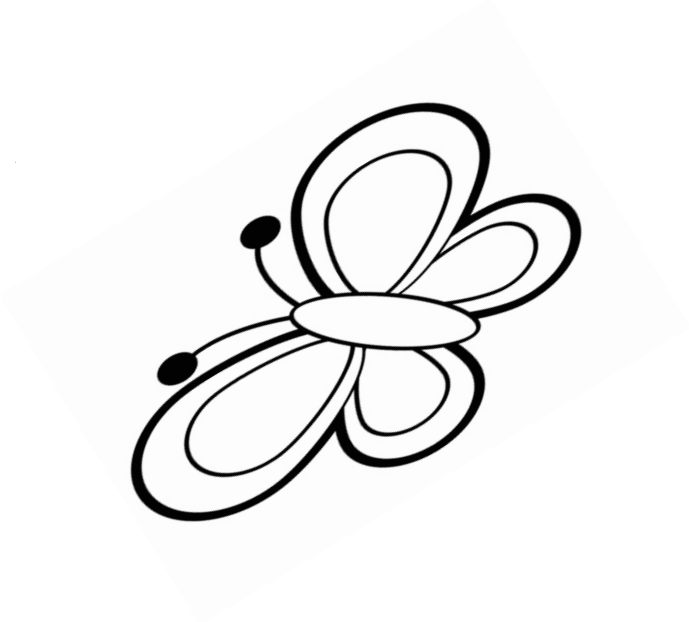

تعرف على العدد ثم لون :-

٦

هيا يابطل اكتب العدد:-

١	١	١

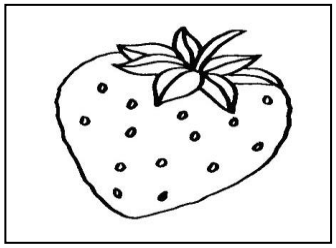

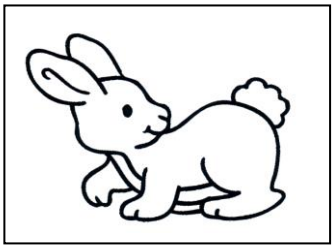

عد وكتب العدد :-

الاسم : ..... التاريخ : .....

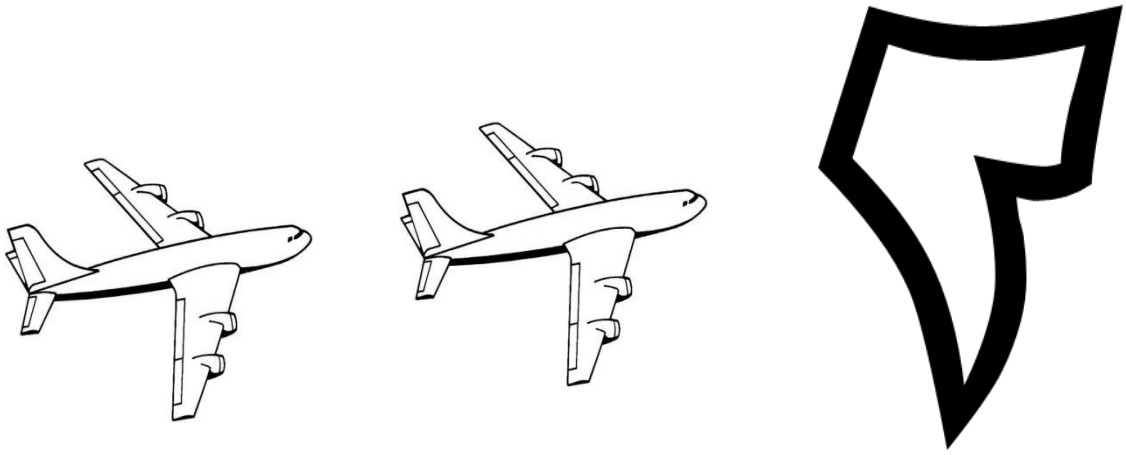

تعرف على العدد ثم لون :-

هيا يابطل اكتب العدد:-

٢	٢	٢

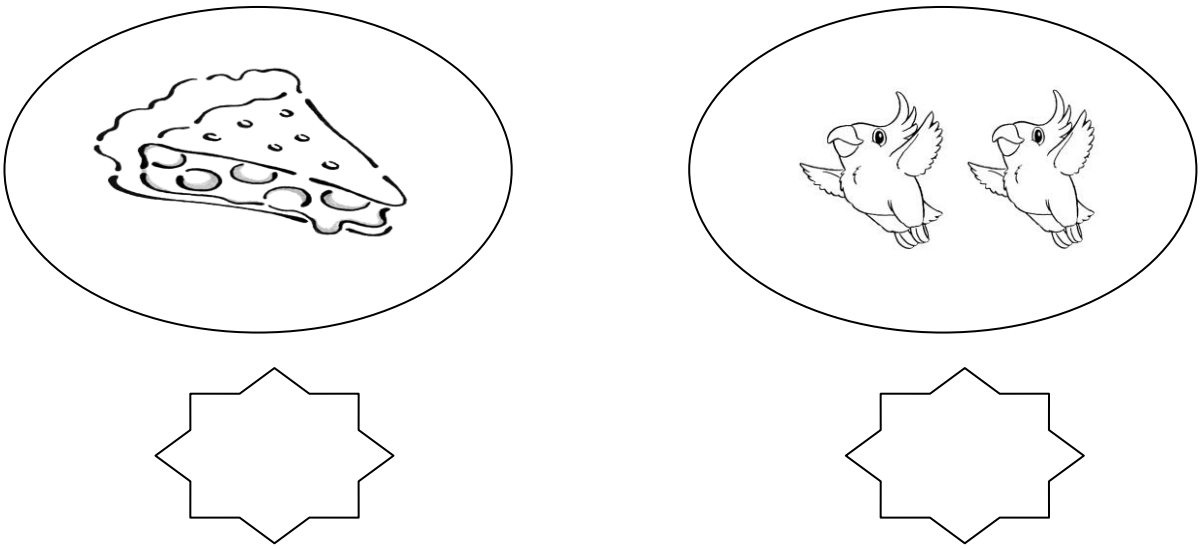

عد وكتب العدد :-

الاسم : ..... التاريخ : .....

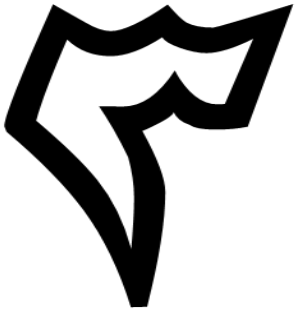

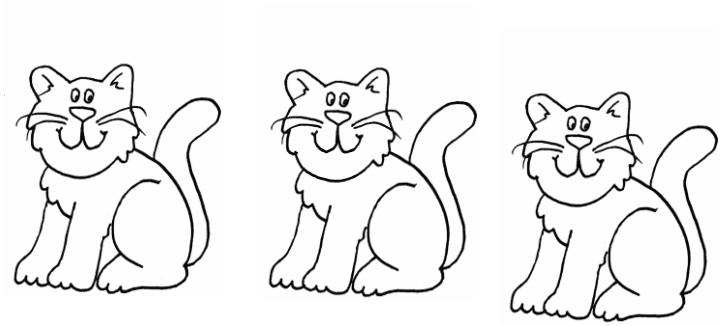

تعرف على العدد ثم لون:-

هيا يابطل اكتب العدد:-

٣	٣	٣
٣	٣	٣

لون طبقا للعدد:-

٣

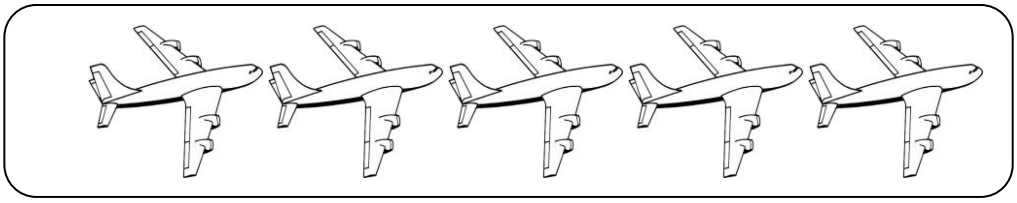

٢

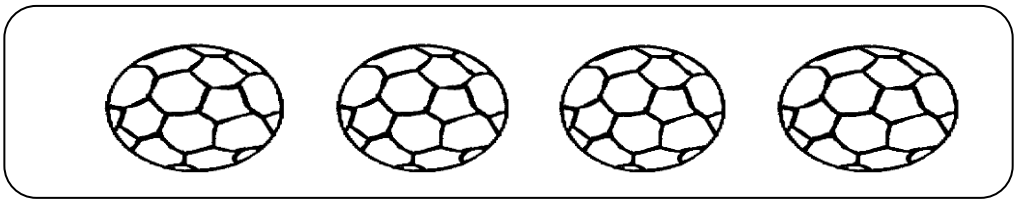

الاسم : ..... التاريخ : .....

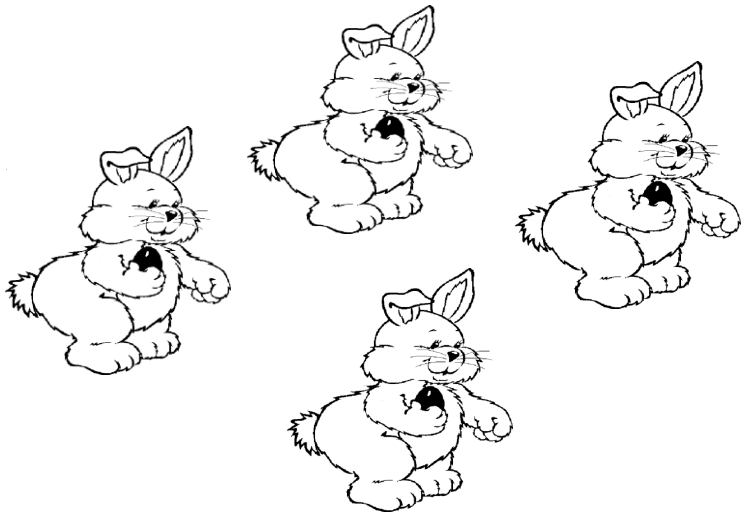

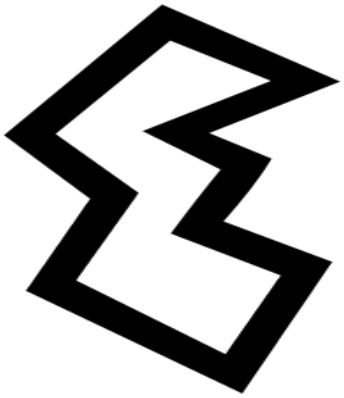

تعرف على العدد ثم لون :-

هيا يابطل اكتب العدد:-

٤	٤	٤
٤	٤	٤

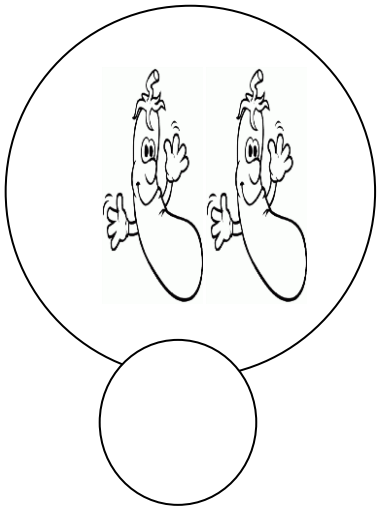

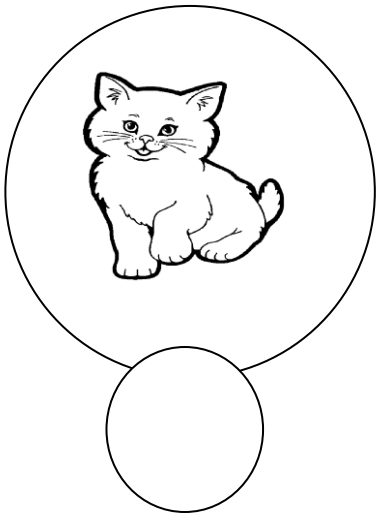

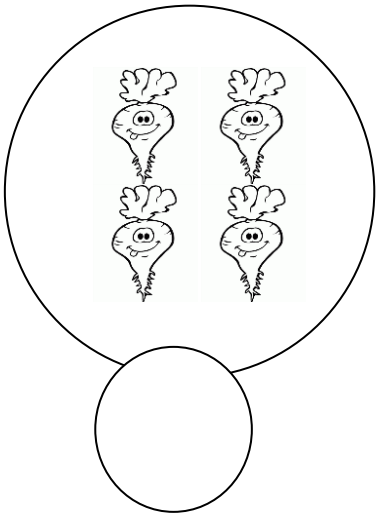

اكتب العدد ثم لون :-

الاسم : ..... التاريخ : .....

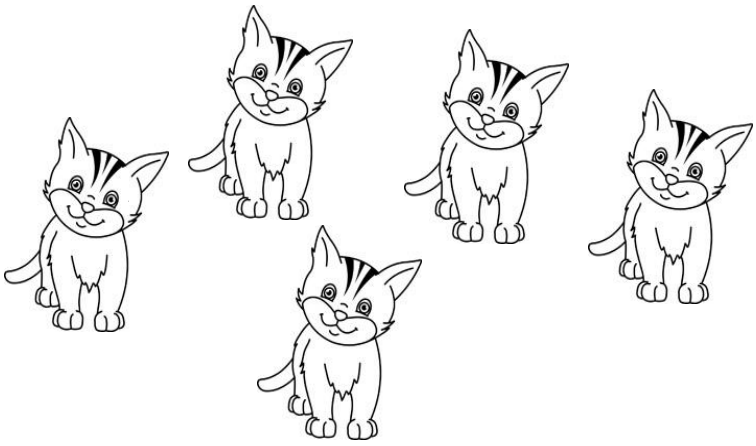

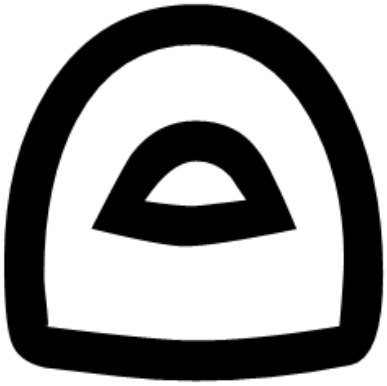

تعرف على العدد ثم لون :-

هيا يابطل اكتب العدد:-

٥	٥	٥

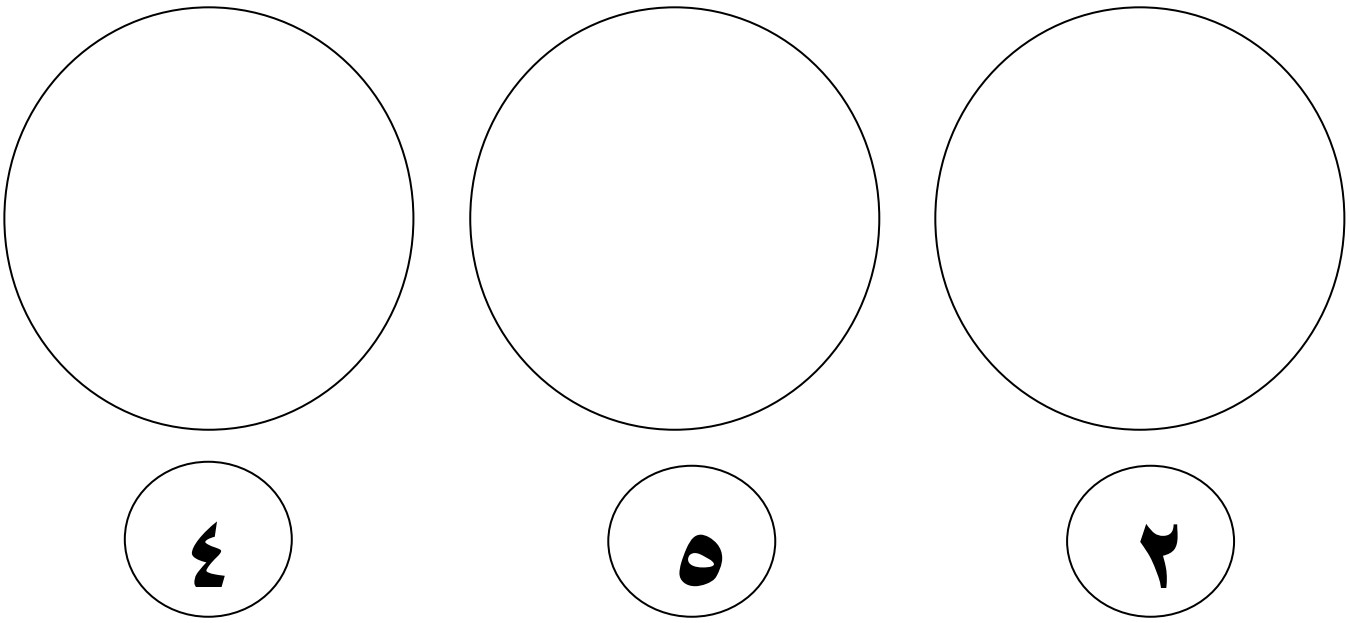

ارسم حسب العدد الموجود اسفل كل مجموعه :-

الاسم : ..... التاريخ : .....

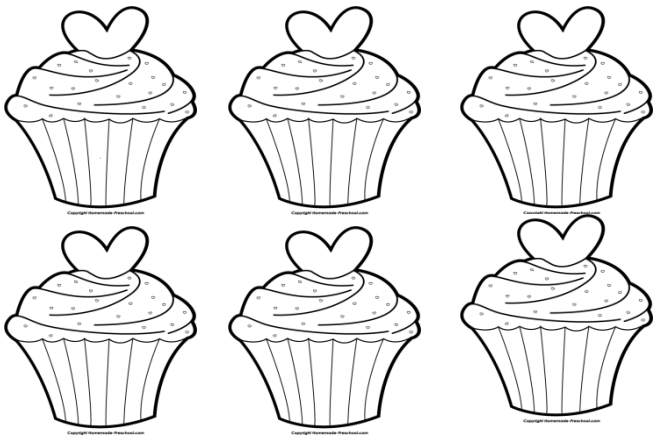

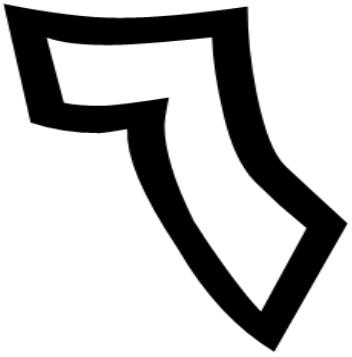

تعرف على العدد ثم لون :-

هيا يابطل اكتب العدد:-

٦	٦	٦
٦	٦	٦

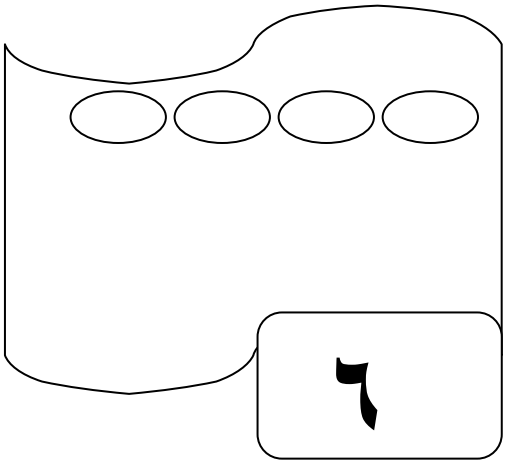

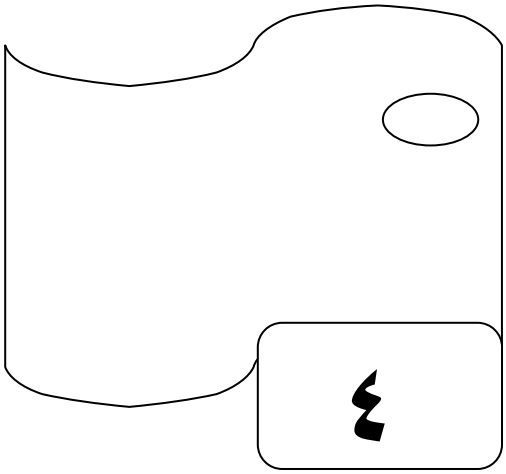

استكمل رسم العناصر في المجموعات التاليه :-

الاسم : ..... التاريخ : .....

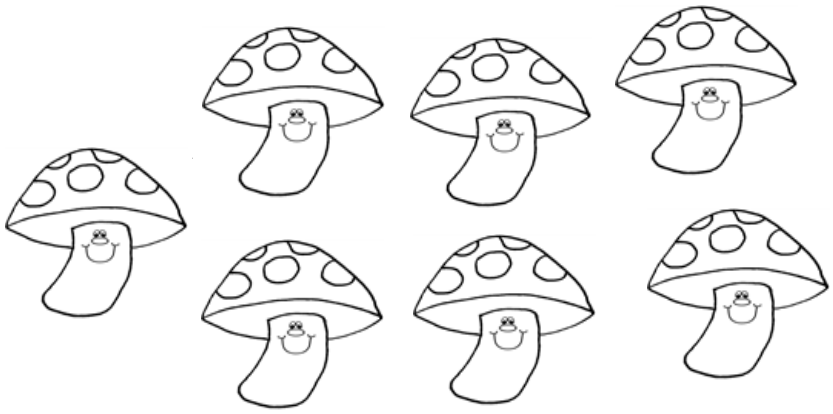

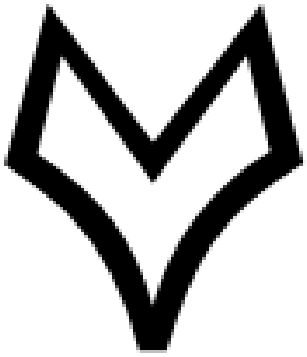

تعرف على العدد ثم لون :-

هيا يابطل اكتب العدد:-

٧	٧	٧
٧	٧	٧

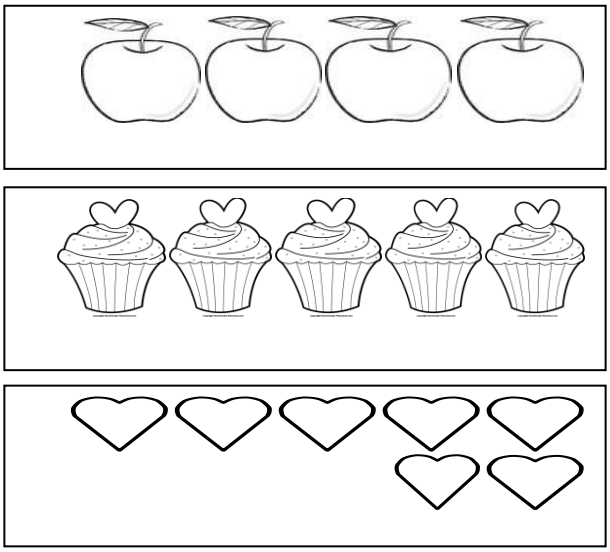

صل العدد بمدلوله :-

٥

٧

٤

الاسم : ..... التاريخ : .....

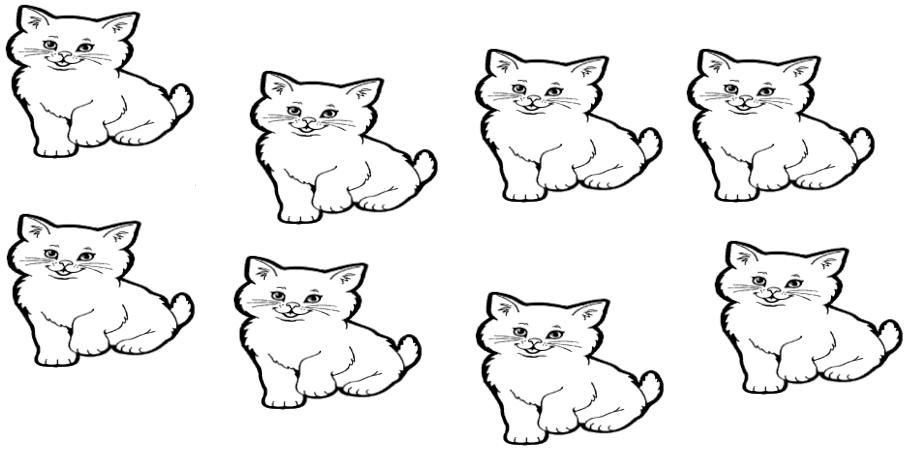

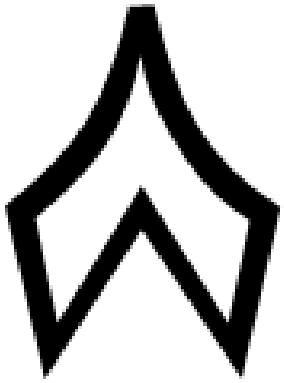

تعرف على العدد ثم لون :-

هيا يابطل اكتب العدد:-

٨	٨	٨
٨	٨	٨

هيا ابحث عن الرقم ٨ :-

٦	٢	٨	٥	١
٨	٧	٤	٧	٨

الاسم : ..... التاريخ : .....

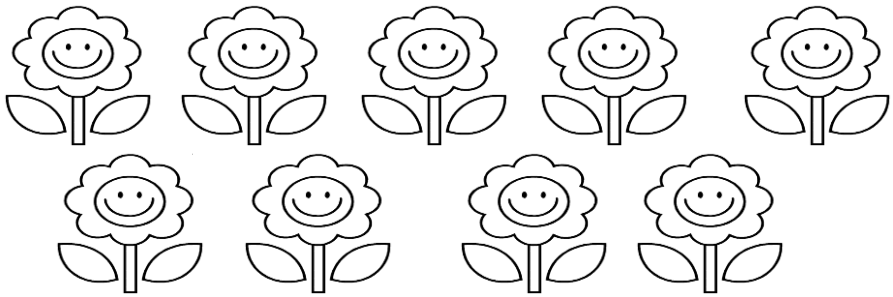

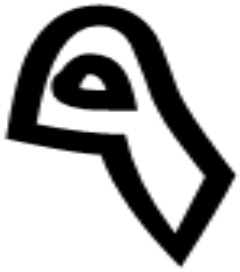

تعرف على العدد ثم لون :-

هيا يابطل اكتب العدد:-

٩	٩	٩
٩	٩	٩

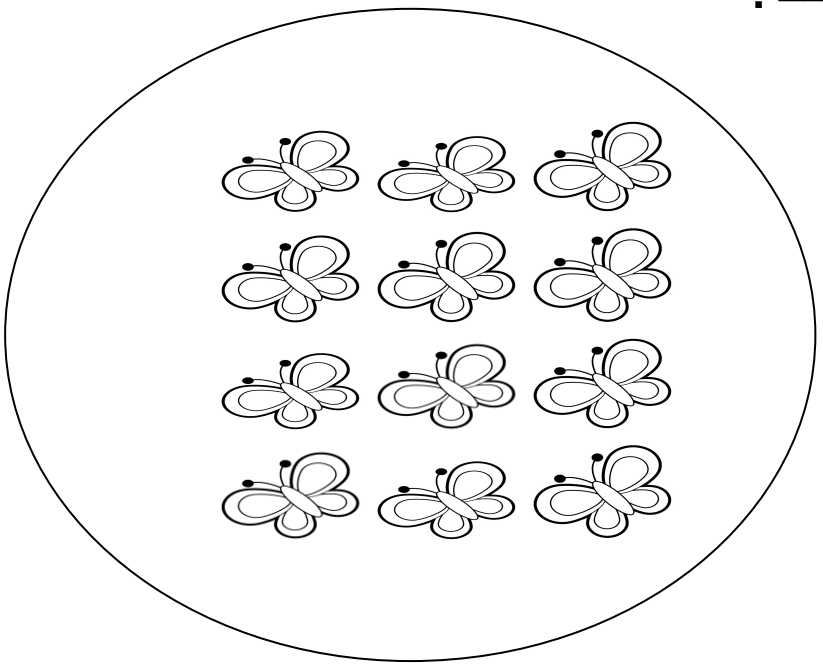

لون ٩ عناصر فقط :-

الاسم : ..... التاريخ : .....

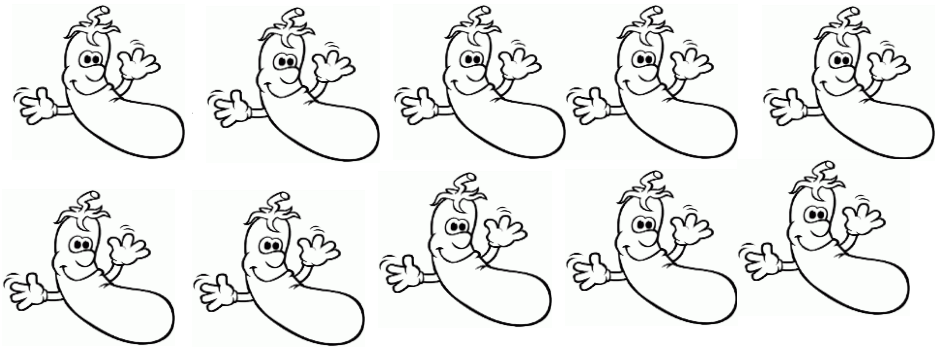

تعرف على العدد ثم لون :-

١٠

هيا يابطل اكتب العدد:-

١٠	١٠	١٠
١٠	١٠	١٠

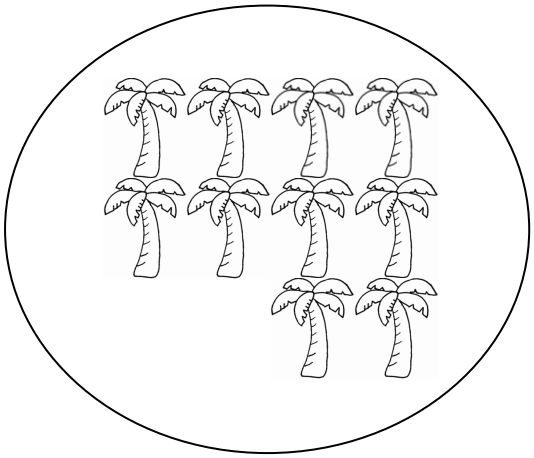

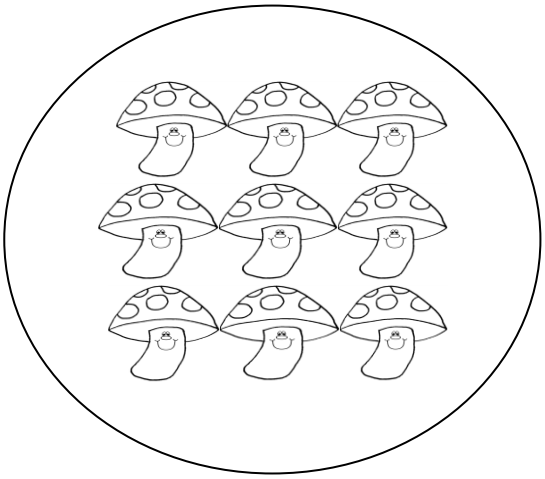

اكتب الاعداد الاتيه :-

الاسم : ..... التاريخ : .....

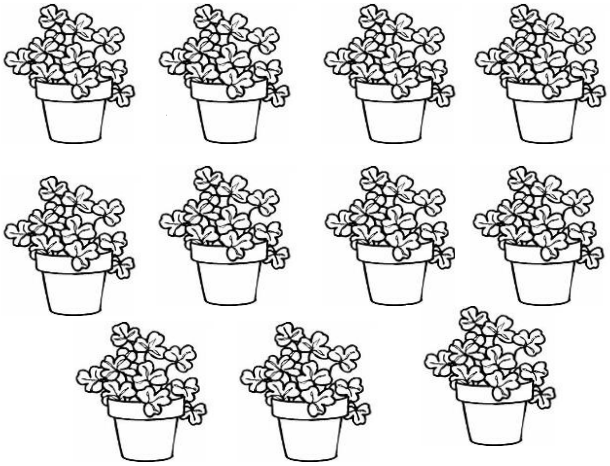

تعرف على العدد ثم لون :-

١١

هيا يابطل اكتب العدد:-

١١	١١	١١
١١	١١	١١

ضع دائره حول الرقم الصحيح :-

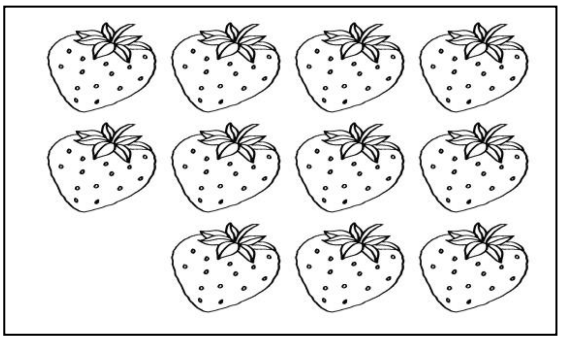

٩	١٠	١١

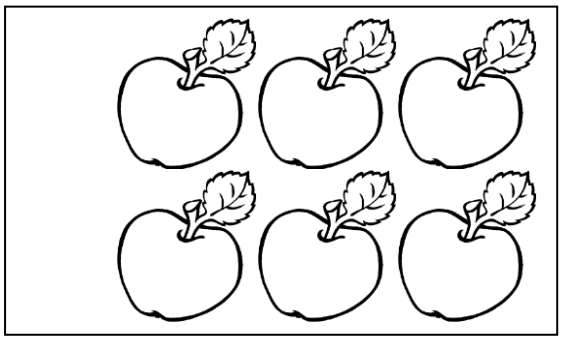

٥	٦	٧

الاسم : ..... التاريخ : .....

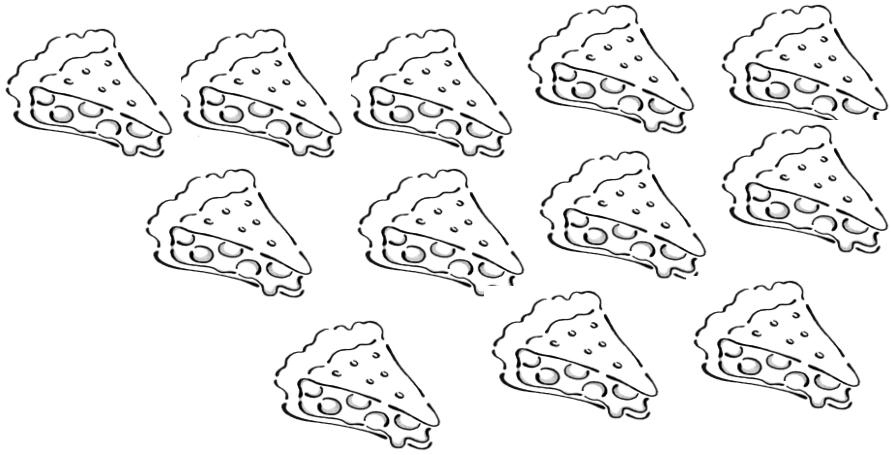

تعرف على العدد ثم لون :-

١٢

هيا يابطل اكتب العدد:-

١٢	١٢	١٢
١٢	١٢	١٢

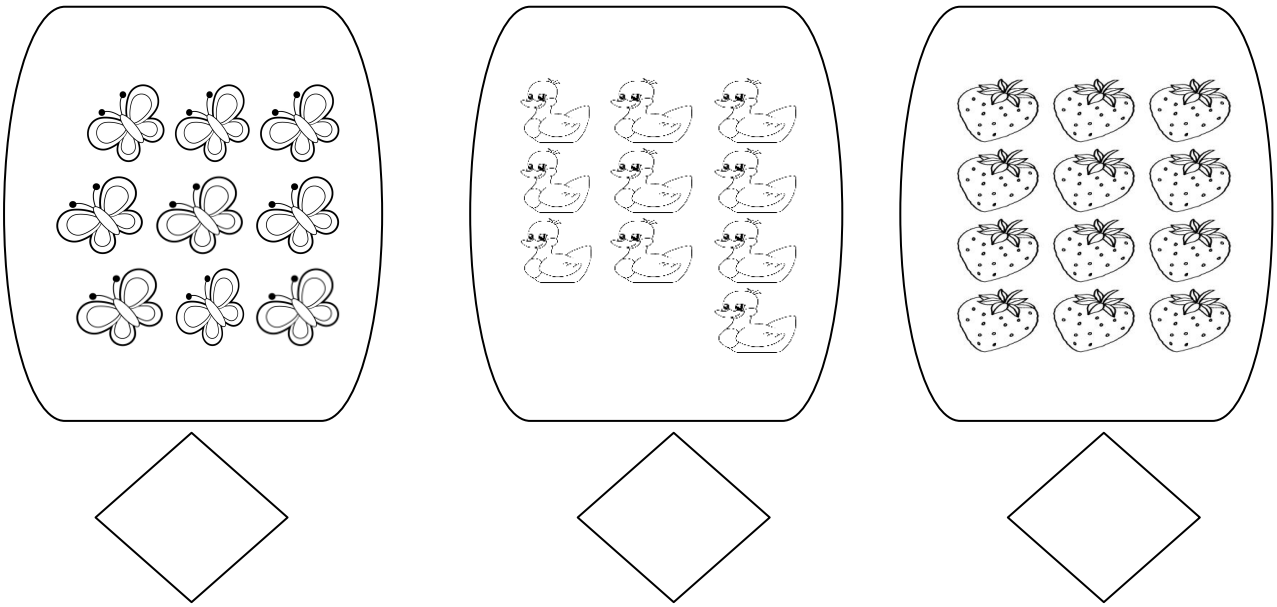

اكتب العدد المناسب لكل من المجموعه :-

الاسم : ..... التاريخ : .....

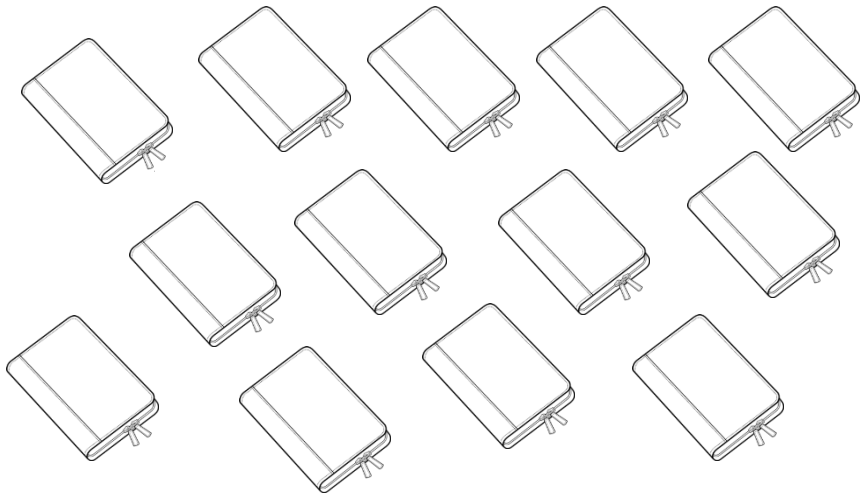

تعرف على العدد ثم لون :-

١٣

هيا يابطل اكتب العدد:-

١٣	١٣	١٣
١٣	١٣	١٣

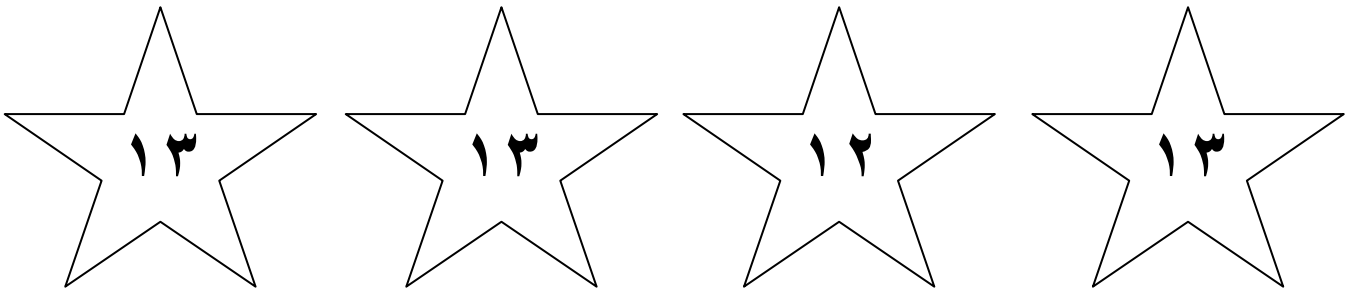

لون العدد ١٣

الاسم : ..... التاريخ : .....

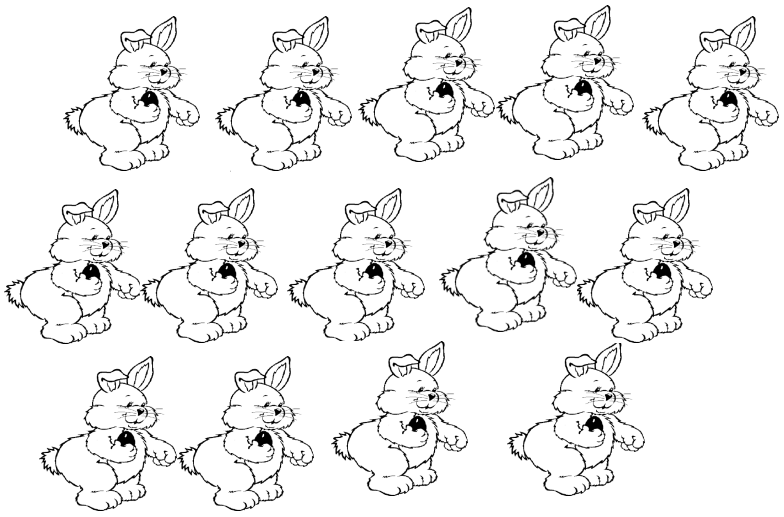

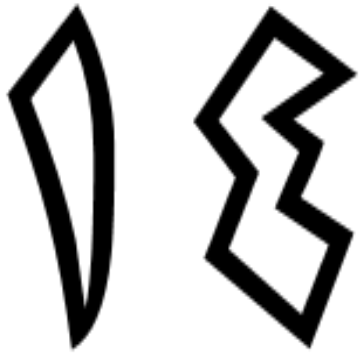

تعرف على العدد ثم لون :-

هيا يابطل اكتب العدد:-

١٤	١٤	١٤
١٤	١٤	١٤

لون حسب العدد المطلوب :-

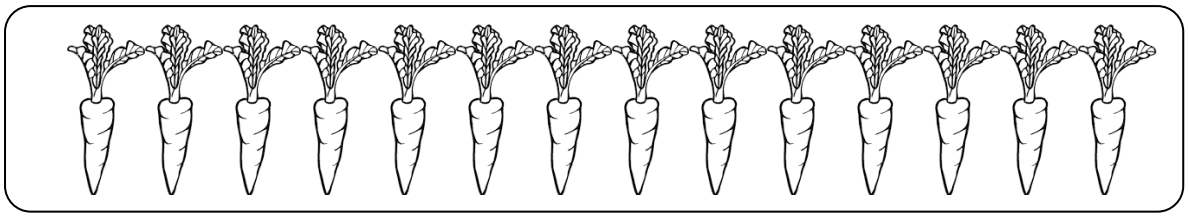

١٢

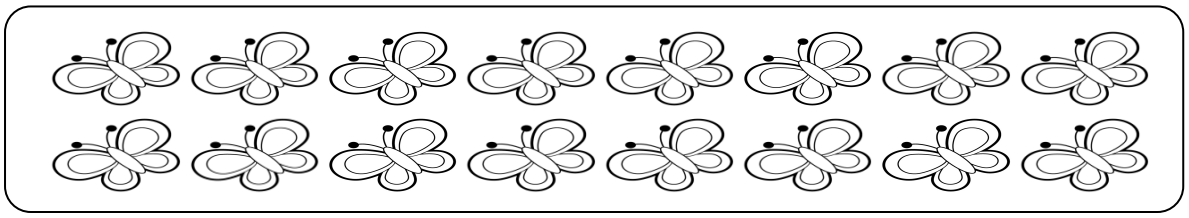

١٤

الاسم : ..... التاريخ : .....

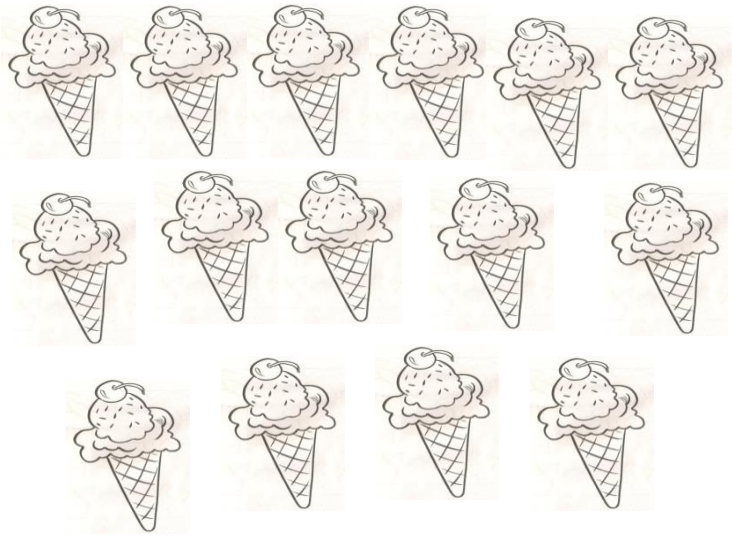

تعرف على العدد ثم لون :-

١٥

هيا يابطل اكتب العدد:-

١٥	١٥	١٥
١٥	١٥	١٥

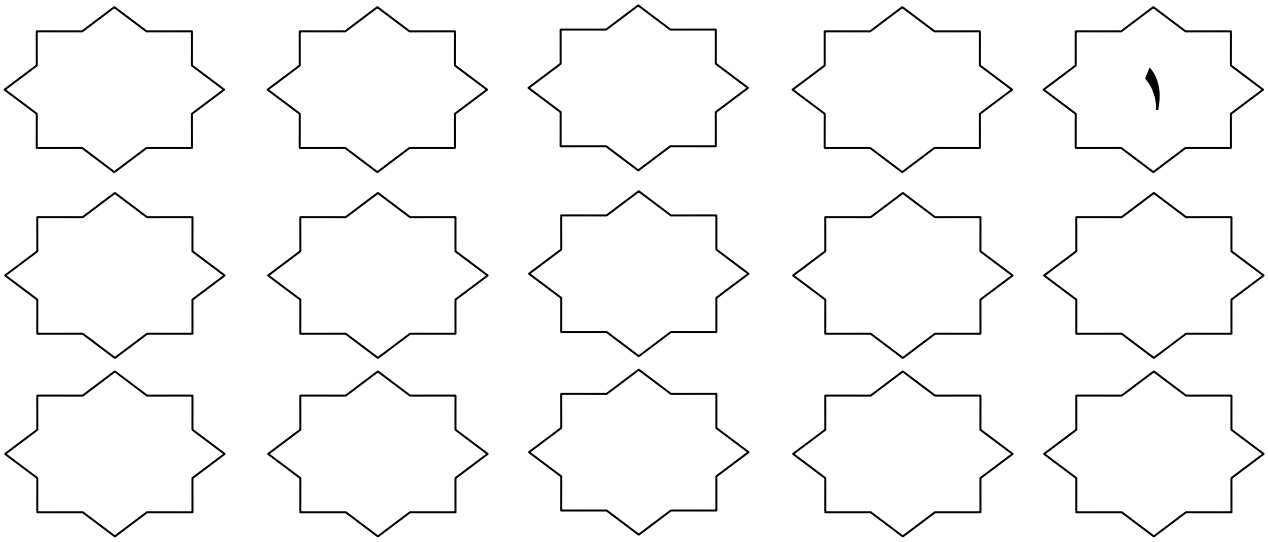

اكمل تسلسل الاعداد التاليه :-

الاسم : ..... التاريخ : .....

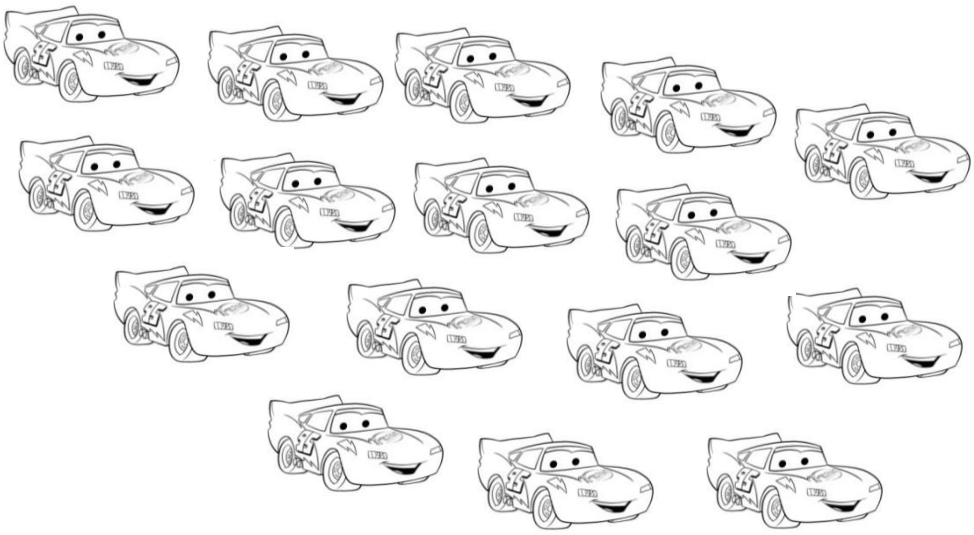

تعرف على العدد ثم لون :-

١٦

هيا يابطل اكتب العدد:-

١٦	١٦	١٦
١٦	١٦	١٦

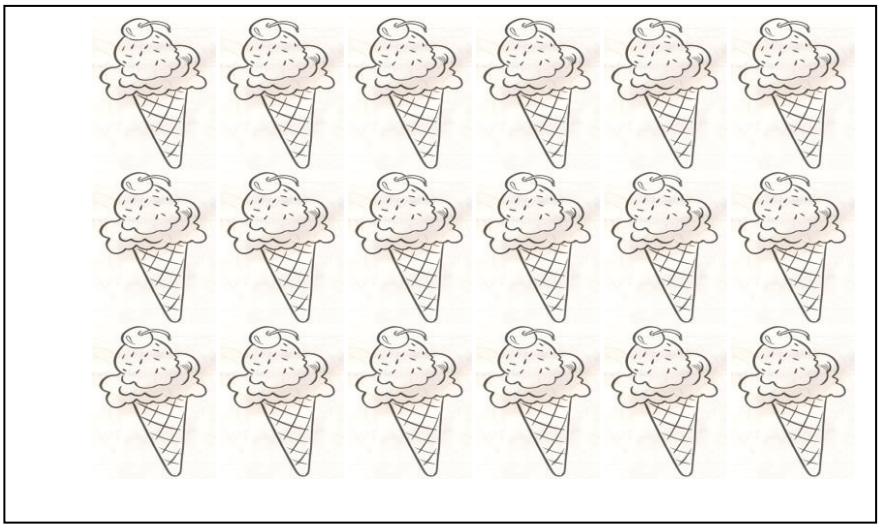

لون ١٦ عناصر في المجموعه:-

الاسم : ..... التاريخ : .....

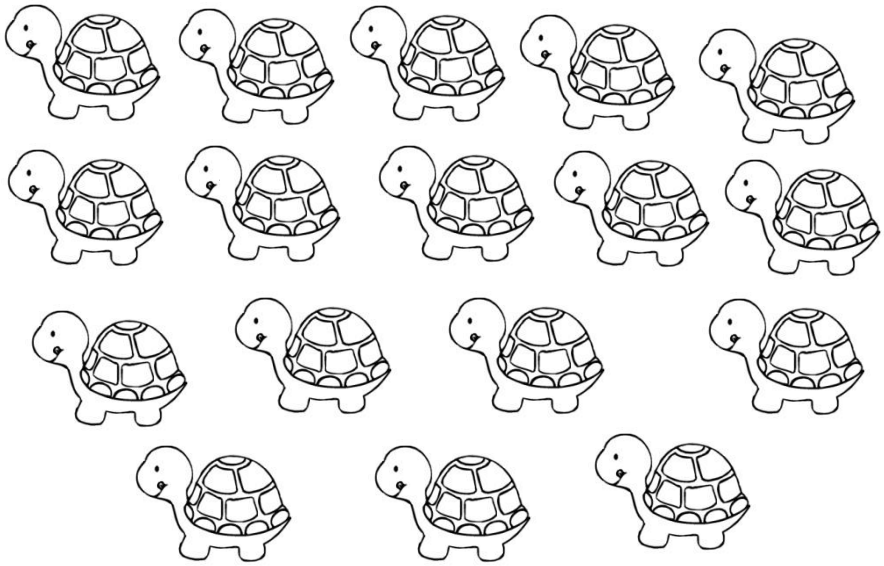

تعرف على العدد ثم لون :-

١٧

هيا يابطل اكتب العدد:-

١٧	١٧	١٧
١٧	١٧	١٧

استكمل رسم العناصر في المجموعات :-

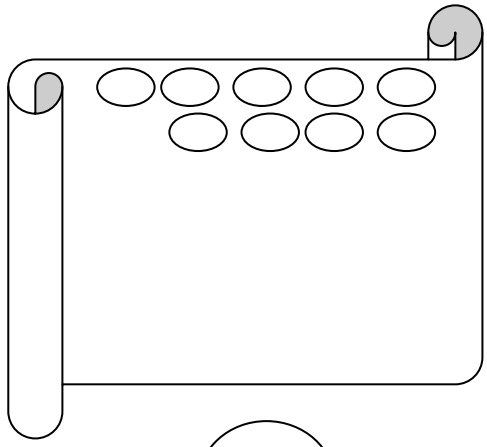

١٣

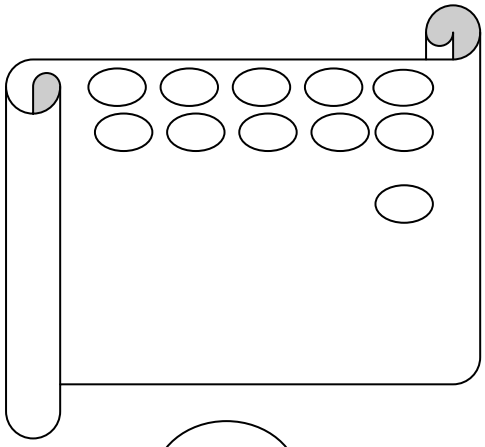

١٧

الاسم : ..... التاريخ : .....

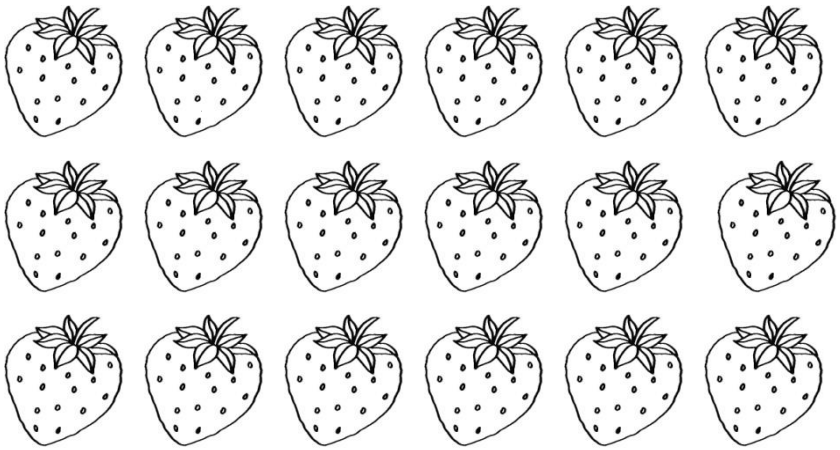

تعرف على العدد ثم لون :-

١٨

هيا يابطل اكتب العدد:-

١٨	١٨	١٨
١٨	١٨	١٨

لون العناصر حسب العدد المطلوب :-

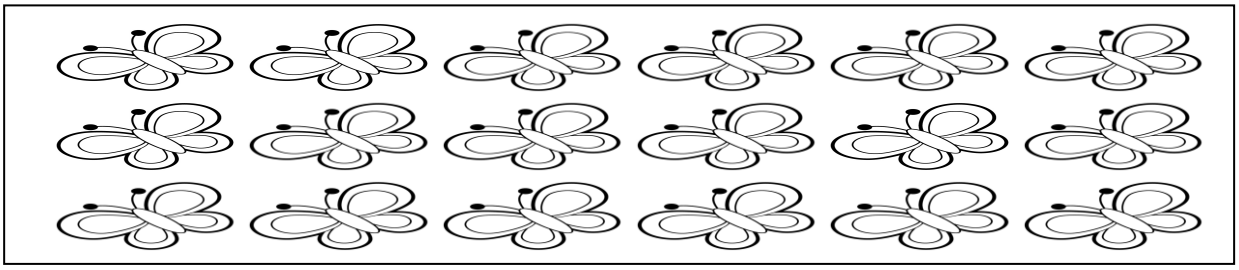

١٦

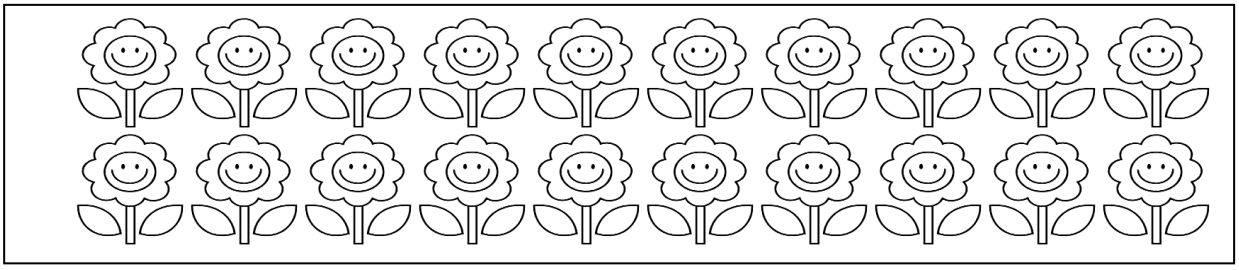

١٨

الاسم : ..... التاريخ : .....

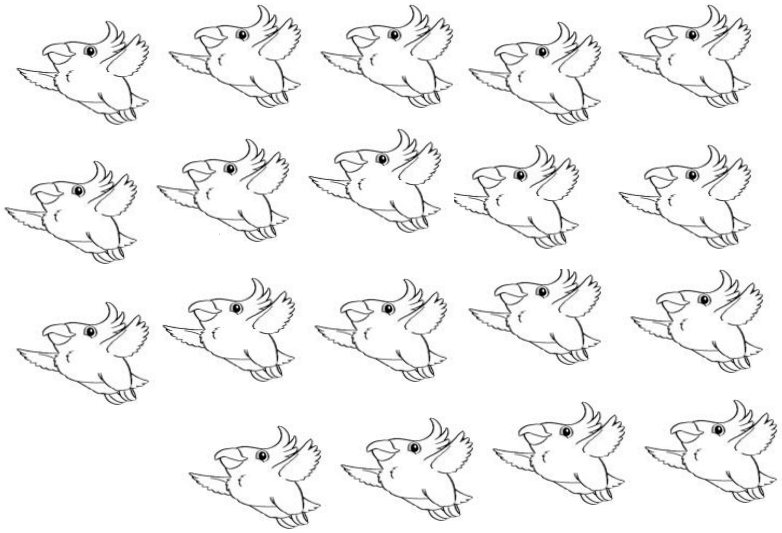

تعرف على العدد ثم لون :-

١٩

هيا يابطل اكتب العدد:-

١٩	١٩	١٩
١٩	١٩	١٩

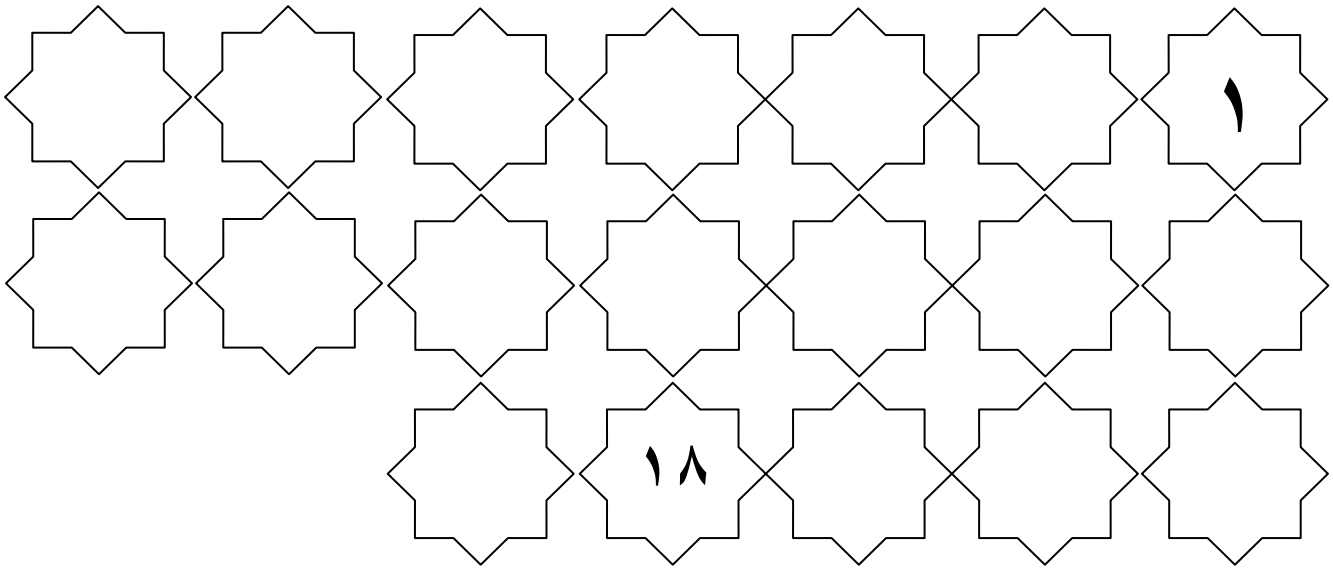

اكمل السلسله العدديه:-

الاسم : ..... التاريخ : .....

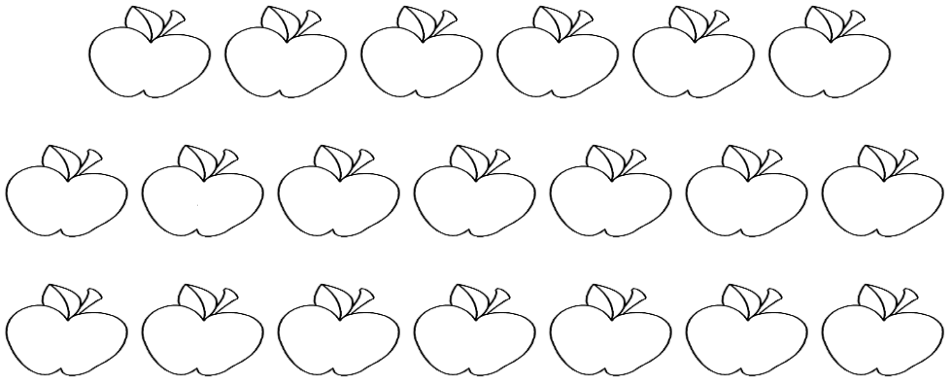

تعرف على العدد ثم لون :-

٢٠

هيا يابطل اكتب العدد:-

٢٠	٢٠	٢٠
٢٠	٢٠	٢٠

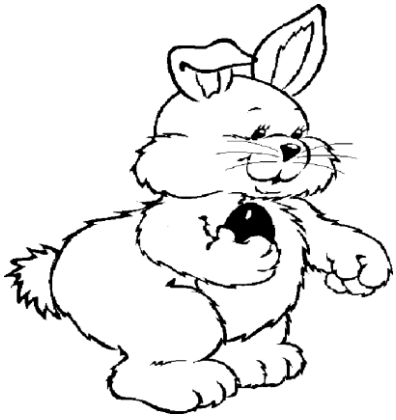

هيا ياصغيري ضع دائرة حول العدد ٢٠

١٥	٢٠	٦	٤	٢٠
٨	١٢	٢٠	١٠	١
٢٠	١٧	١٦	٥	١٢

الاسم : ..... التاريخ : .....

مـراجـعــه

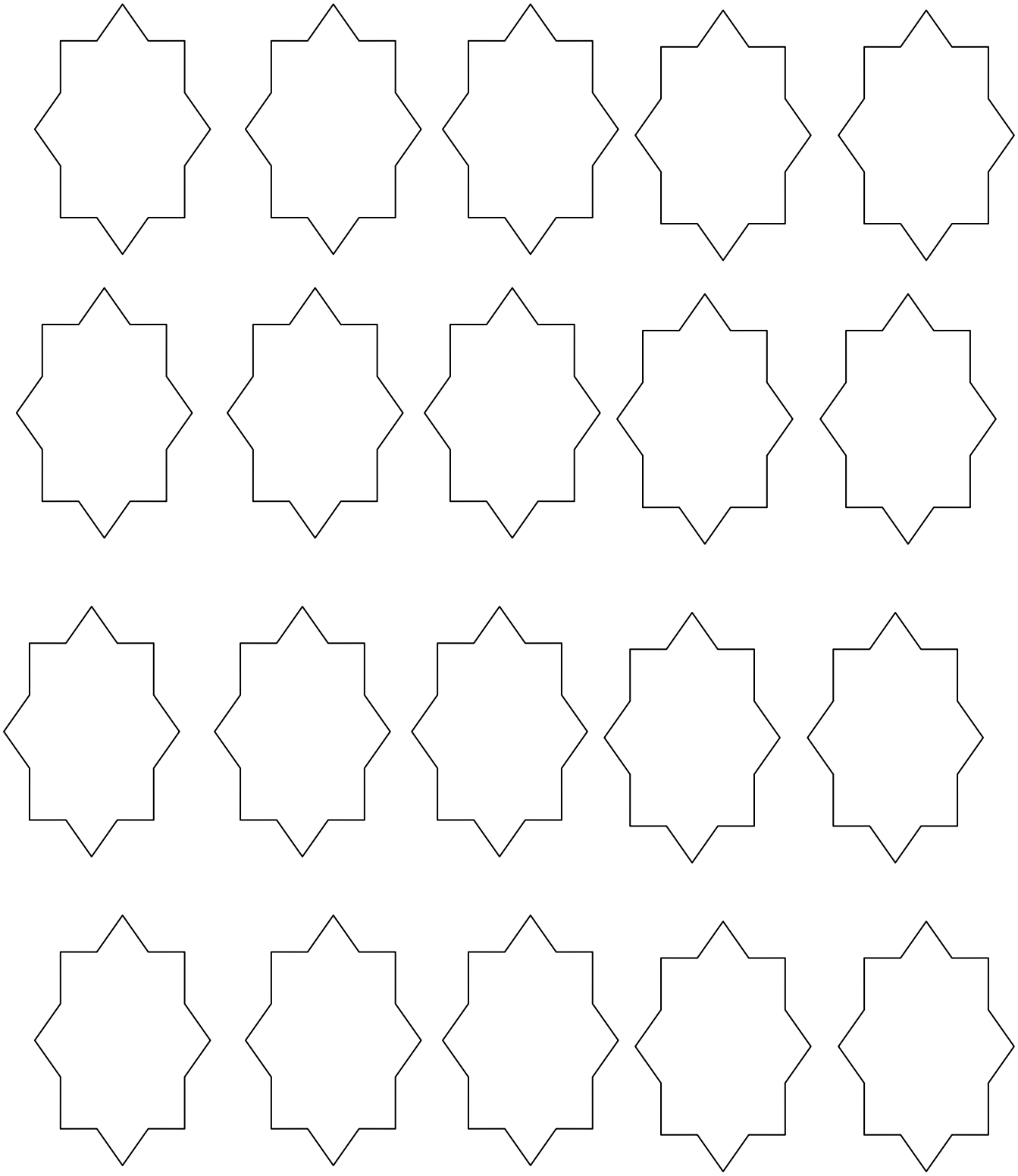

أكمل السلسله العدديه من١-٢٠:-

الاسم : ..... التاريخ : .....

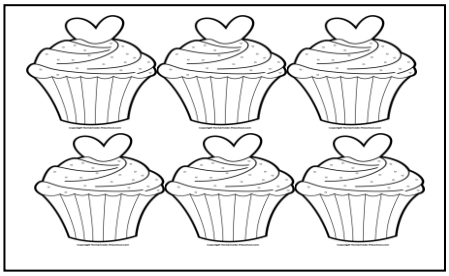

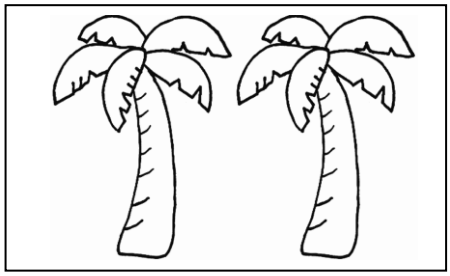

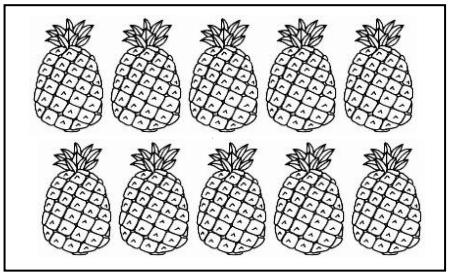

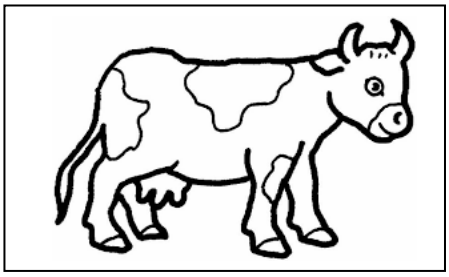

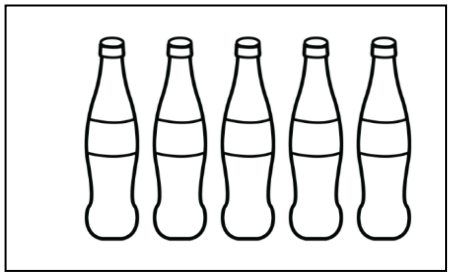

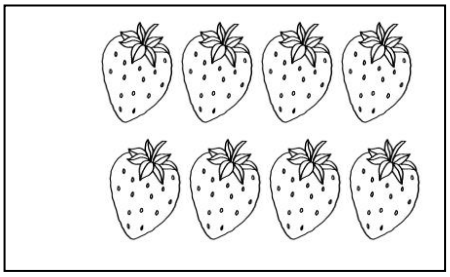

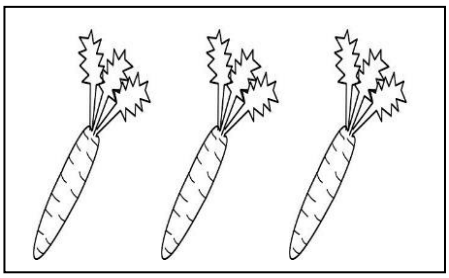

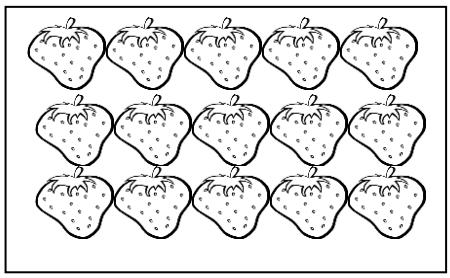

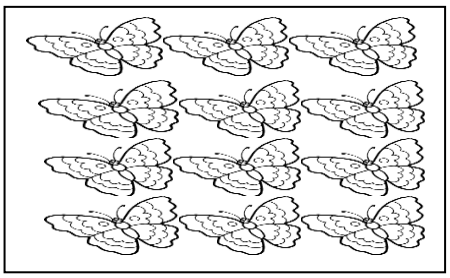

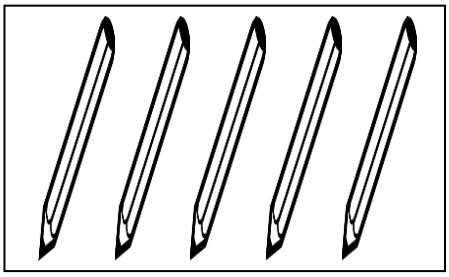

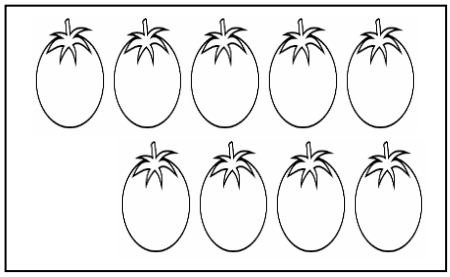

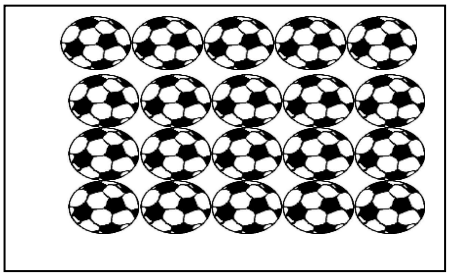

هيا يا صغيري عد الاشياء ثم اكتبها مجموعها :-