مراجعة درس

الكسور الاعتيادية

اعداد : نايف اللقماني

https://t.me/naifmath

السؤال الأول:-

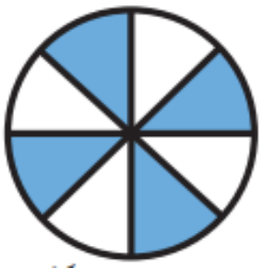

الكسر الذي يمثل الجزء المظلل؟

$\frac{١}{٦}$

$\frac{٤}{٤}$

$\frac{٨}{٤}$

$\frac{٤}{٨}$

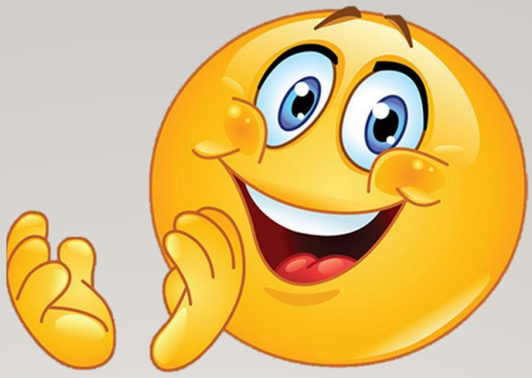

أحسنت

السؤال التالي

خروج

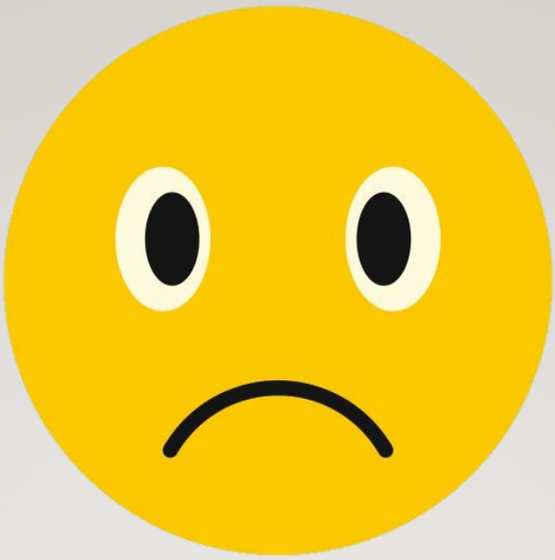

حاول مرة اخرى

العودة الى السؤال

خروج

السؤال الثاني:-

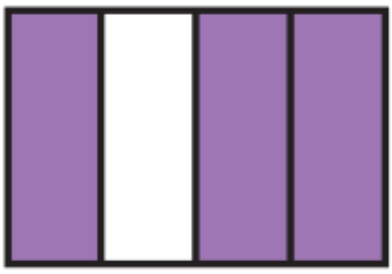

الكسر الذي يمثل الجزء المظلل؟

$\frac{١}{٤}$

$\frac{٣}{٤}$

$\frac{٤}{٣}$

$\frac{٤}{٨}$

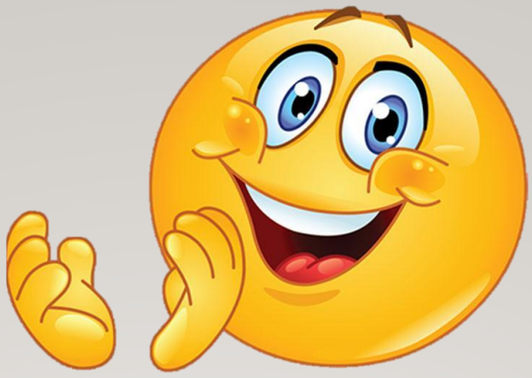

أحسنت

السؤال التالي

خروج

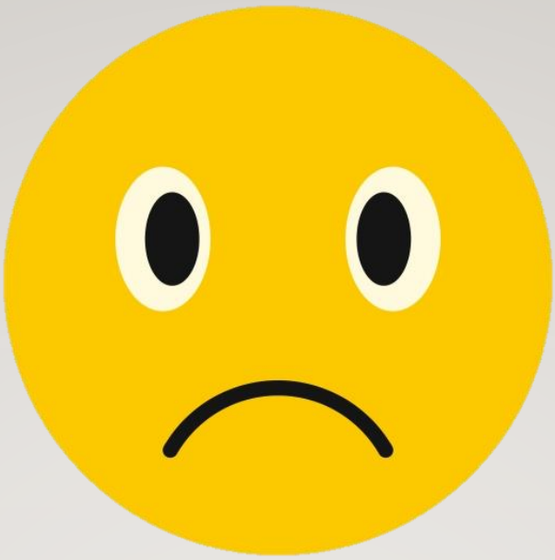

حاول مرة اخرى

العودة الى السؤال

خروج

السؤال الثالث:-

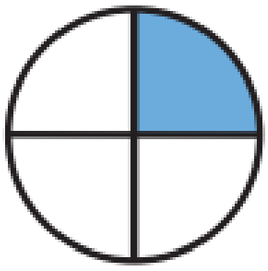

الكسر الذي يمثل الجزء الغير المظلل؟

$\frac{١}{٤}$

$\frac{٣}{٤}$

$\frac{٤}{٣}$

$\frac{٤}{٨}$

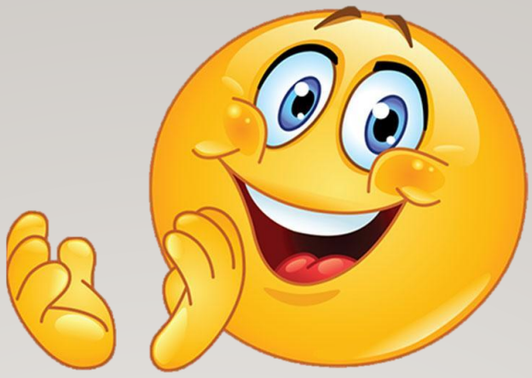

أحسنت

السؤال التالي

خروج

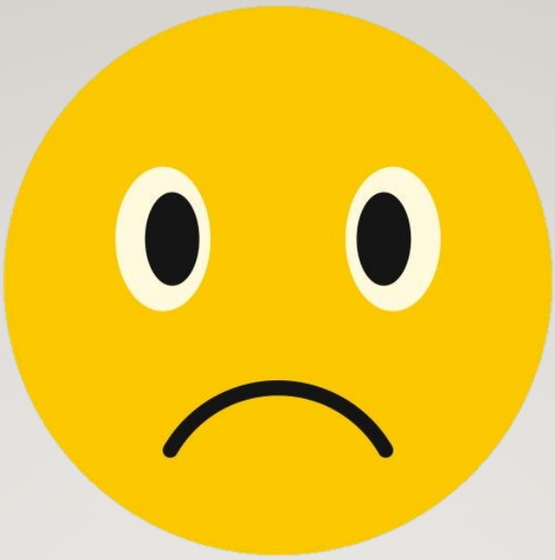

حاول مرة اخرى

العودة الى السؤال

خروج

السؤال الرابع:-

الجزء المظلل الذي يمثل الكسر $\frac{١}{٣}$ ؟

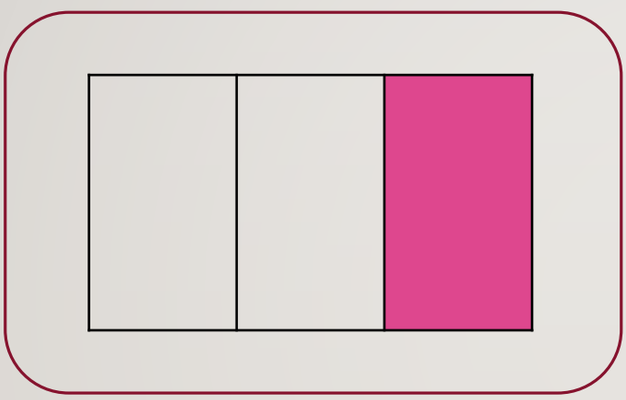

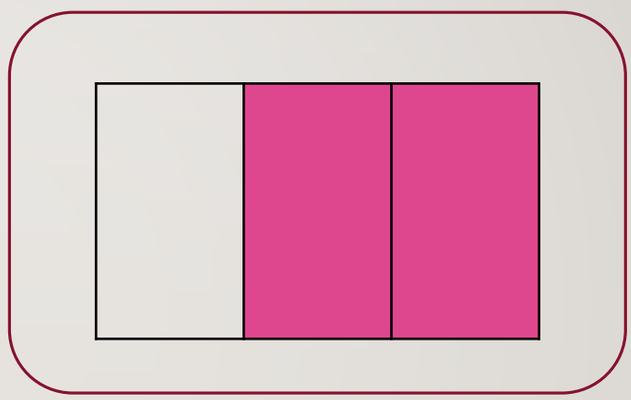

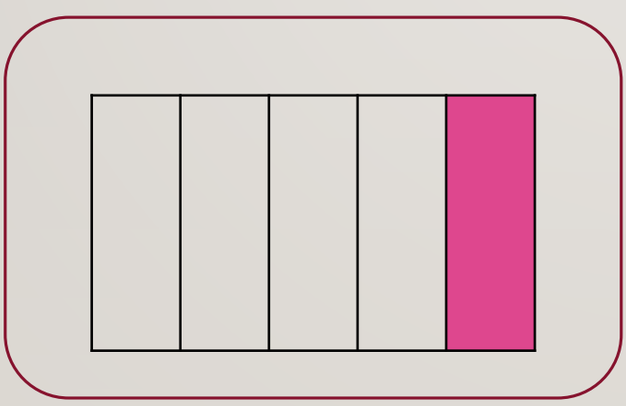

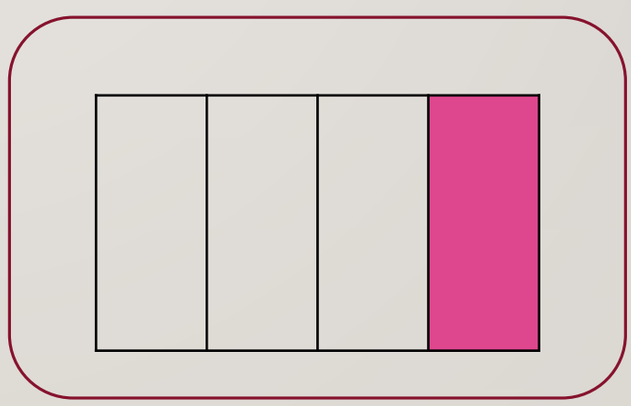

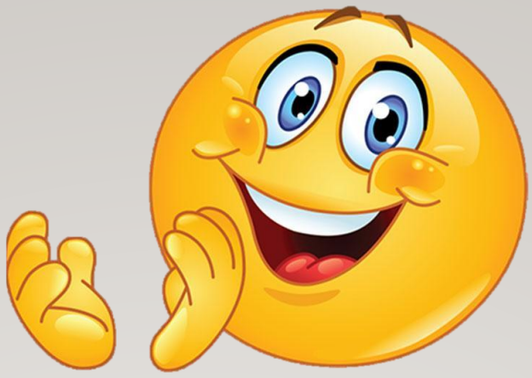

أحسنت

السؤال التالي

خروج

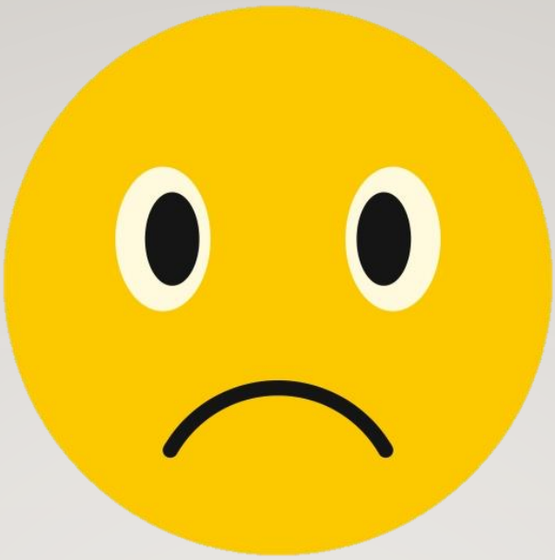

حاول مرة اخرى

العودة الى السؤال

خروج

السؤال الخامس:-

الجزء المظلل الذي يمثل الكسر $\frac{٥}{٧}$ ؟

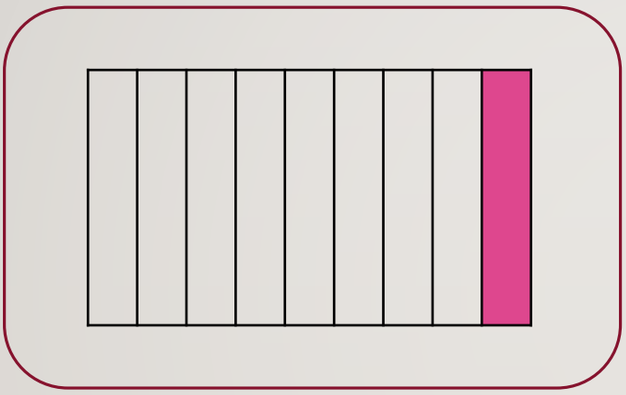

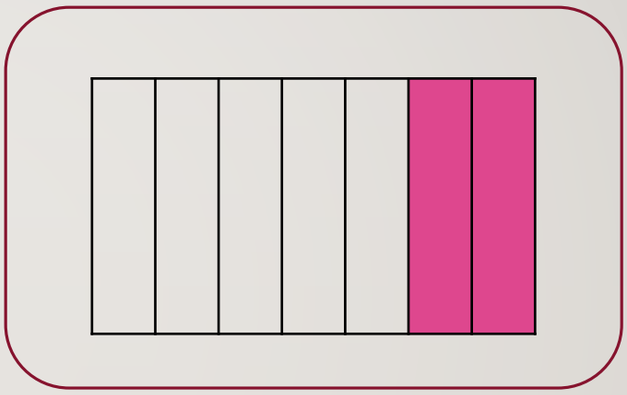

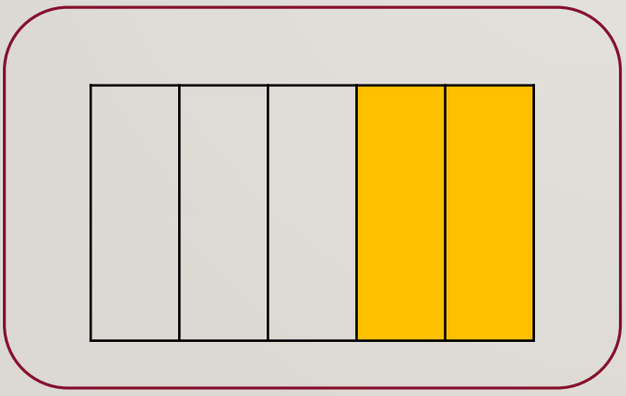

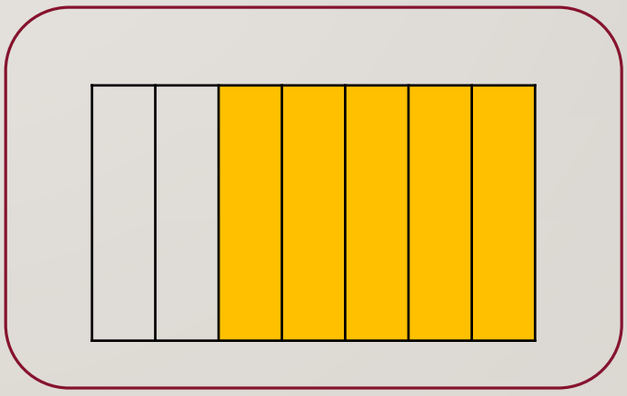

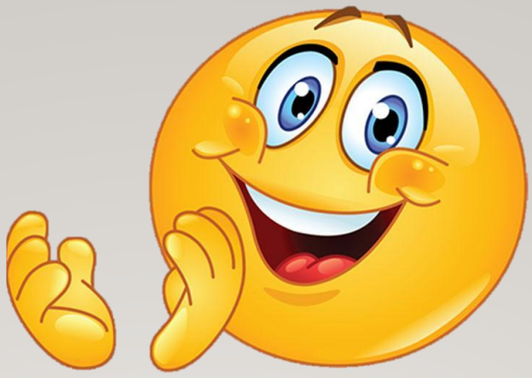

أحسنت

السؤال التالي

خروج

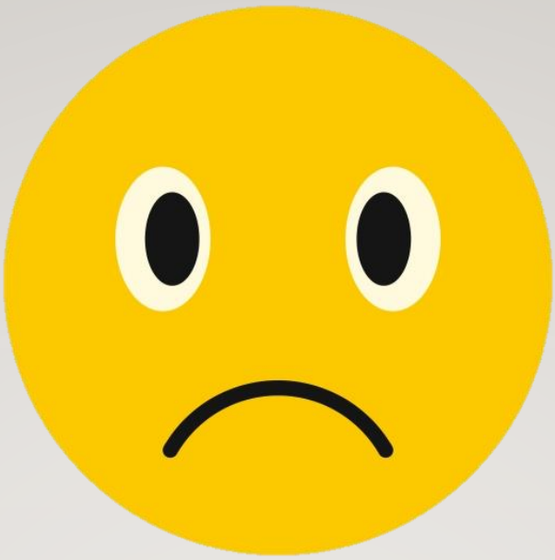

حاول مرة اخرى

العودة الى السؤال

خروج

السؤال السادس:-

الجزء المظلل الذي يمثل الكسر $\frac{٤}{٦}$ ؟

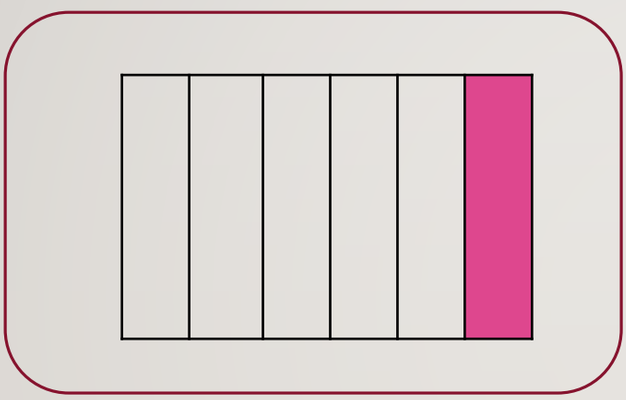

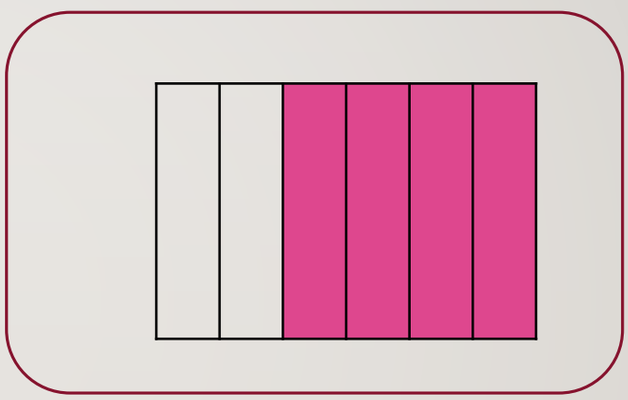

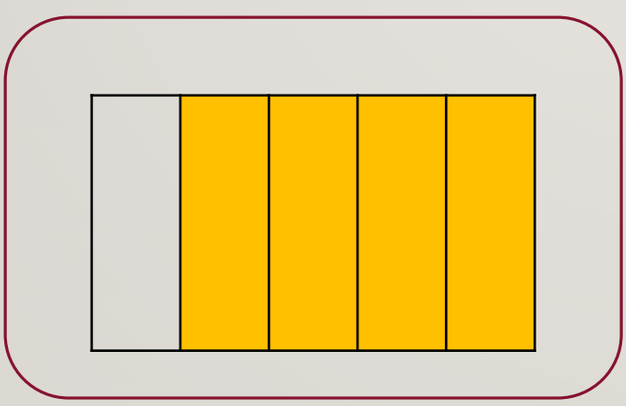

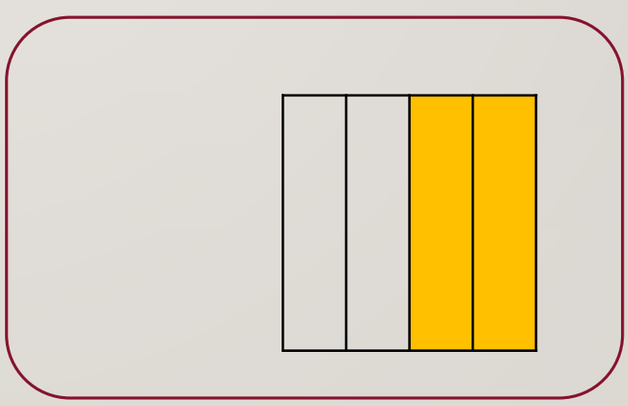

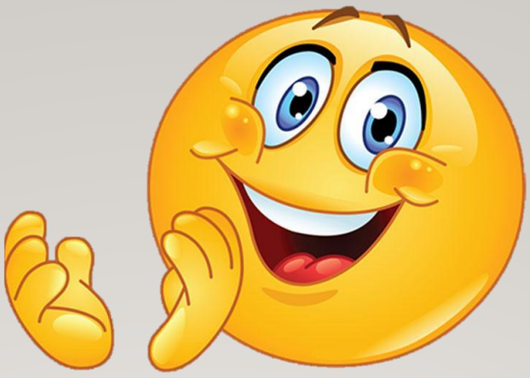

أحسنت

خروج

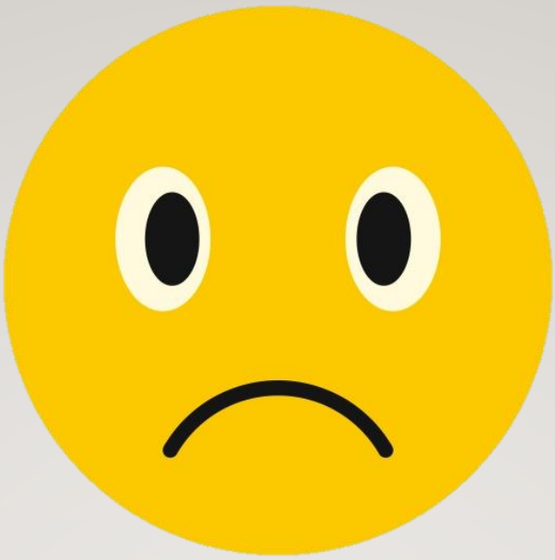

حاول مرة اخرى

العودة الى السؤال

خروج