دفتر تلوين

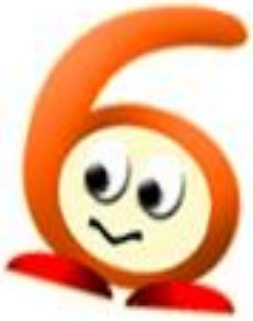

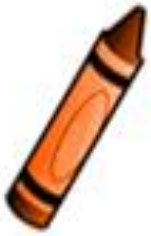

جدول الضرب للأطفال

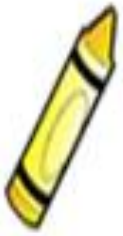

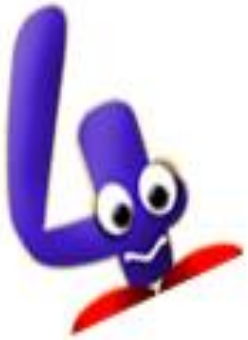

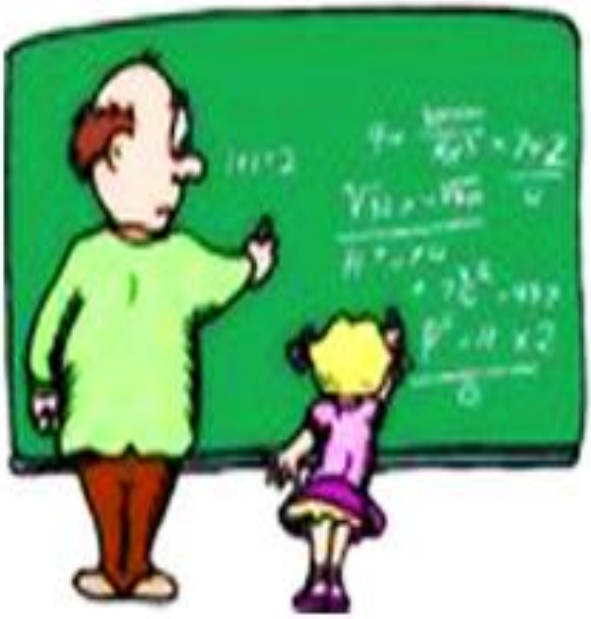

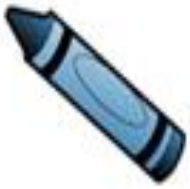

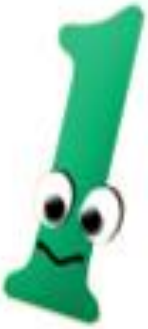

جدول ضرب العدد

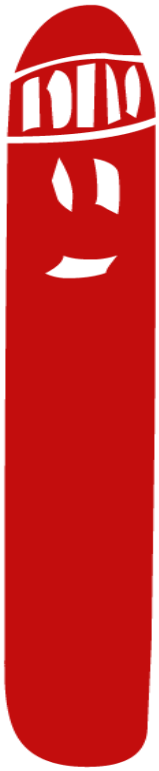

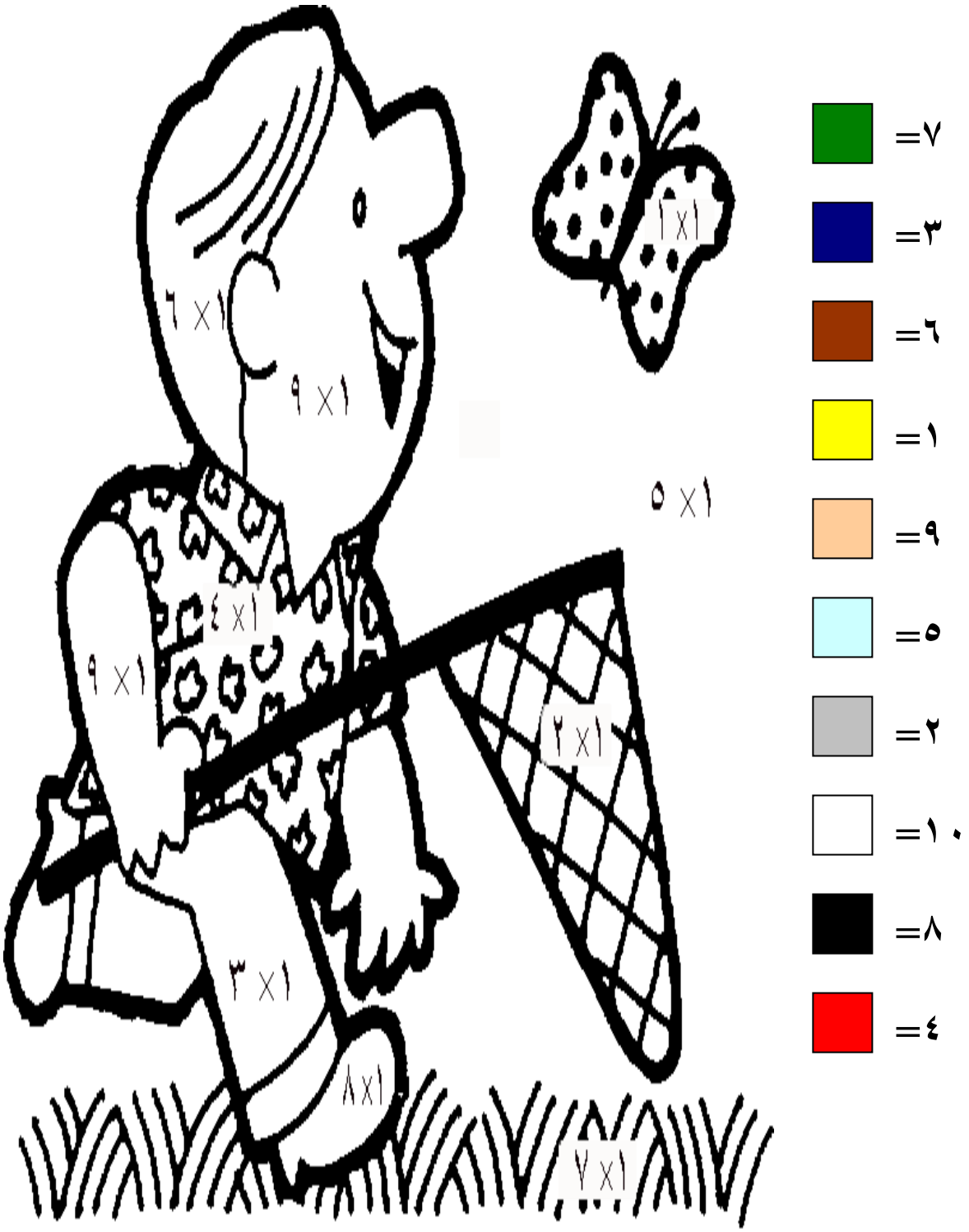
١ X ٦
١ X ٩
١ X ٥
١ X ٤
١ X ٩
١ X ٢
١ X ٣
١ X ٨
١ X ٧
=٧
=٣
=٦
=١
=٩
=٥
=٢
=١٠
=٨
=٤

لون من الأشكال التالية ما يوافق نتائج عملية الضرب كما المثال الأول:

١

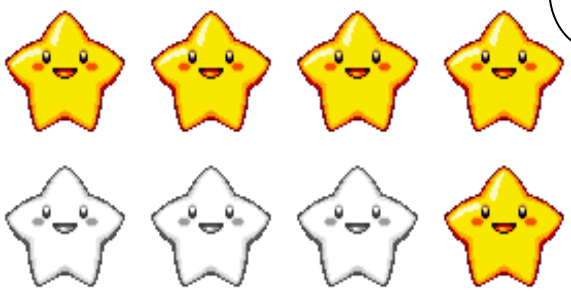

١ × ٦ = ٦

٢

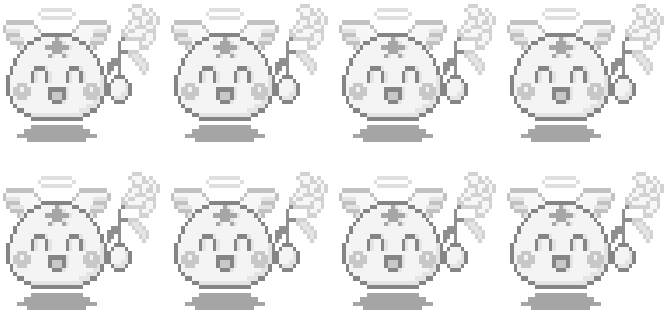

١ × ٤ =

٣

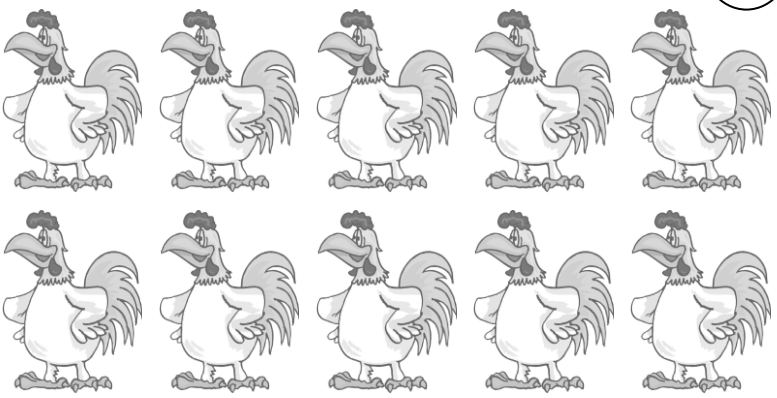

١ × ٨ =

جدول ضرب العدد

٢

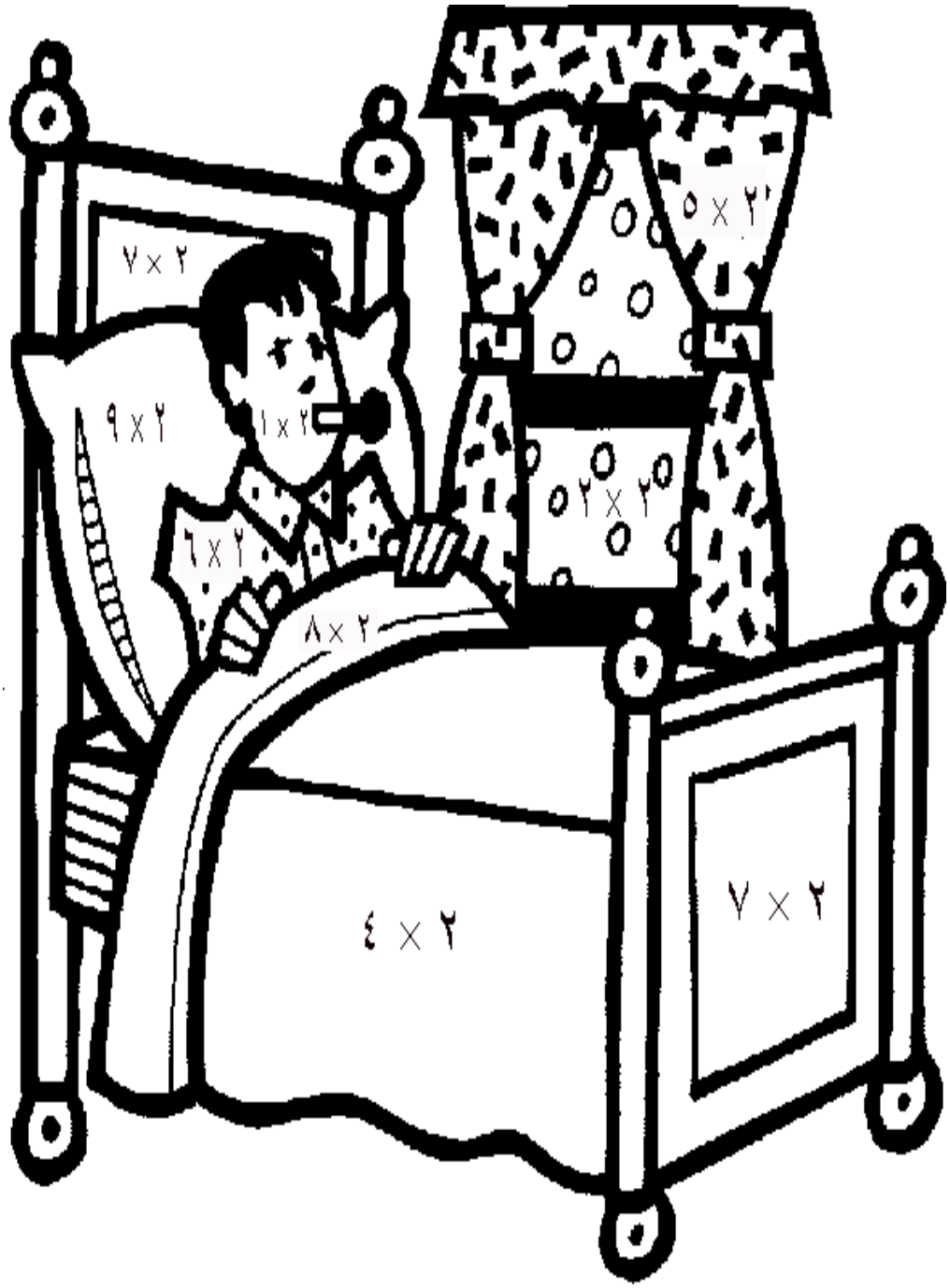

=٦

=٢

=٨

=١٦

=٤

=١٠

=١٨

=١٢

=٢٠

=١٤

لون الصورة التي تحمل الإجابة الصحيحة لحاصل الضرب تحتها:

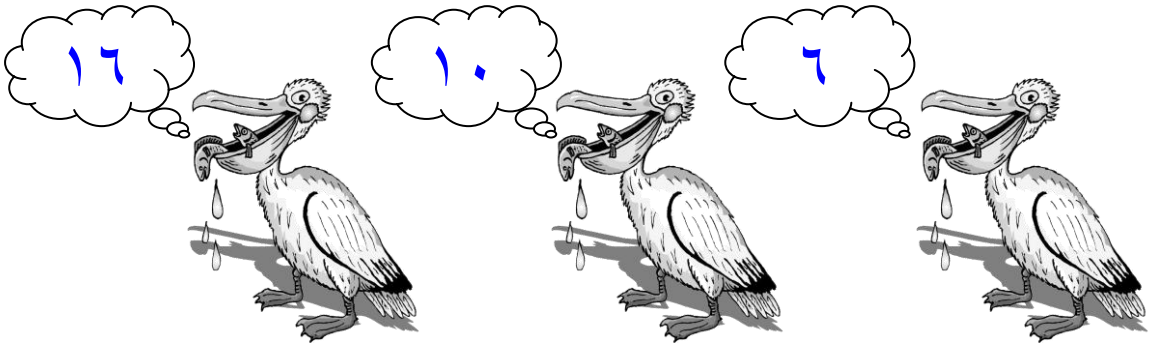

٢ × ٣ =

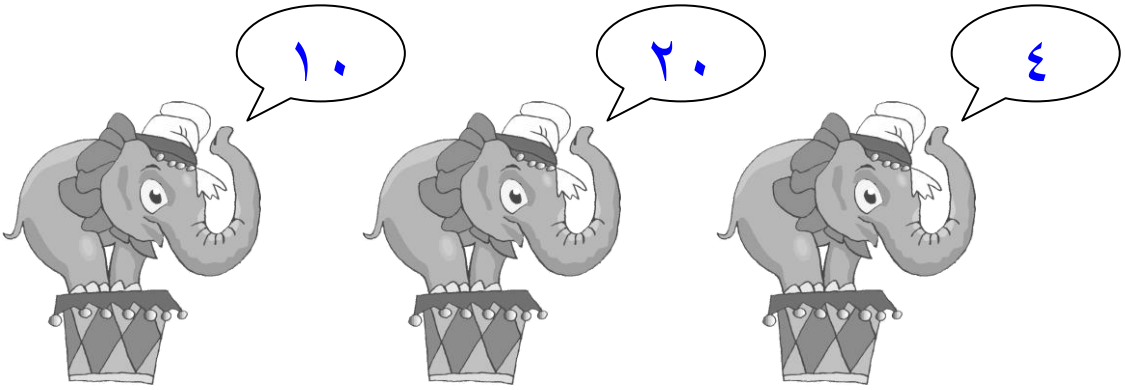

٢ × ٥ =

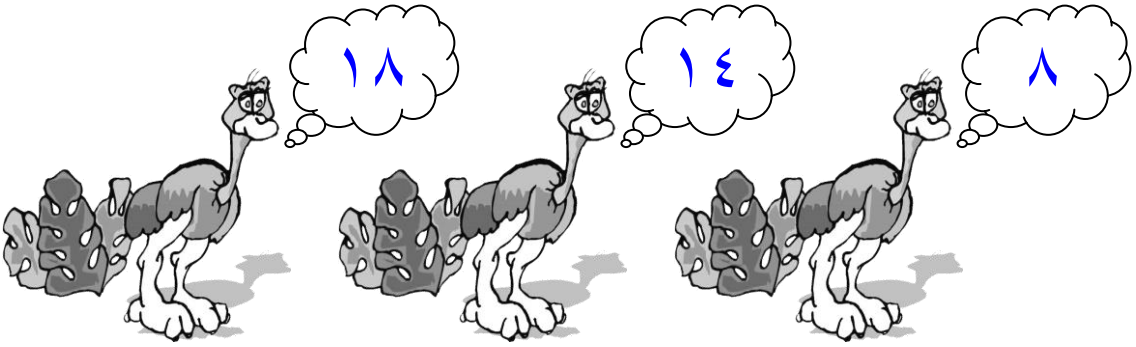

٢ × ٧ =

جدول ضرب العدد

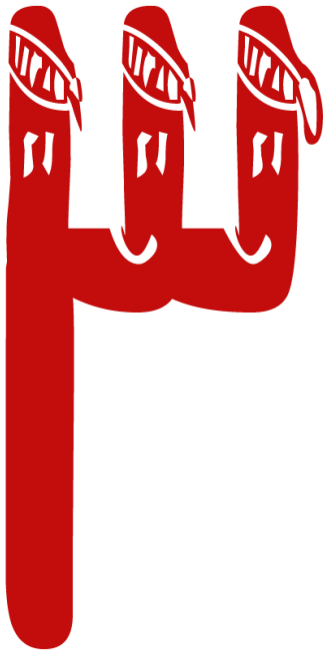

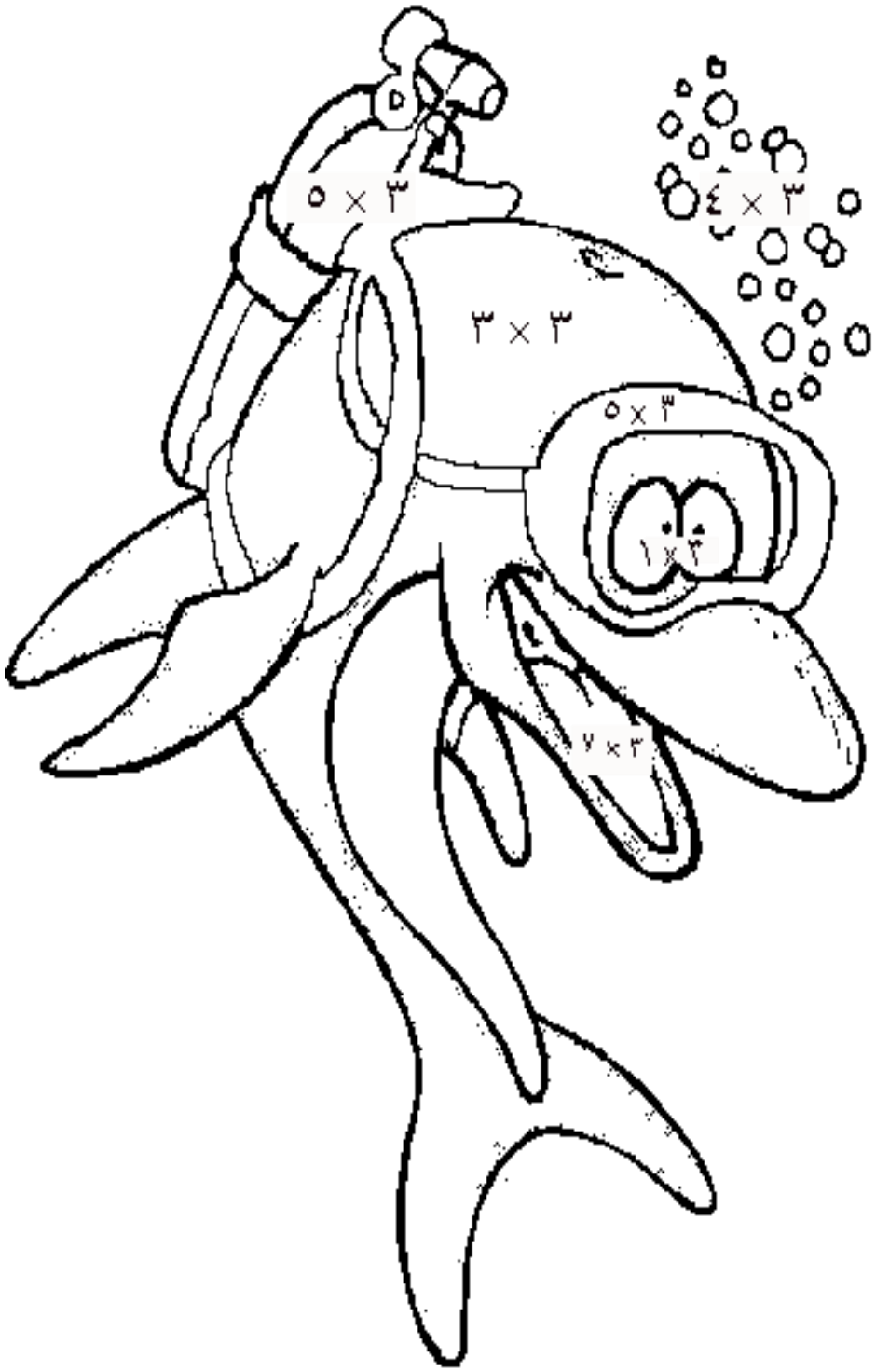

=٦

=٢١

=٣٠

=٣

=١٥

=٢٧

=١٨

=١٢

=٢٤

=٩

لون الصورة التي تحمل الإجابة الصحيحة لحاصل الضرب تحتها:

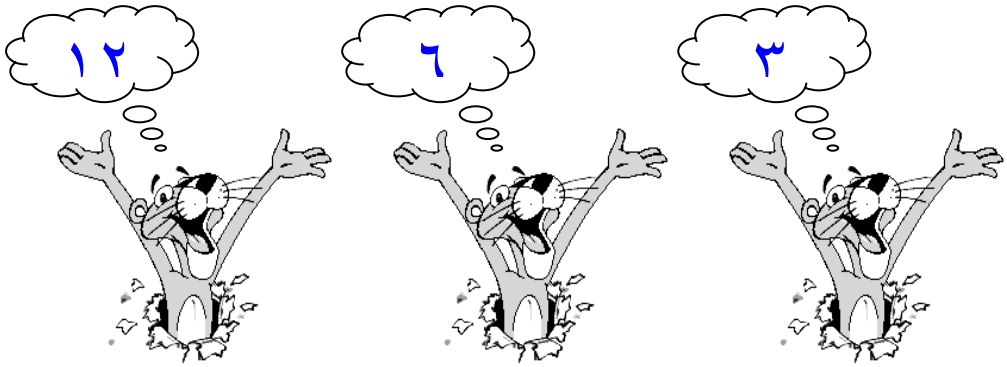

٣ × ٢ =

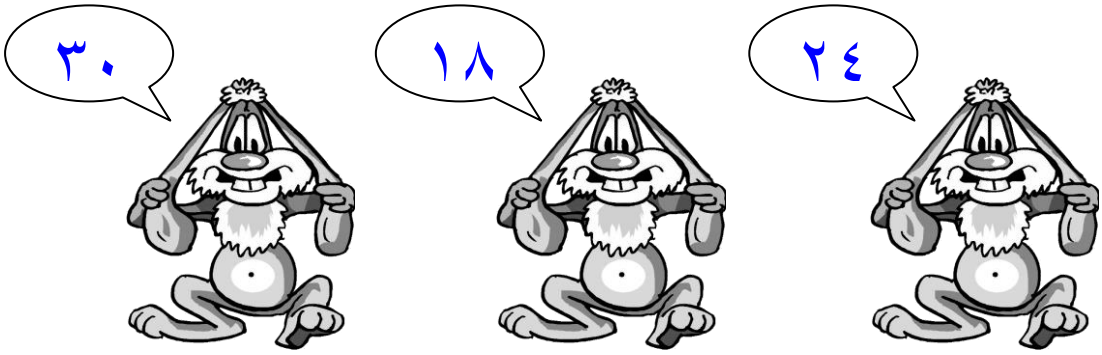

٣ × ٦ =

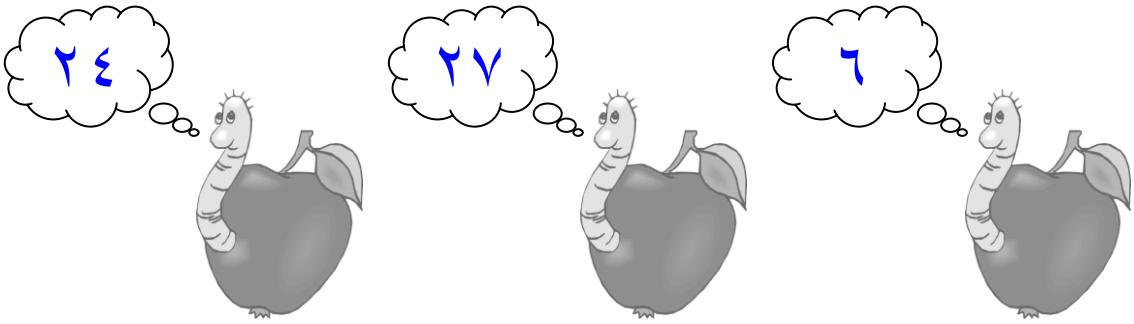

٣ × ٨ =

جدول ضرب العدد

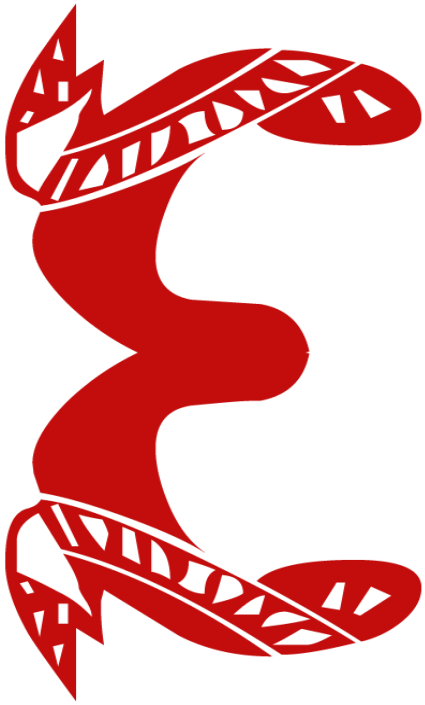

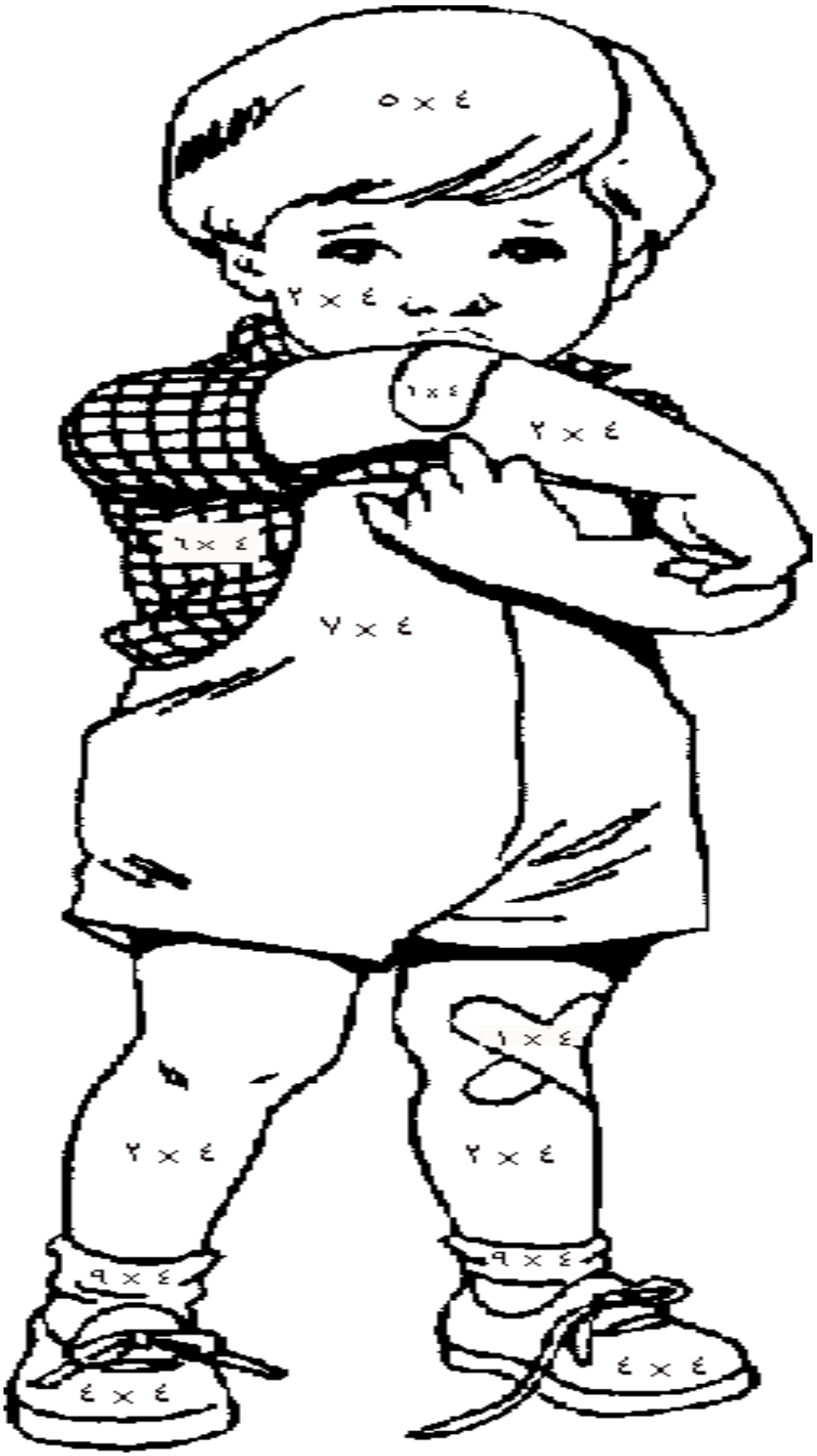

=٢٨

=٤٠

=٨

=١٦

=٤

=٣٢

=٢٤

=١٢

=٢٠

=٣٦

لون الصورة التي تحمل الإجابة الصحيحة لحاصل الضرب تحتها:

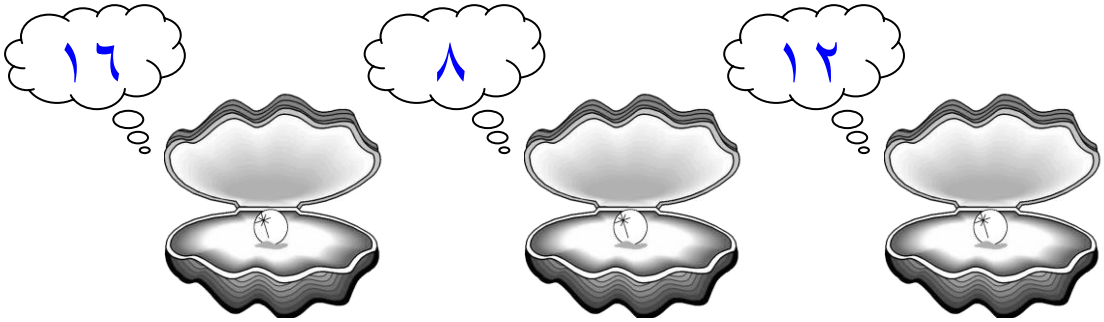

٤ × ٤ =

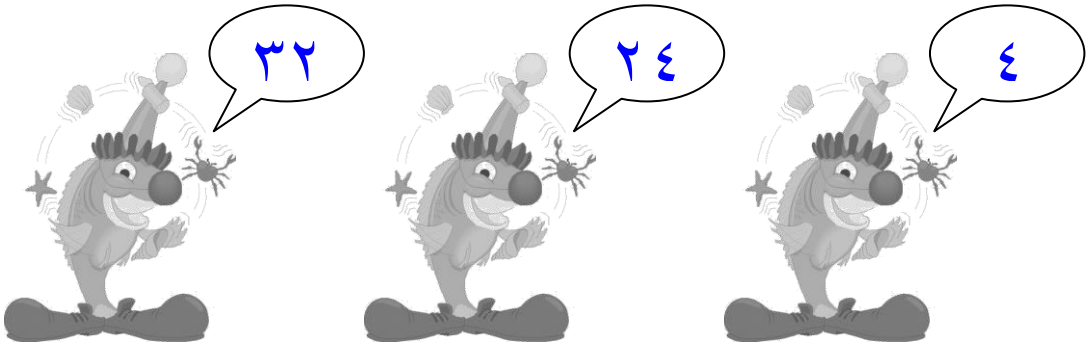

٤ × ٦ =

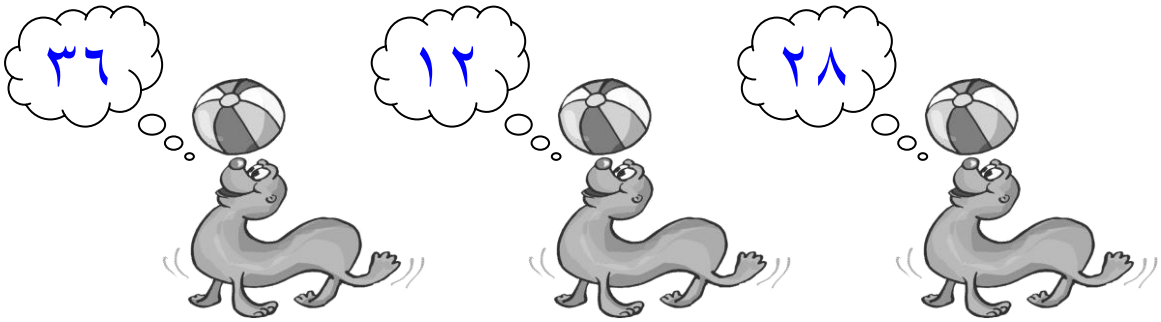

٤ × ٩ =

جدول ضرب العدد

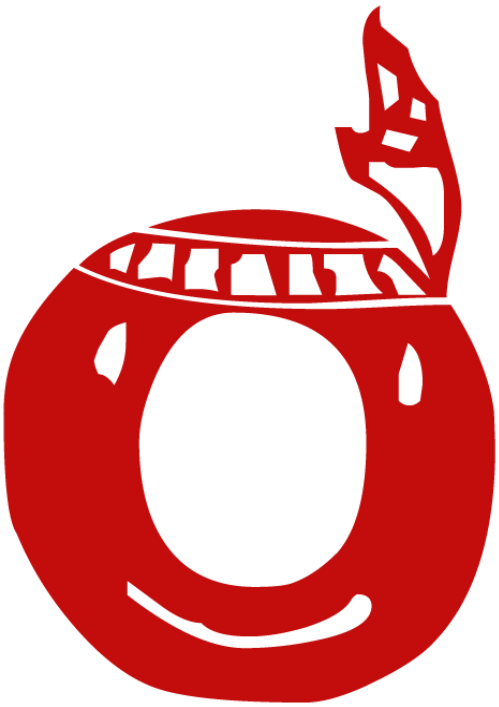

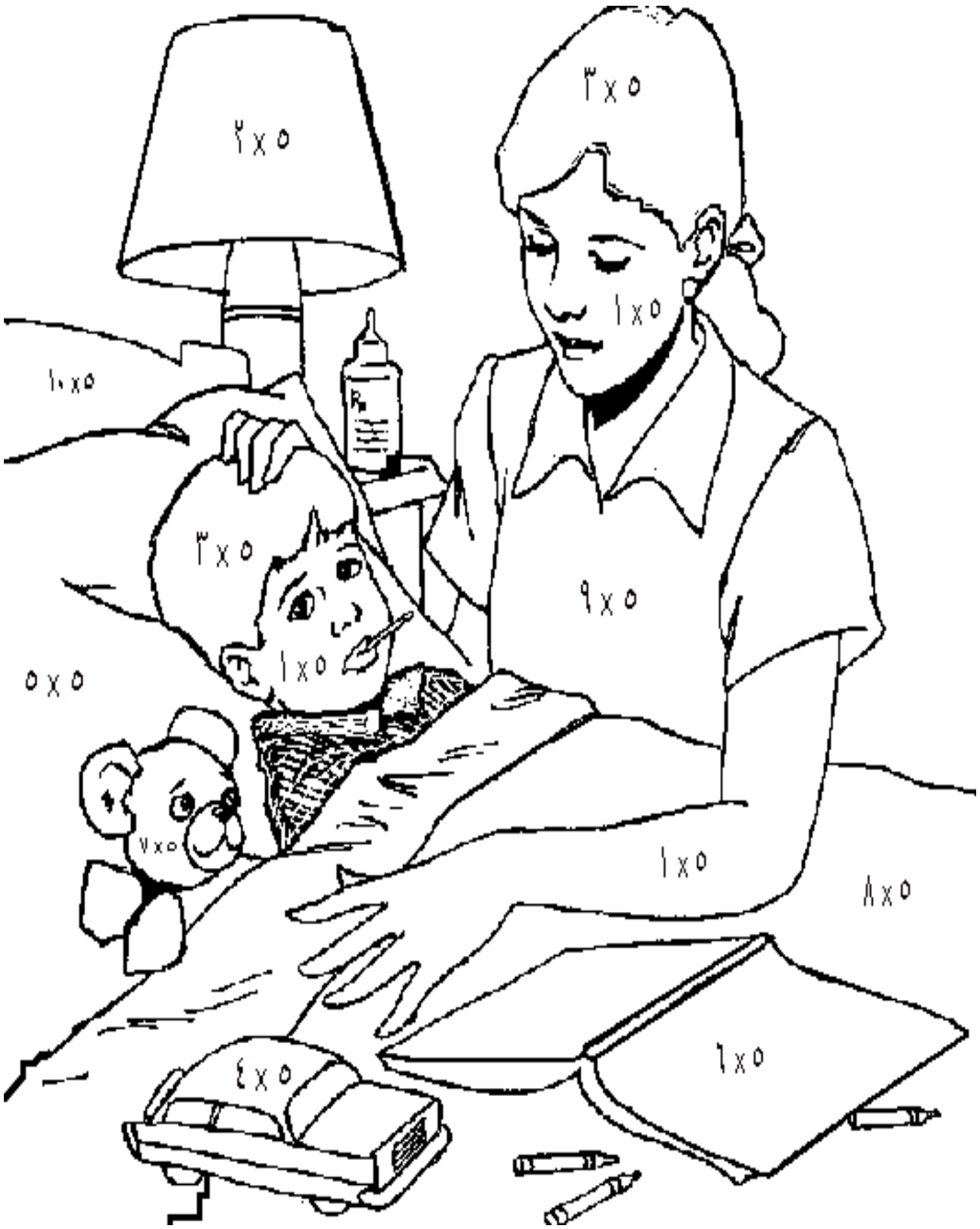

=٣٥

=١٠

=٤٠

=٥٠

=٥

=٣٠

=٢٠

=١٥

=٤٥

=٢٥

لون الصورة التي تحمل الإجابة الصحيحة لحاصل الضرب تحتها:

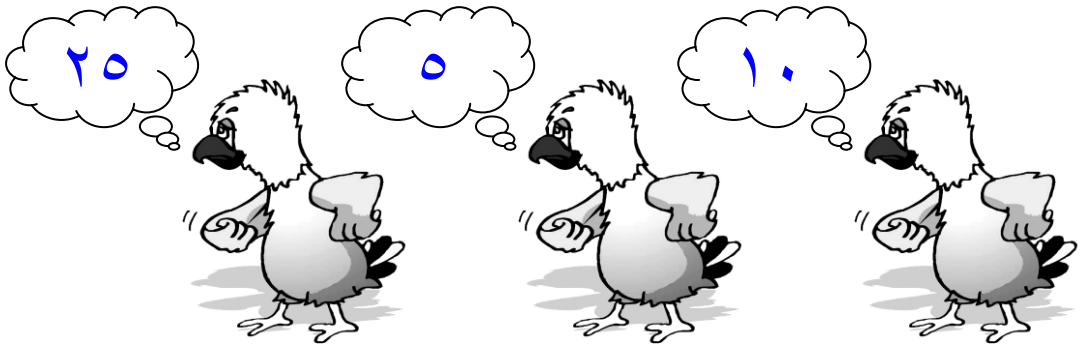

٥ × ١ =

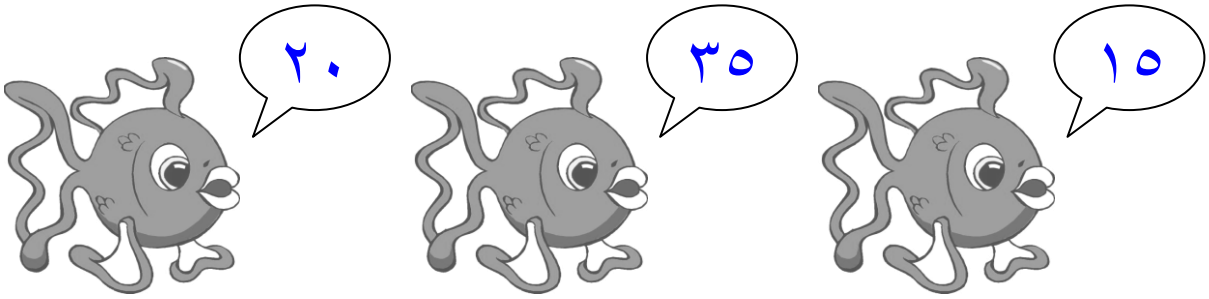

٥ × ٤ =

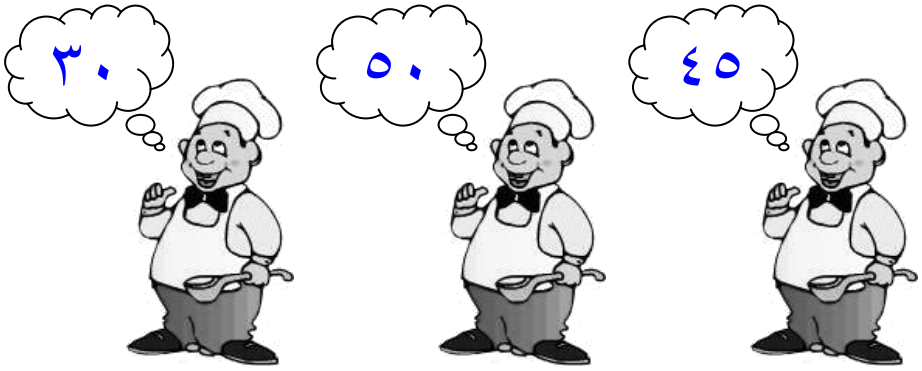

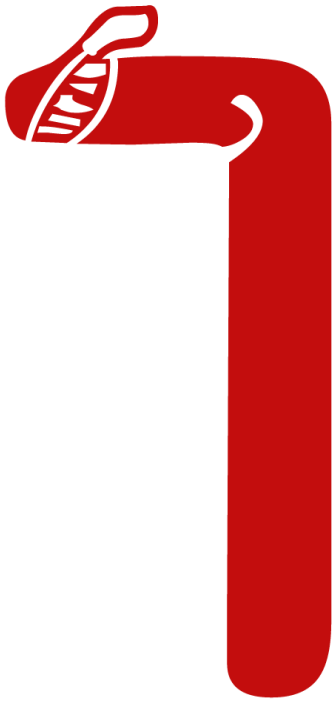

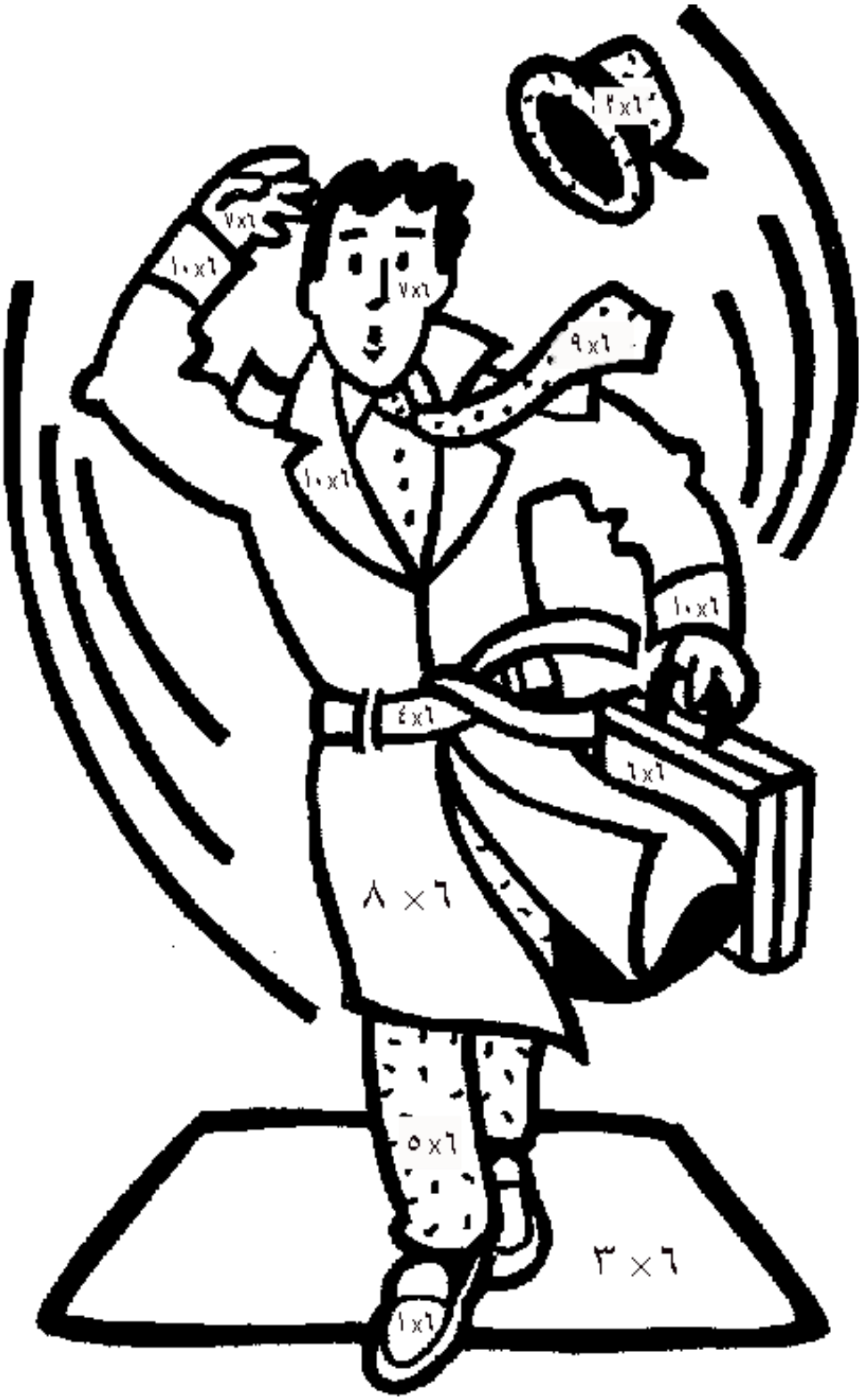

٥ × ٩ =

جدول ضرب العدد

=١٨

=٣٦

=٦

=٤٨

=١٢

=٦٠

=٢٤

=٤٢

=٥٤

=٣٠

لون الصورة التي تحمل الإجابة الصحيحة لحاصل الضرب تحتها:

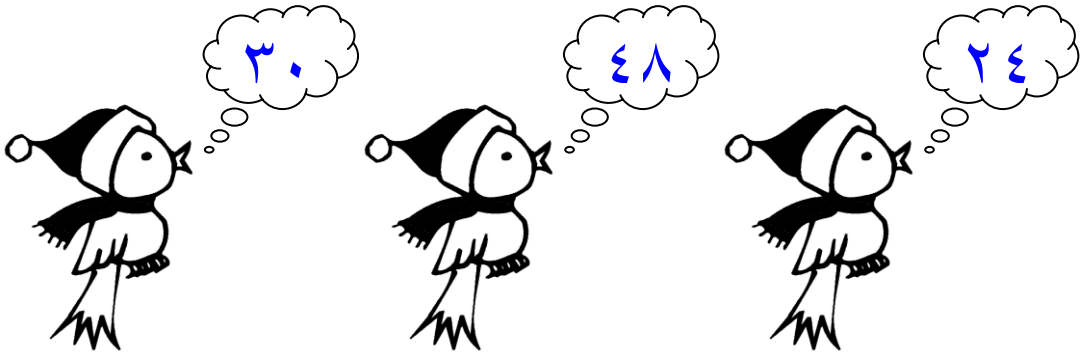

٦ × ٥ =

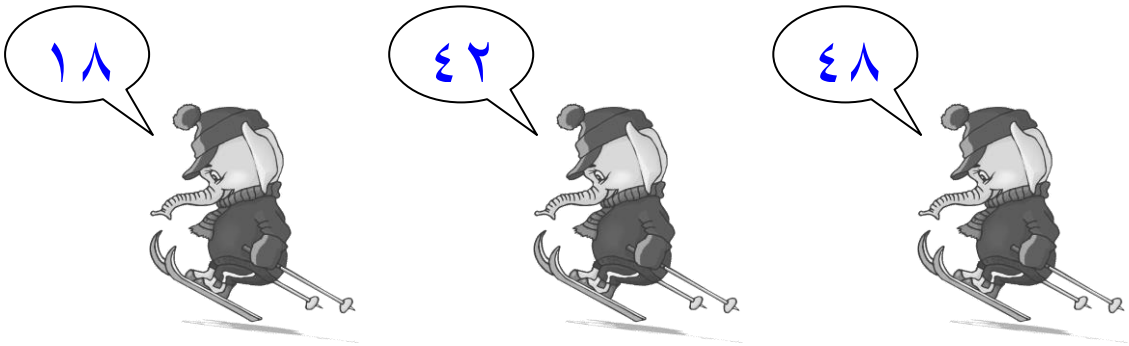

٦ × ٧ =

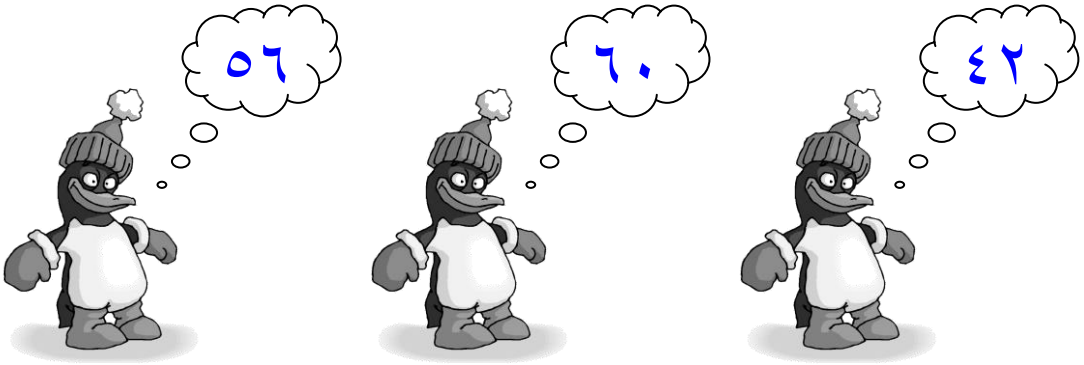

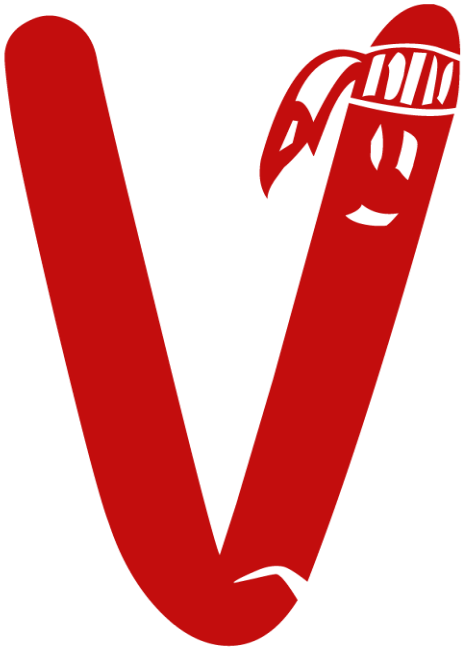

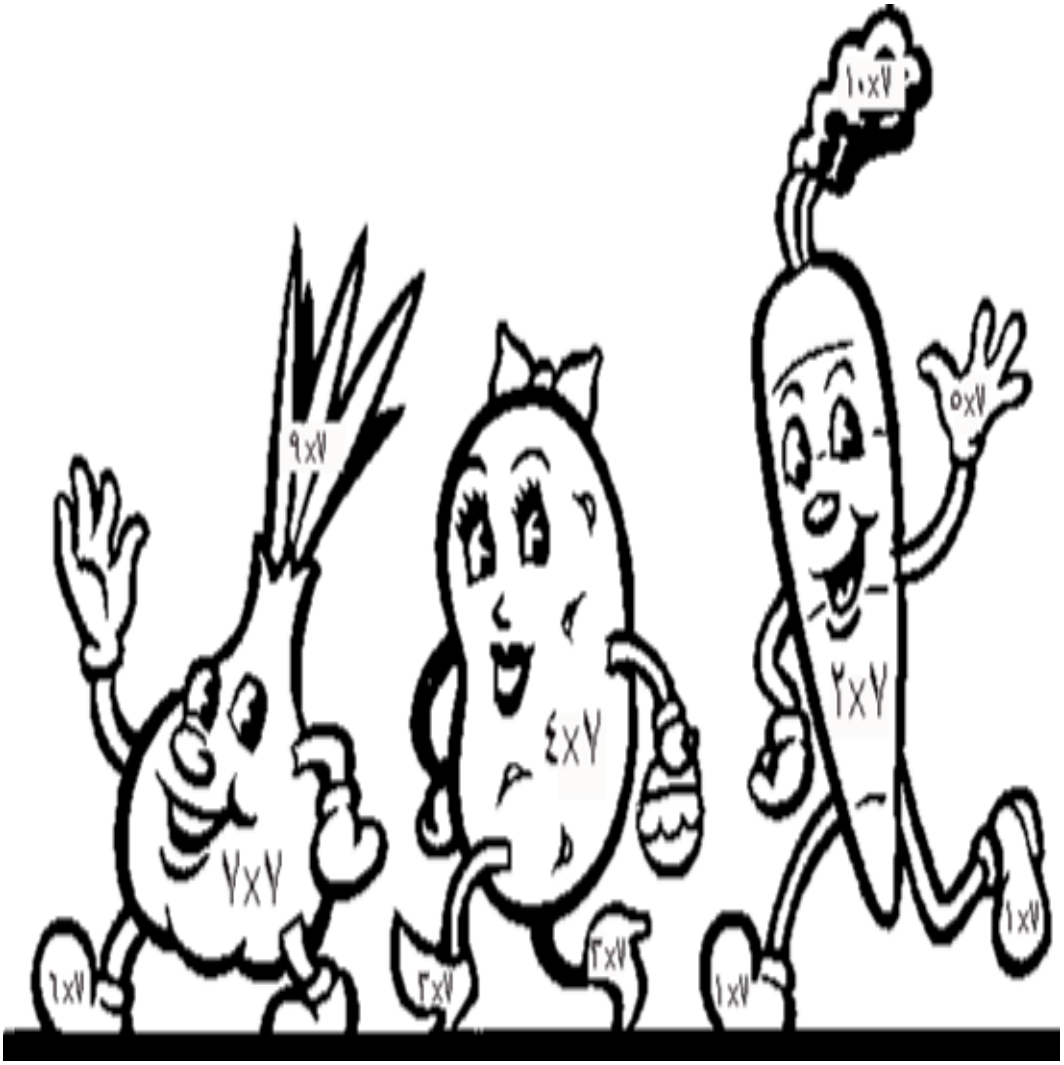

٦ × ١٠ =

جدول ضرب العدد

=٣٥

=٦٣

=١٤

=٢٨

=٤٩

=٧

=٥٦

=٢١

=٧٠

=٤٢

لون الصورة التي تحمل الإجابة الصحيحة لحاصل الضرب تحتها:

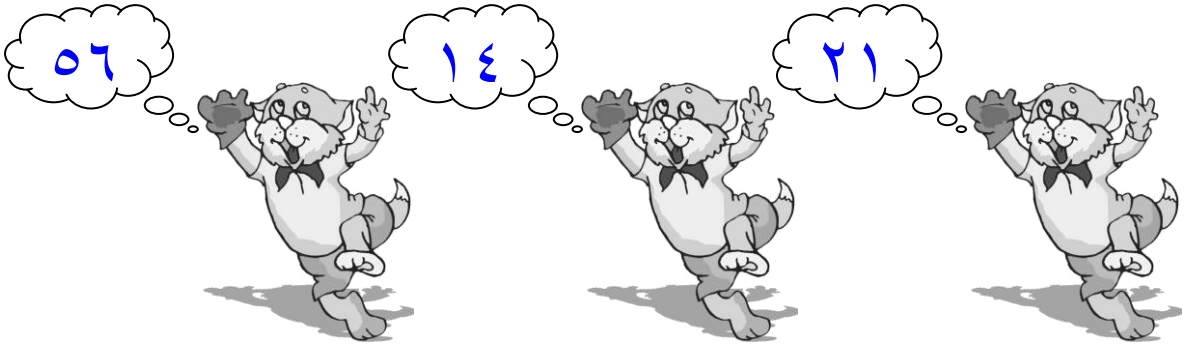

٧ × ٢ =

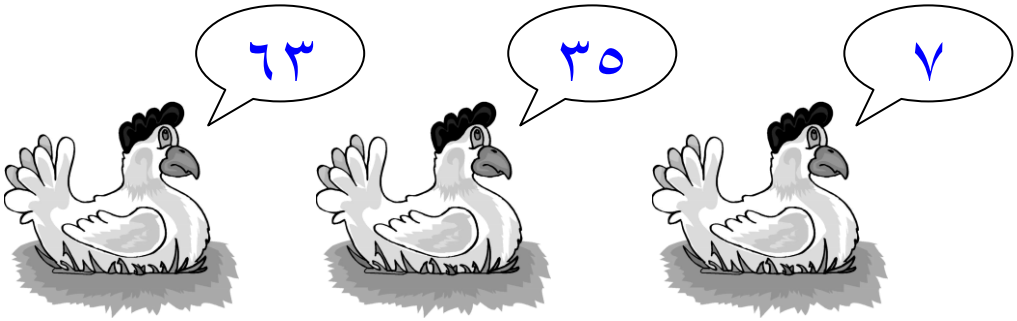

٧ × ٥ =

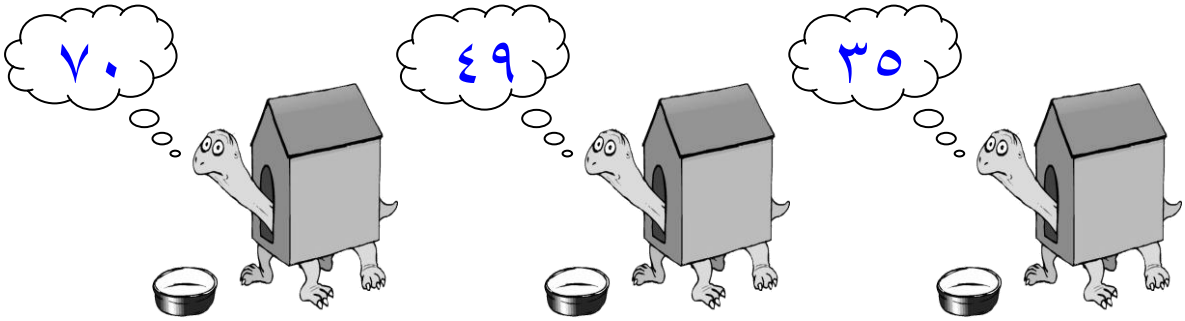

٧ × ٧ =

جدول ضرب العدد

٨

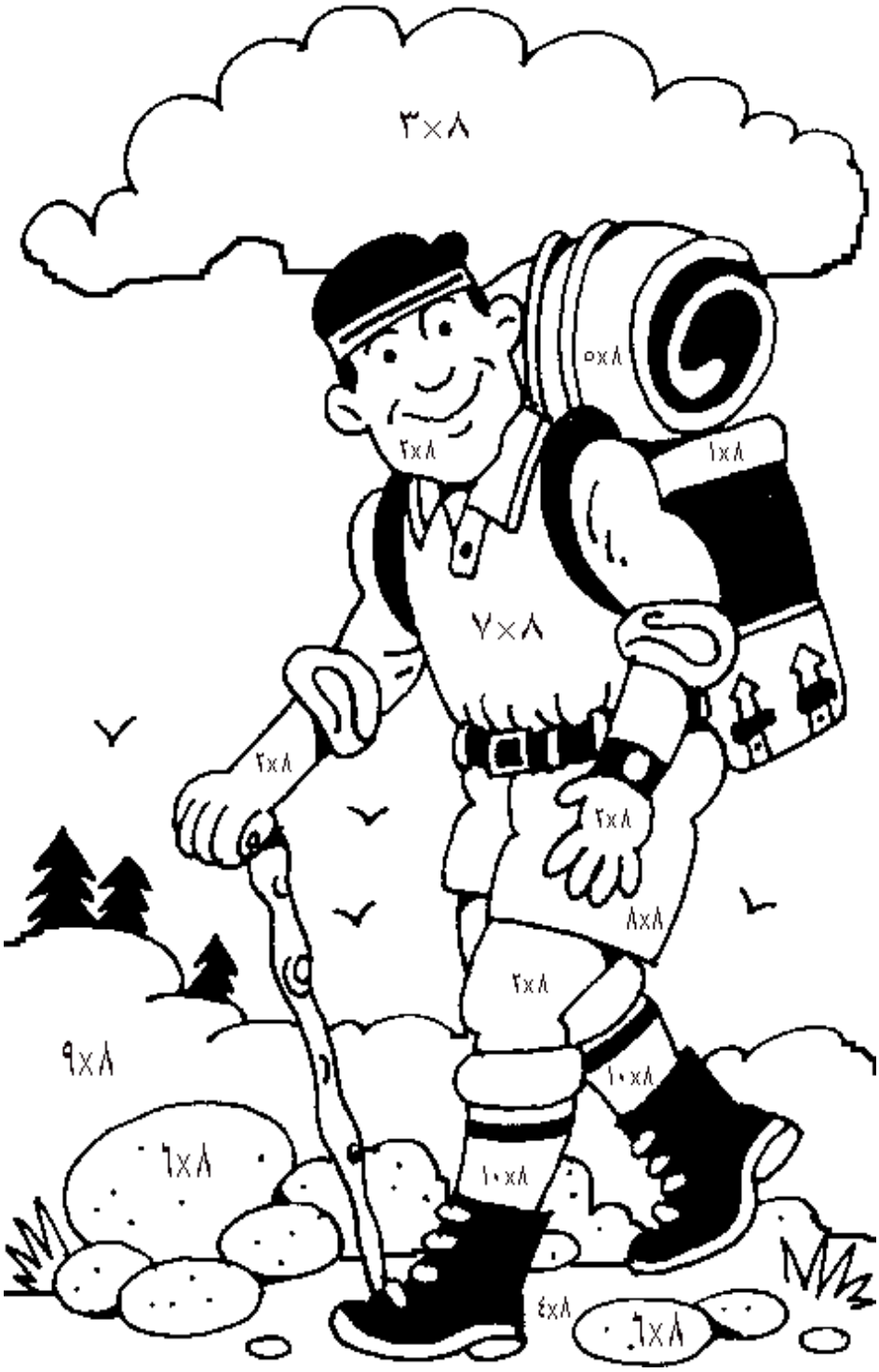

=٥٦

=٣٢

=٨

=١٦

=٨٠

=٤٨

=٢٤

=٦٤

=٧٢

=٤٠

لون الصورة التي تحمل الإجابة الصحيحة لحاصل الضرب تحتها:

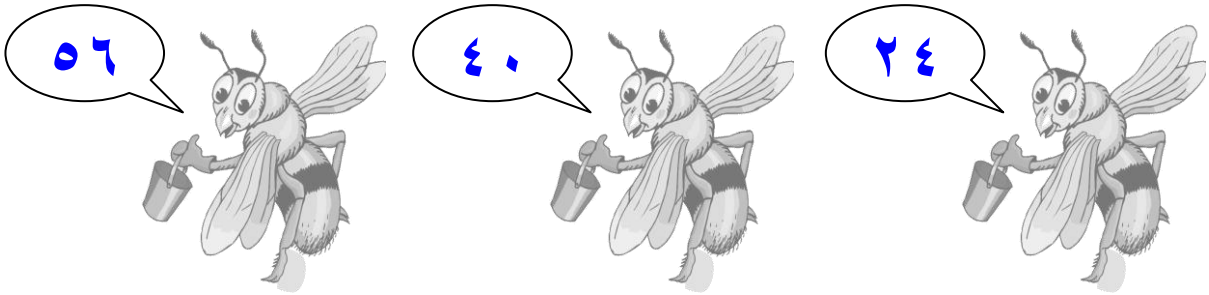

٨ × ٣ =

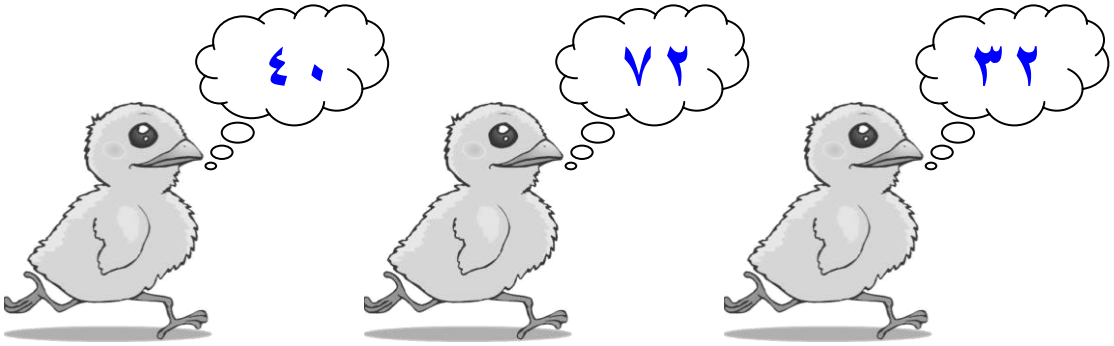

٨ × ٥ =

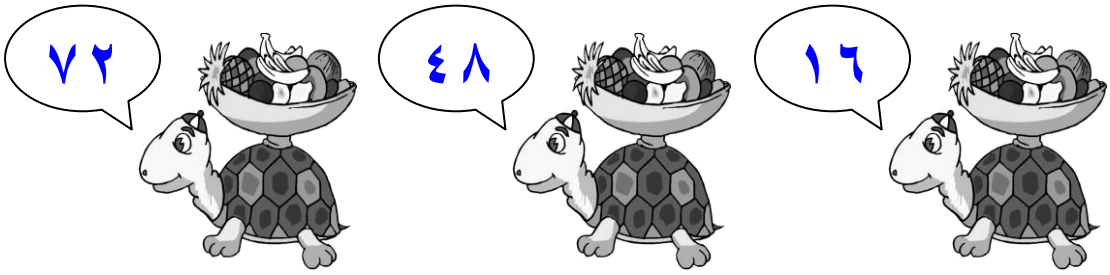

٨ × ٩ =

جدول ضرب العدد

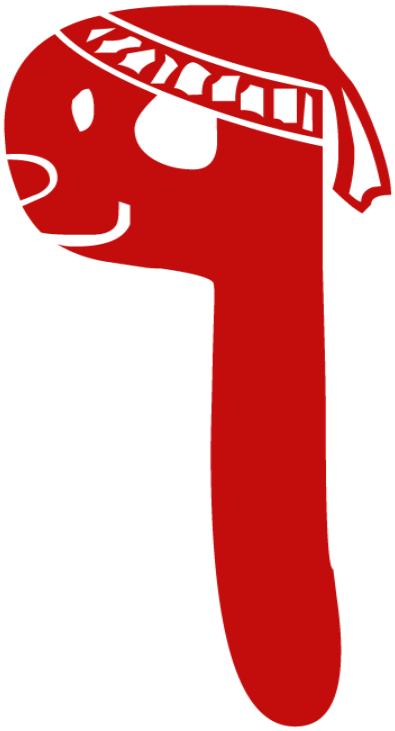

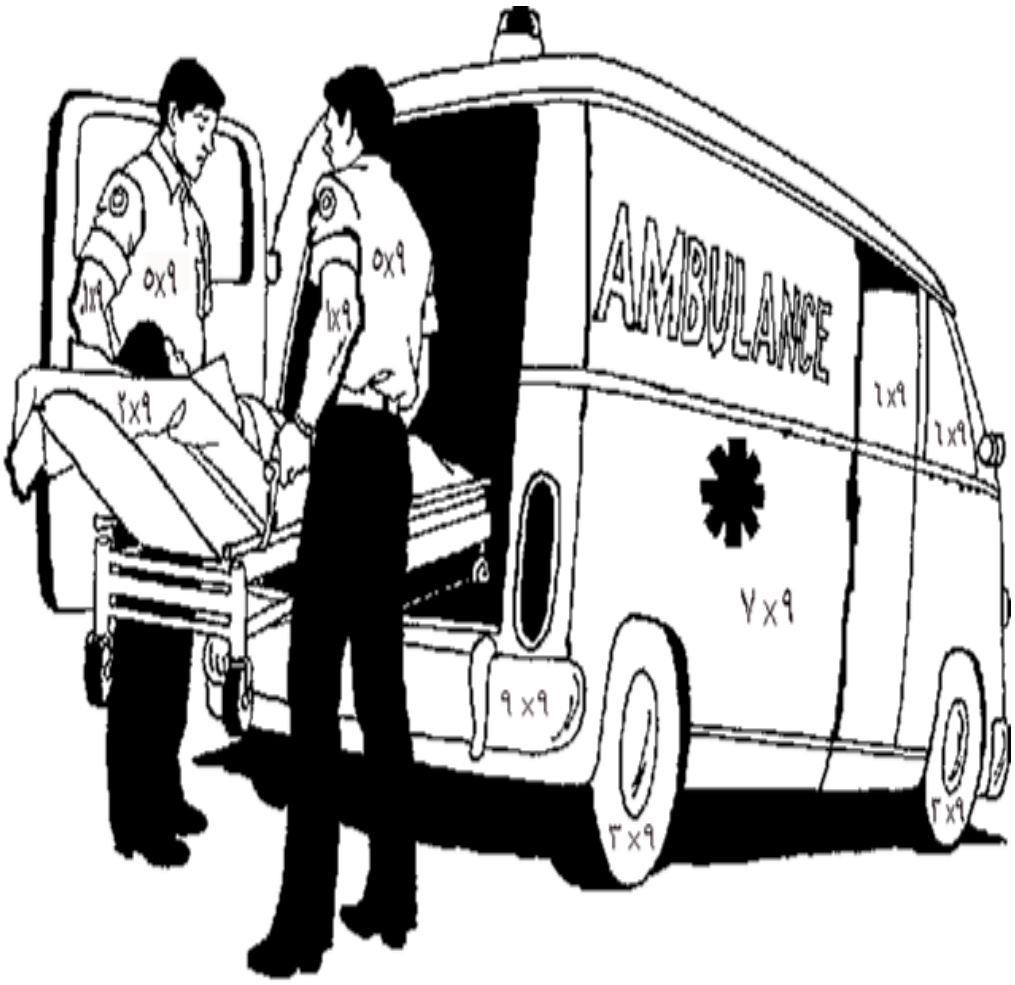

=٢٧

=٦٣

=٧٢

=٩

=٤٥

=٩٠

=٣٦

=٥٤

=١٨

=٨١

لون الصورة التي تحمل الإجابة الصحيحة لحاصل الضرب تحتها:

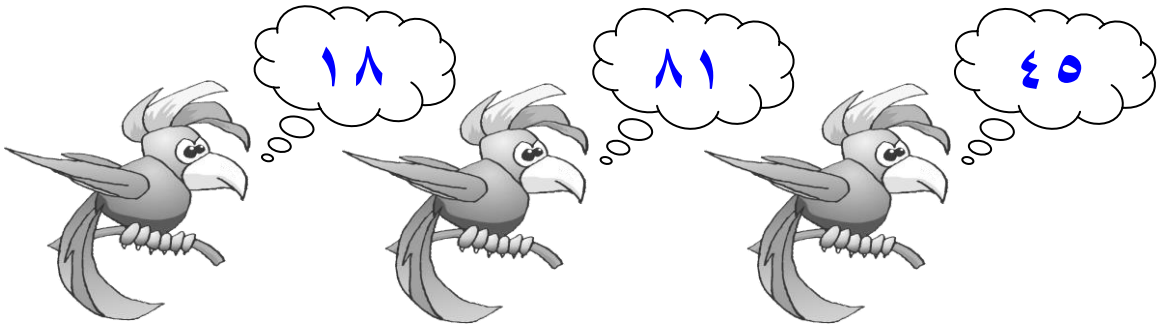

٩ × ٢ =

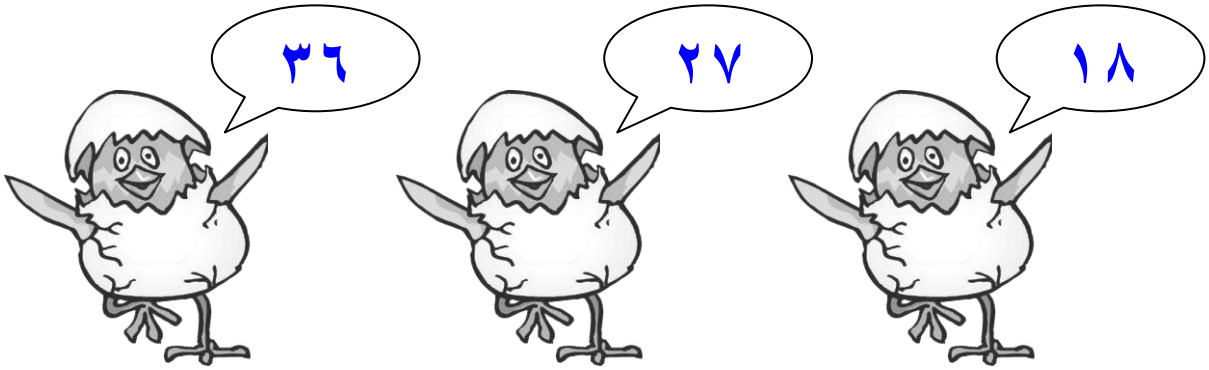

٩ × ٤ =

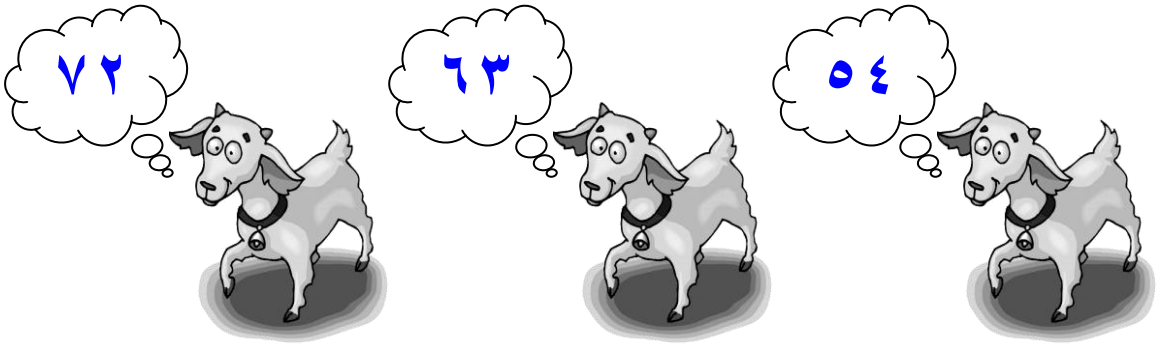

٩ × ٧ =

جدول ضرب العدد

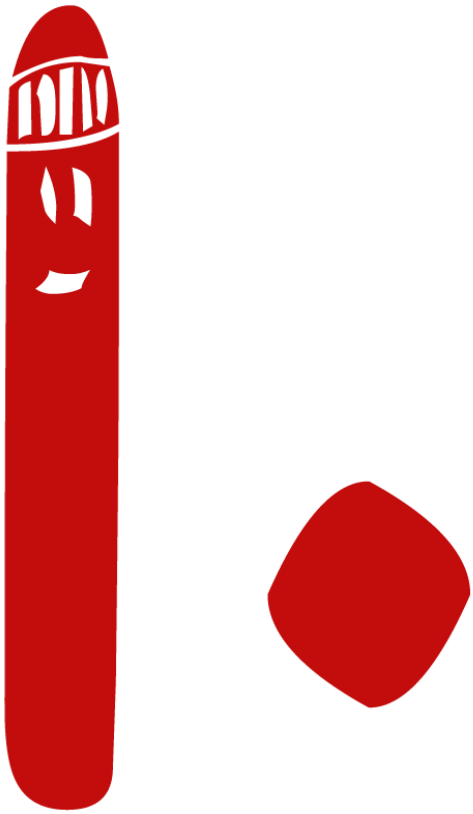

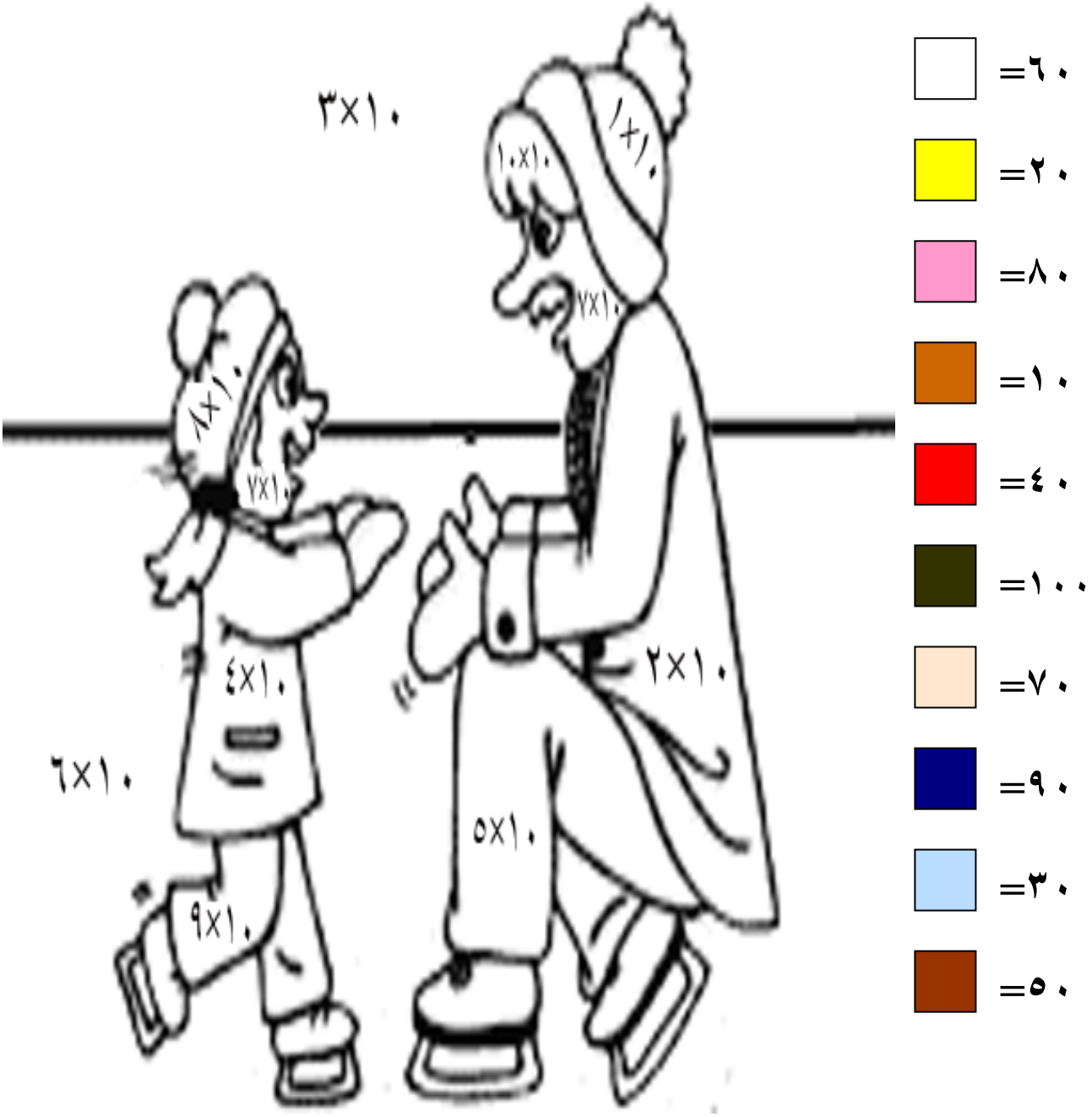
٣×١٠
١×١٠
١٠×١٠
٧×١٠
٨×١٠
٧×١٠
٤×١٠
٢×١٠
٦×١٠
٥×١٠
٩×١٠
=٦٠
=٢٠
=٨٠
=١٠
=٤٠
=١٠٠
=٧٠
=٩٠
=٣٠
=٥٠

لون الصورة التي تحمل الإجابة الصحيحة لحاصل الضرب تحتها:

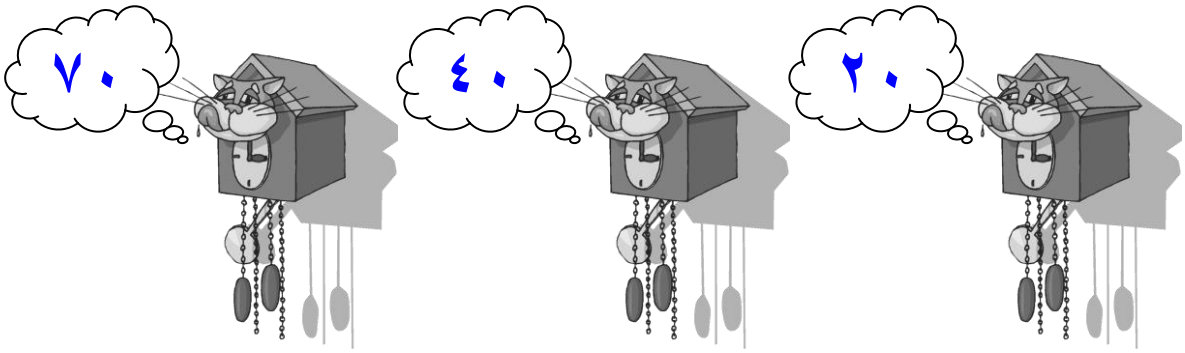

١٠ × ٤ =

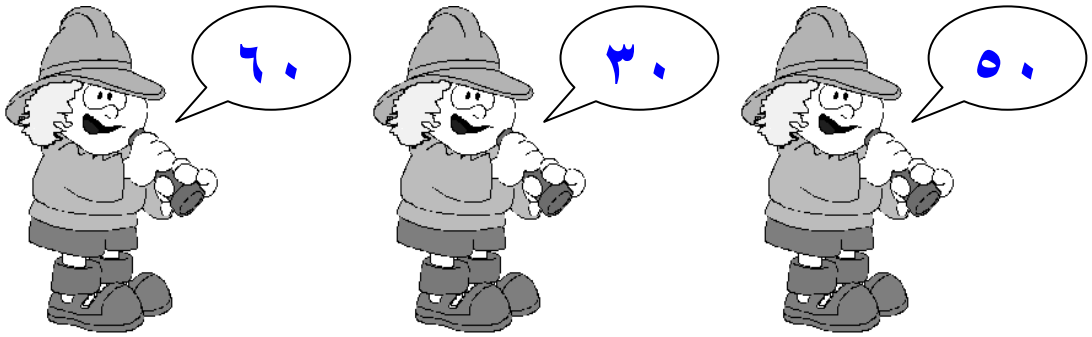

١٠ × ٦ =

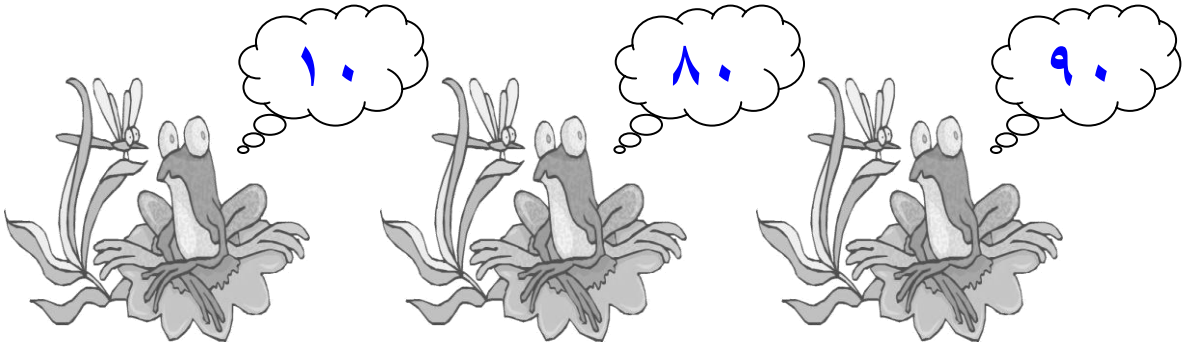

١٠ × ٩ =