المملكة العربية السعودية

وزارة التعليم

الإدارة العامة للتعليم بمنطقة .....

ملزمة تعزيز مهارات مادة العلوم

الصف الاول الابتدائي

الفصل الدراسي الأول لعام ١٤٤٤ هـ

الاســـــم : .....

الفصل : .....

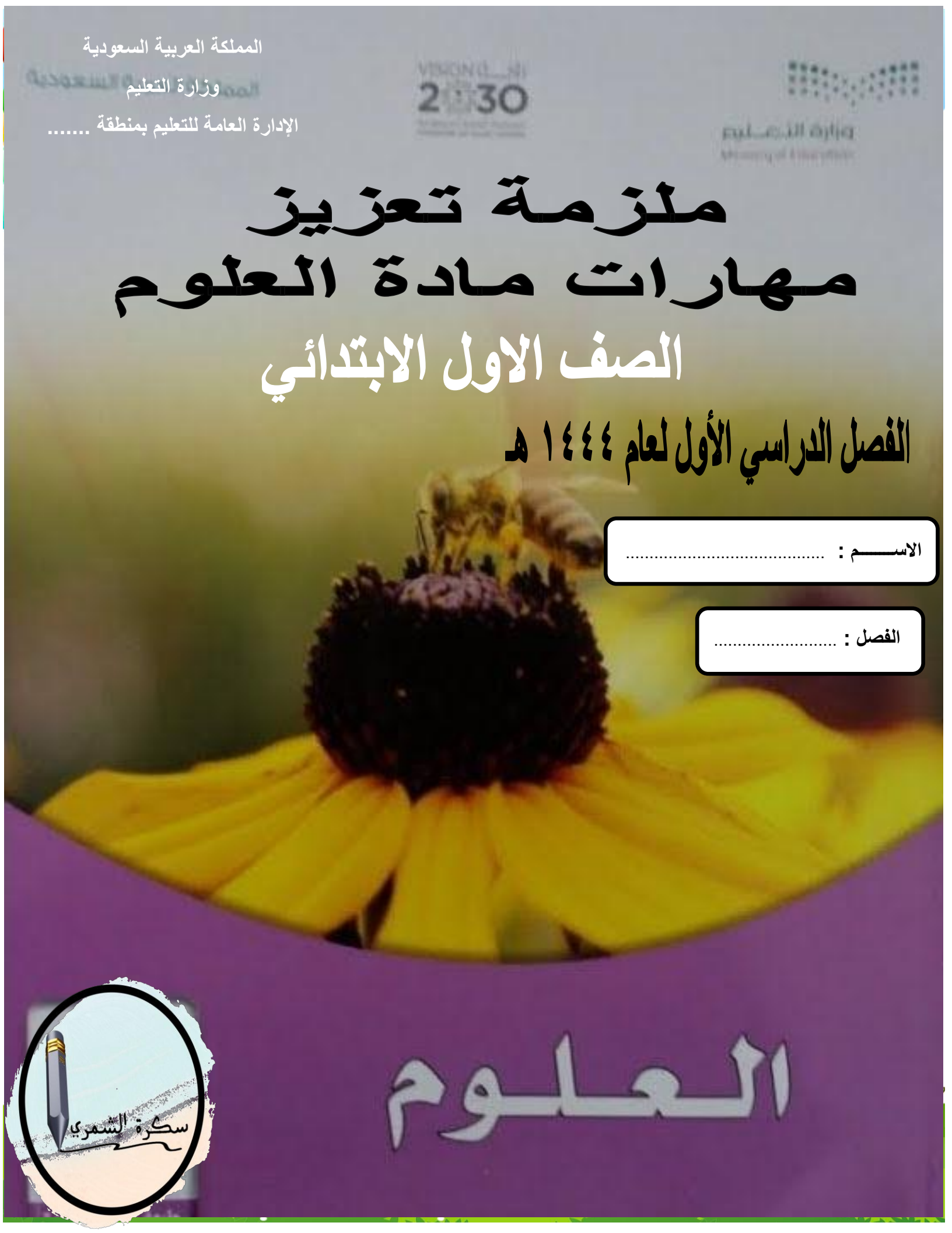

سكرة الشمري

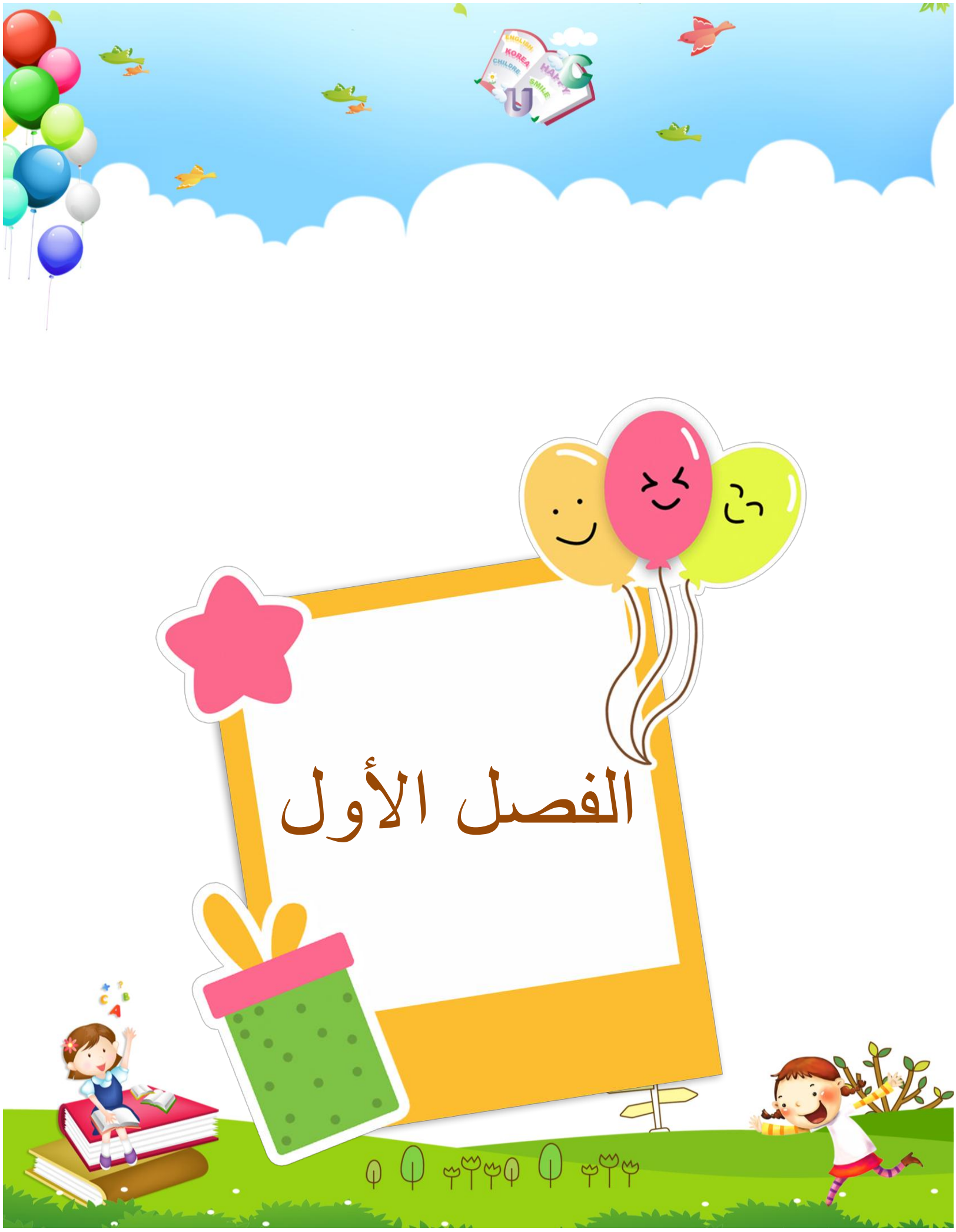

الفصل الأول

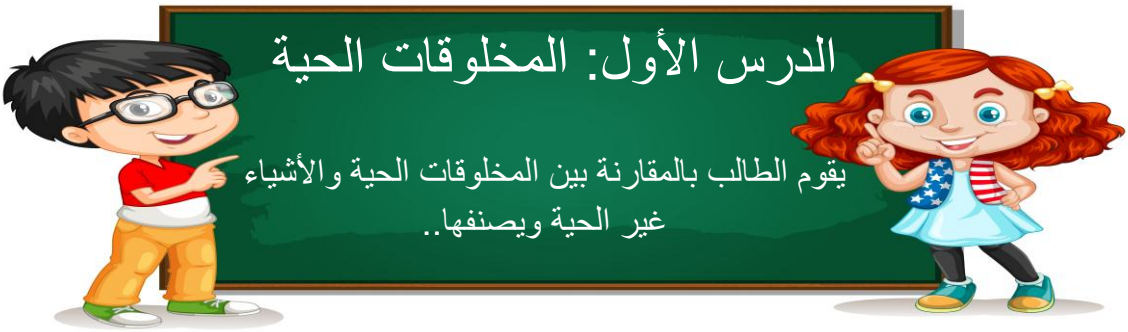

-أحوط المخلوقات الحية باللون الأزرق و الاشياء الغير حية باللون الأحمر:

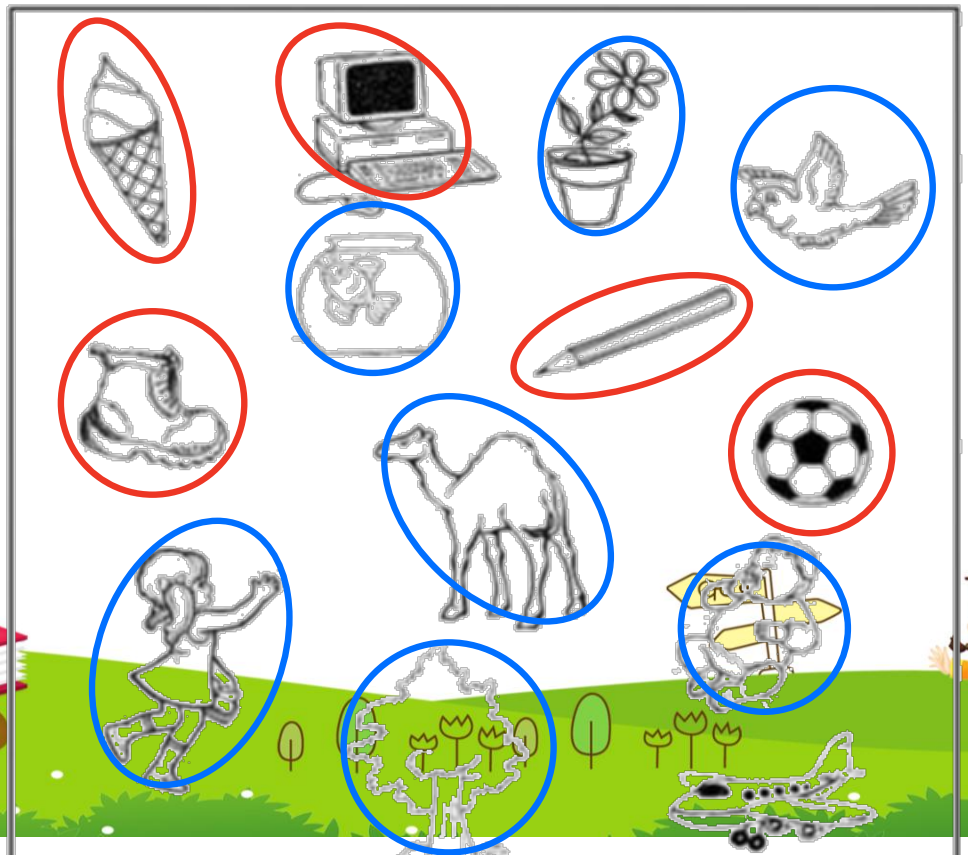

تعرف إلى الكائنات الحية

اختر الكائن الحي.

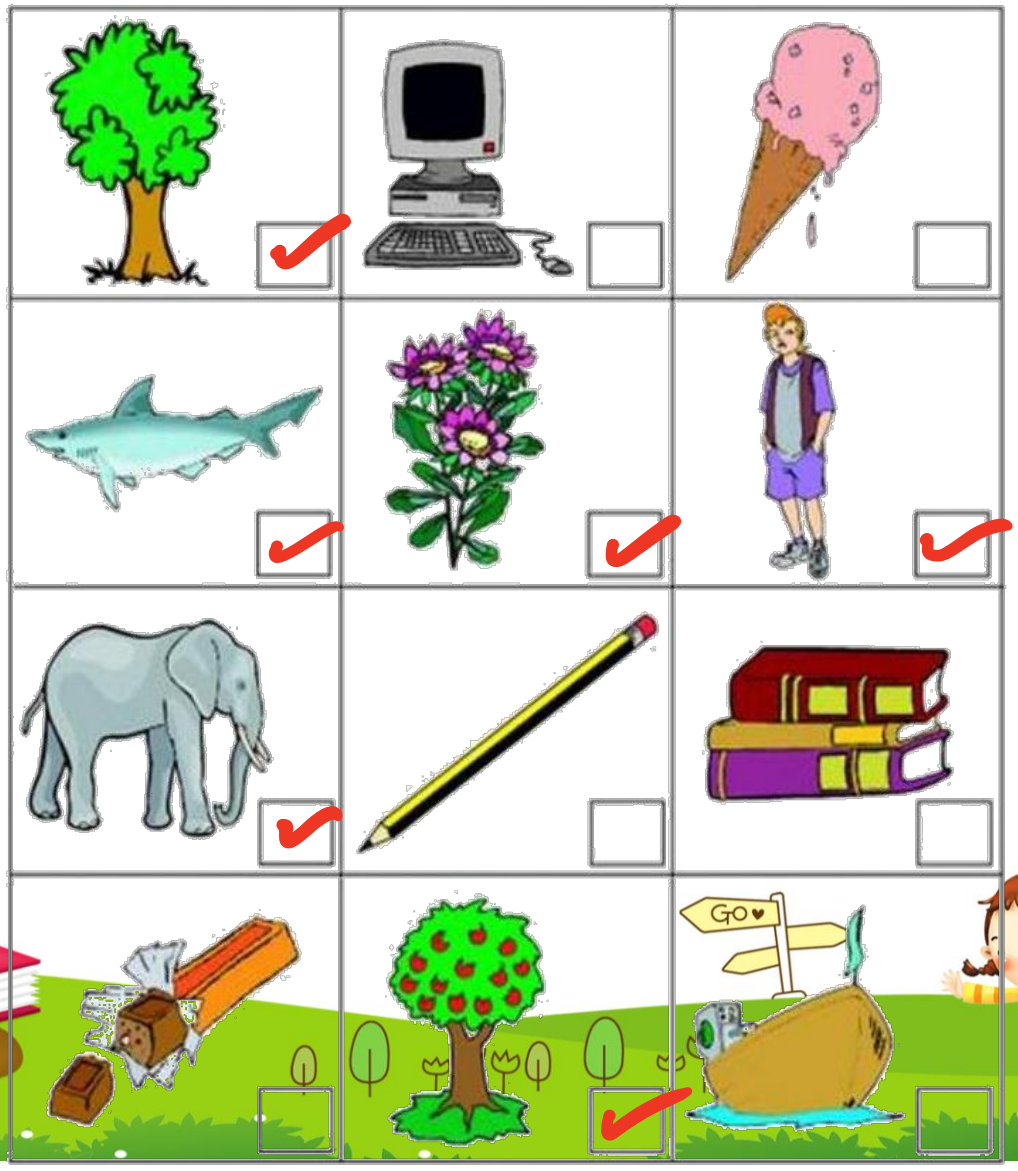

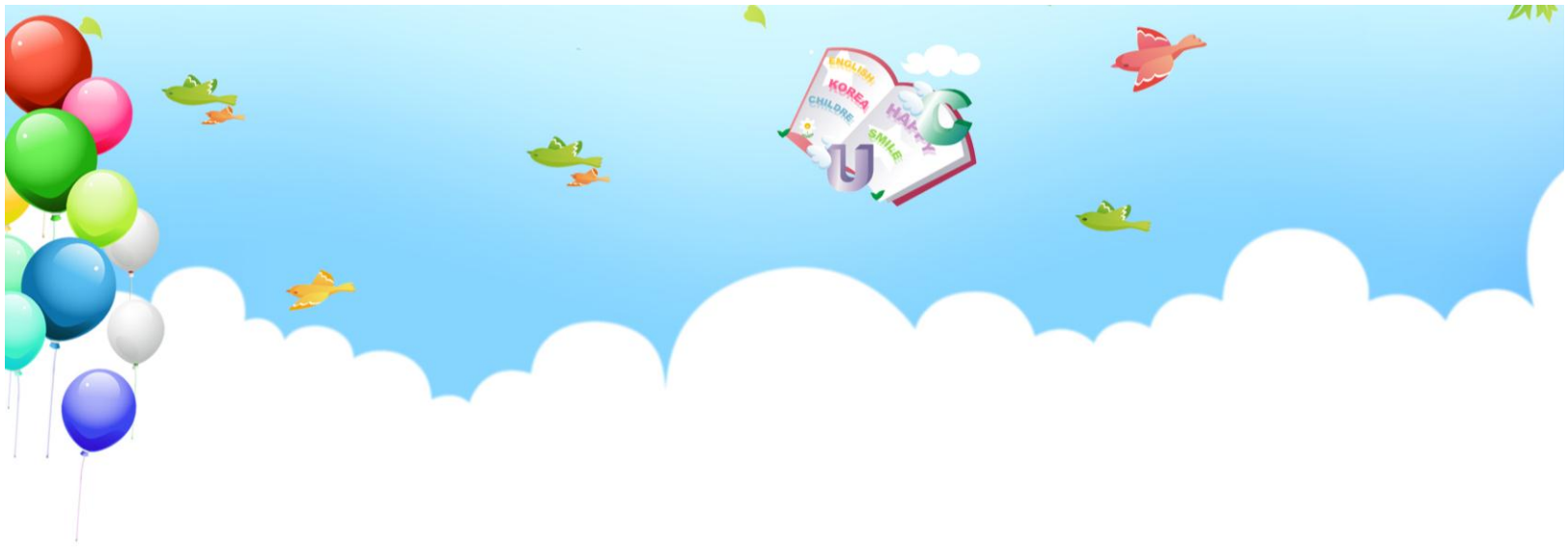

الدرس الأول : المخلوقات الحية ٢

اختر الجواب الصحيح:

١) كل مما يلى عبارة عن مخلوق حى إلا:

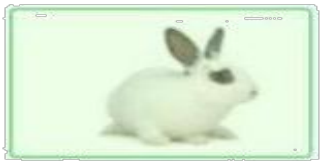
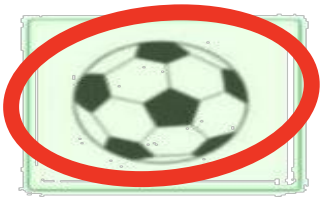
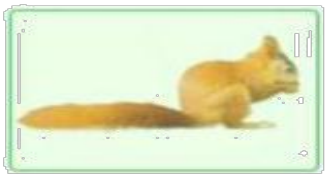

٢) أي مما يلي مخلوق

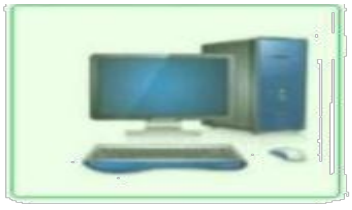
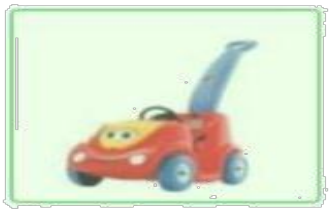
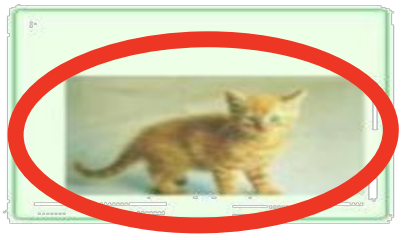

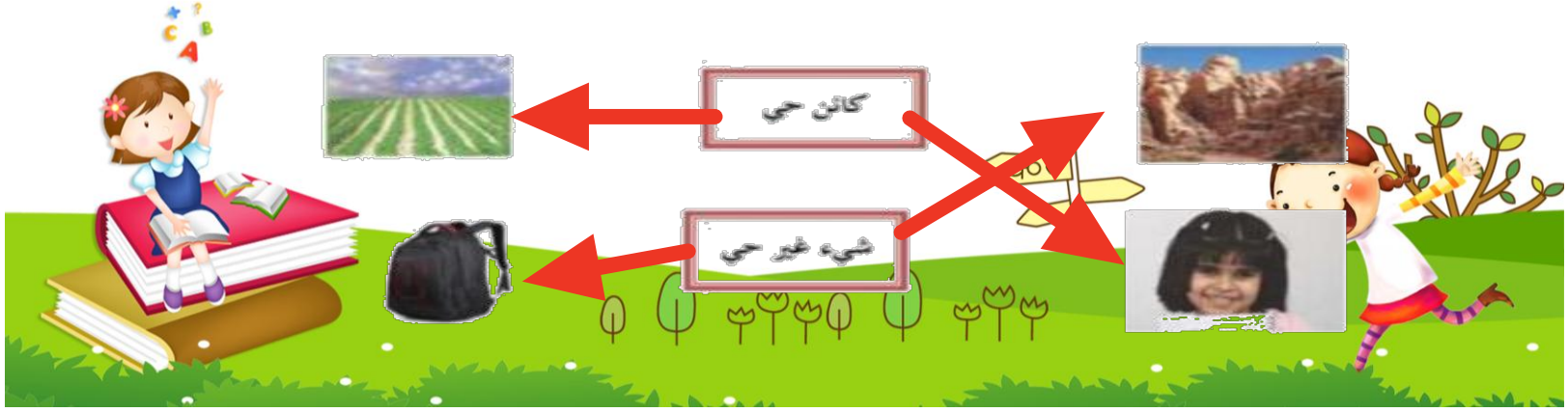

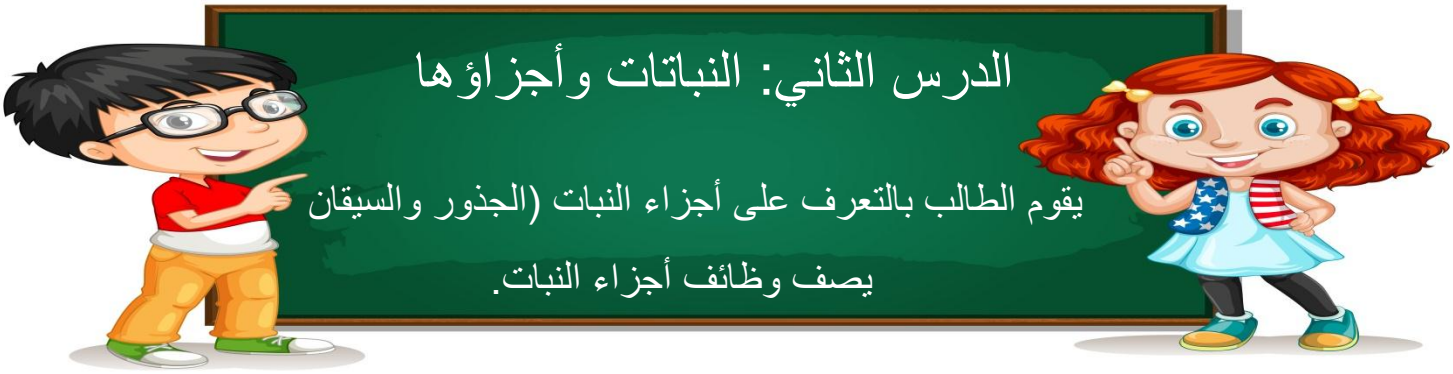

صل كل صورة بما يُناسبها:

اصل المفردات في مكانها الصحيح :

الجذور	الأوراق	الساق	الأزهار

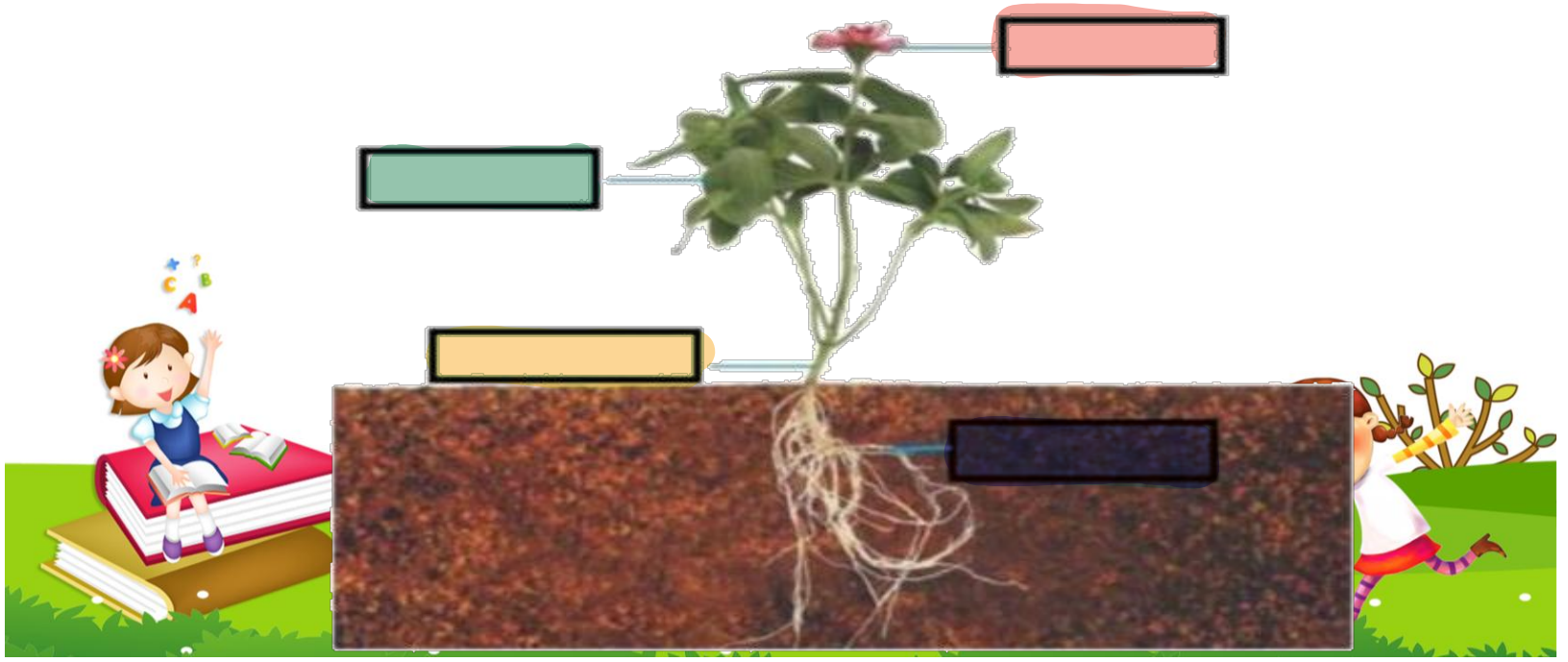

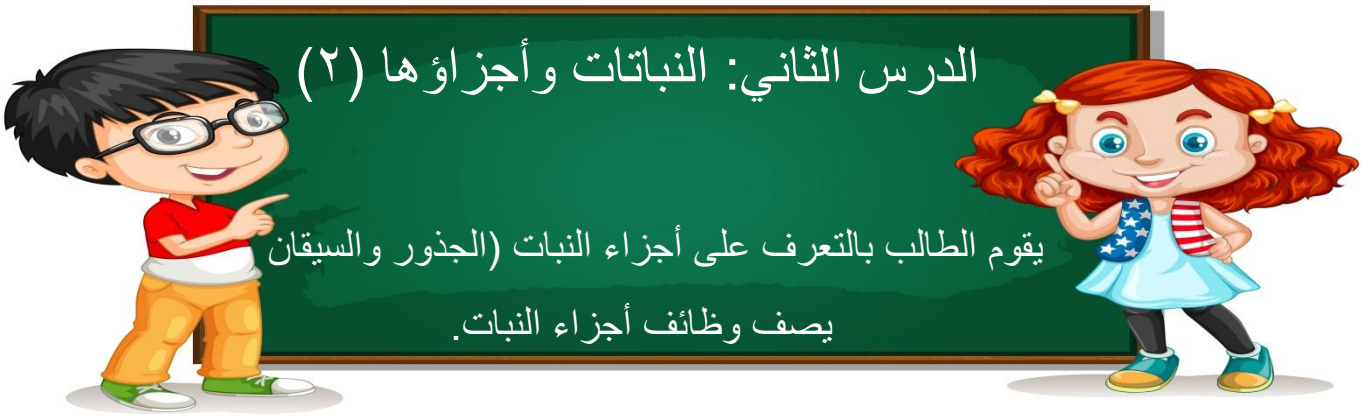

صل كل صورة بما يُناسبها:

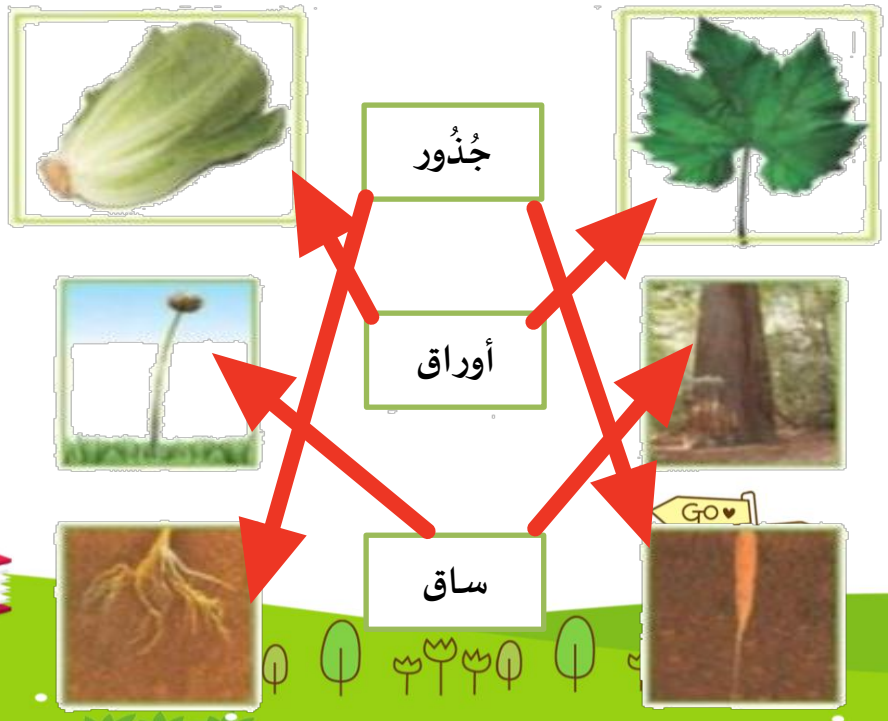

الفصل الثاني

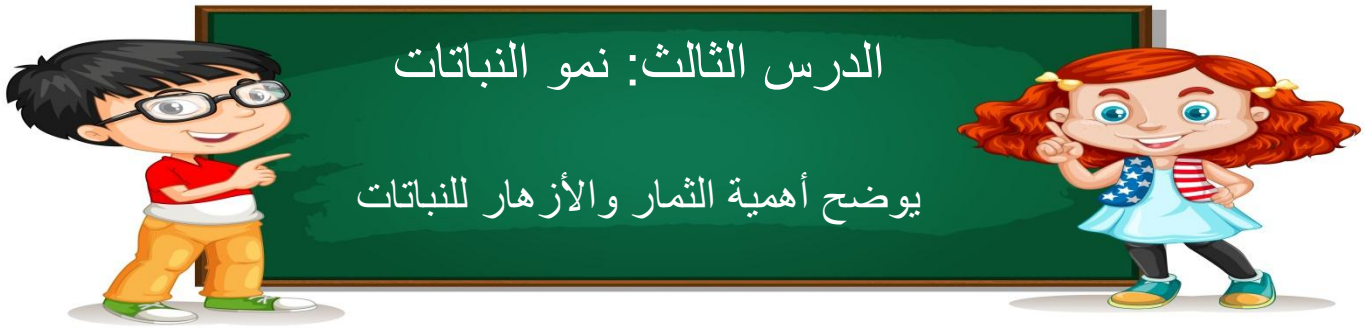

صل بين الصورة والكلمة المناسبة لها:

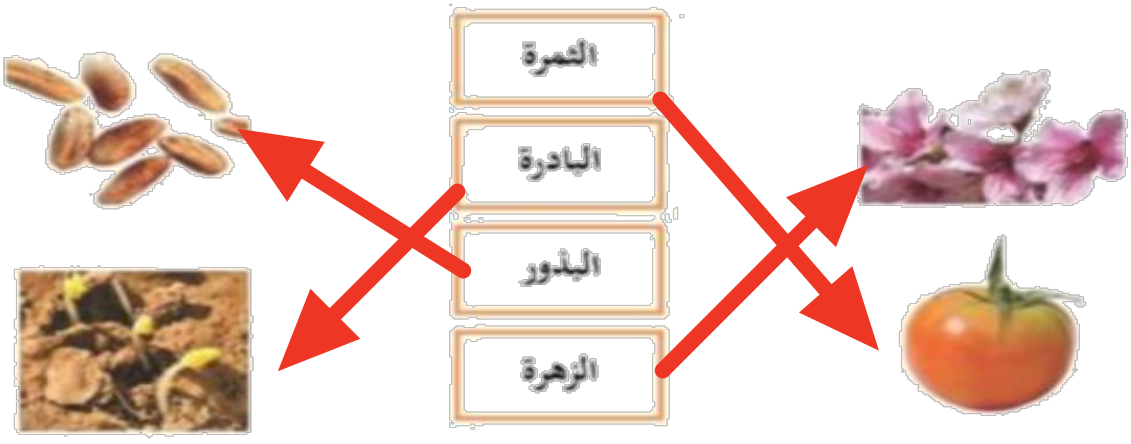

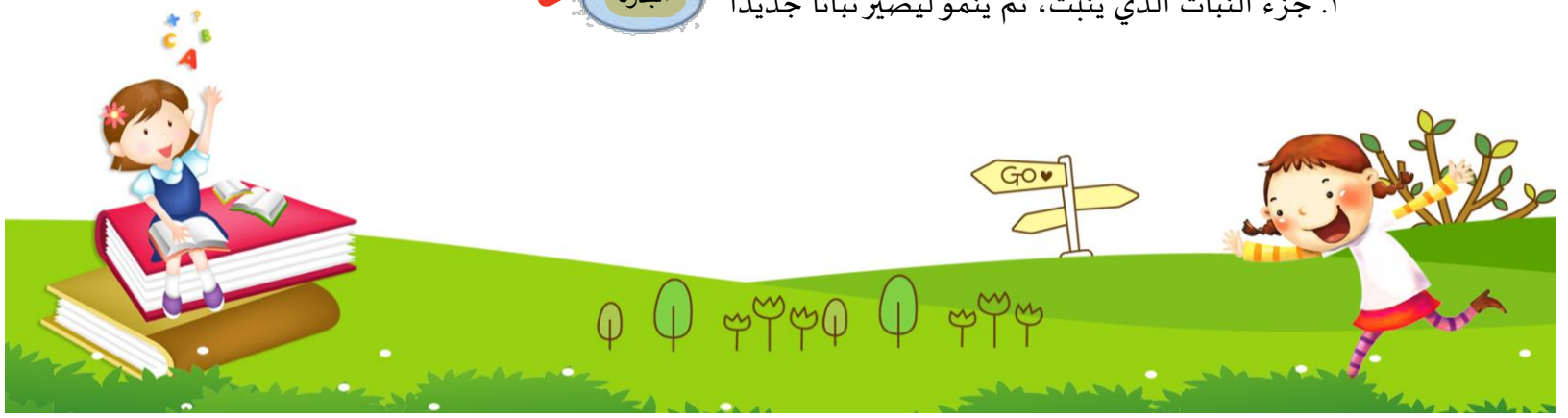

ضع علامة (صح) أمام العبارة:

١.جزء النبات الذي يحمي البذور الثمرة

٢. تنبُت البذرة ثم تنمو وتكون نبات

٣. جزء النبات الذي ينبُت، ثم ينمو ليصير نباتاً جديداً البذره

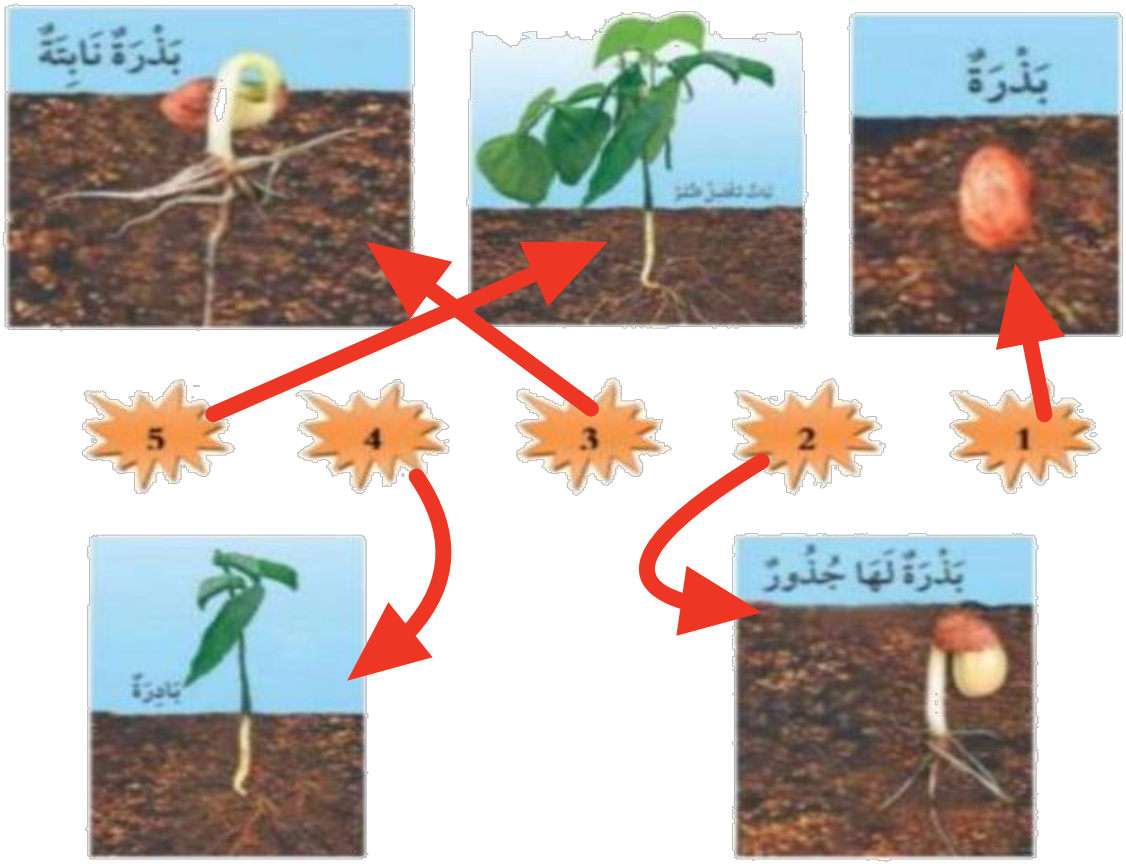

صل كل مرحلة من مراحل حياة نبات الفاصولياء بالرقم المناسب:

هيا يا صغيري رتب مراحل نمو النبات

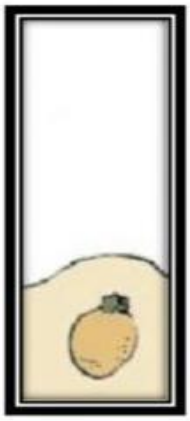

١

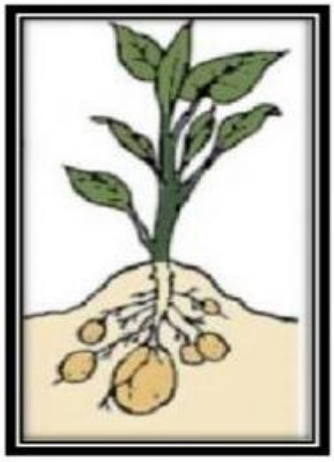

٣

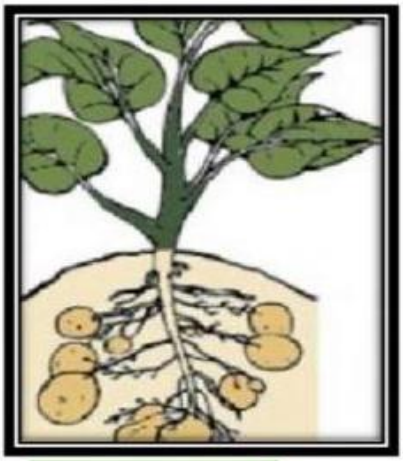

٤

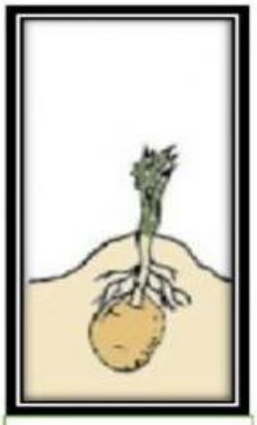

٢

الدرس الرابع:تعيش النباتات في أماكن كثيرة

يقوم بوصف كيف يُمكن للنبات أن يعيش في أماكن كثيرة

يقوم بوصف بيئة الغابة ، وبيئة الصحراء أيضاً

اختار الإجابة الصحيحة:

١.موطن تنمو في أشجار كثيرة وطويلة (الغابة – الصحراء – البحيرة)

٢. موطن تعيش فيه الجمال (الغابة – الصحراء – البحيرة)

٣. منطقة واسعة فيها أعشاب كثيرة (الغابة - الصحراء – البحيرة)

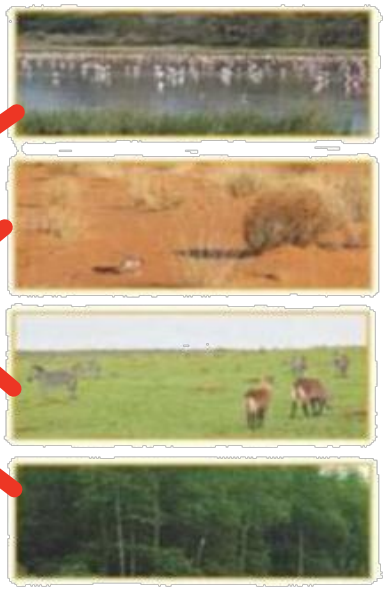

صل بين الصورة والكلمة المناسبة لها:

المنطقة العشبية

الغابة

البحيرة

الصحراء

الفصل الثالث

الدرس الخامس: أنواع الحيوانات

يرى أنواع متعددة من الحيوانات ويقوم بوصفها

يشرح أوجه التشابُه والاختلاف بين الحيوانات

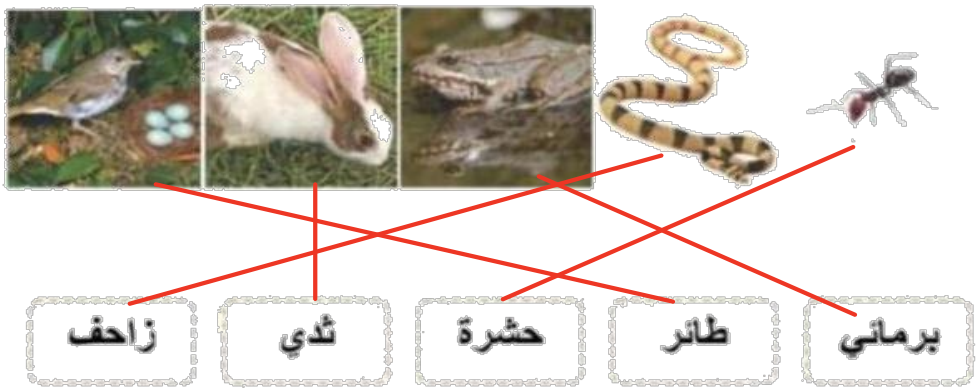

صل بين الصورة والكلمة المناسبة:

اختار الجواب الصحيح:

١. حيوانات لها زعانف تعيش في الماء. (الثدييات – الطيور – الأسماك)

٢. العناكب من الحشرات (صح – خطأ).

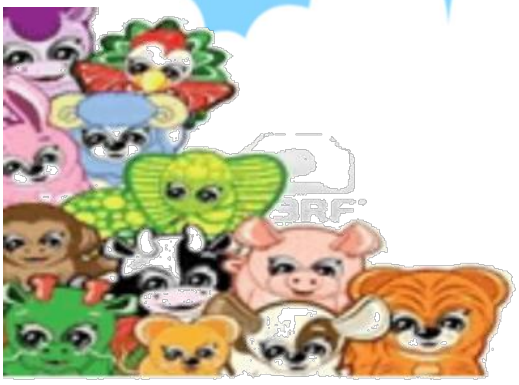

السؤال الأول ضع علامة (√) أو (X) أما العبارات التالية

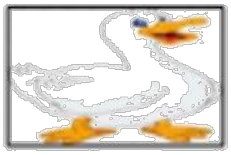

تحتاج الطيور إلي الخياشيم لتأكل (X)

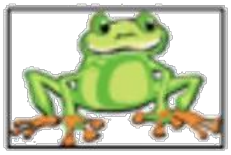

البرمائيات لها جلد ناعم ورطب (√)

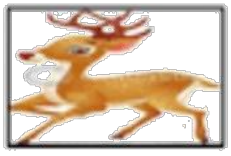

يغطي أجسام بعض الثدييات شعر (√)

السؤال الثاني

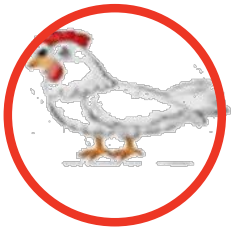

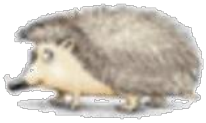

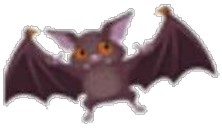

: ضع دائرة حول الحيوان الذي يغطي جسمه ريش

الدرس السادس: الحيوانات وحاجاتها

يستطيع الربط بين شكل أسنان الحيوان والطعام المناسب لتناوله

يستطيع تصنيف الحيوانات بناء على نوع طعامها

صل كل حيوان مع نمط غذائه:

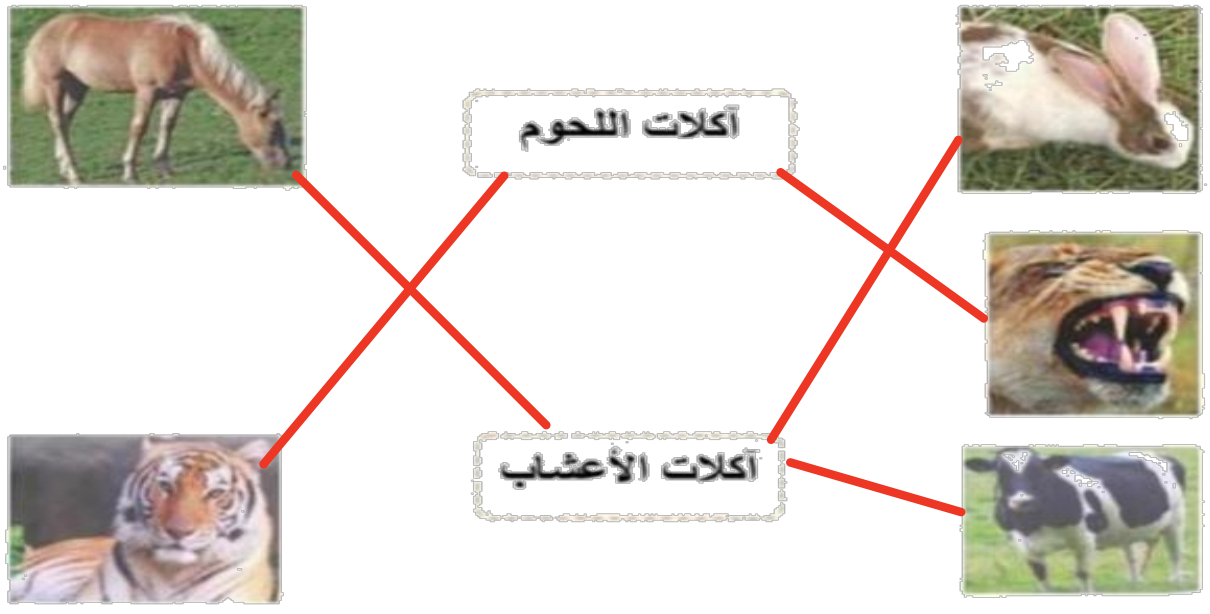

اختار الجواب الصحيح:

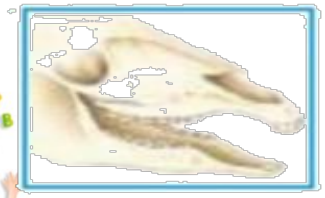

١. عثر أحمد على جمجمة حيوان في البرية:

تعود هذه الجمجمة لحيوان: (آكلات الأعشاب – آكلات

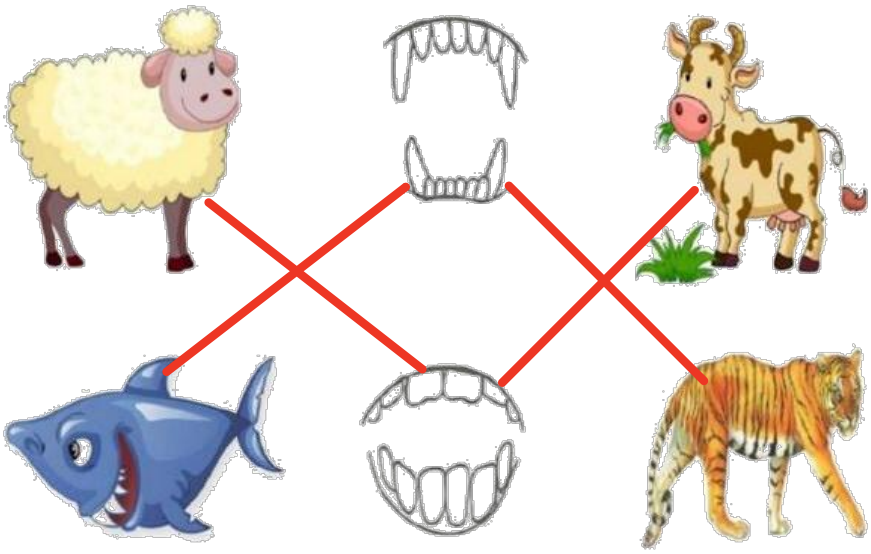

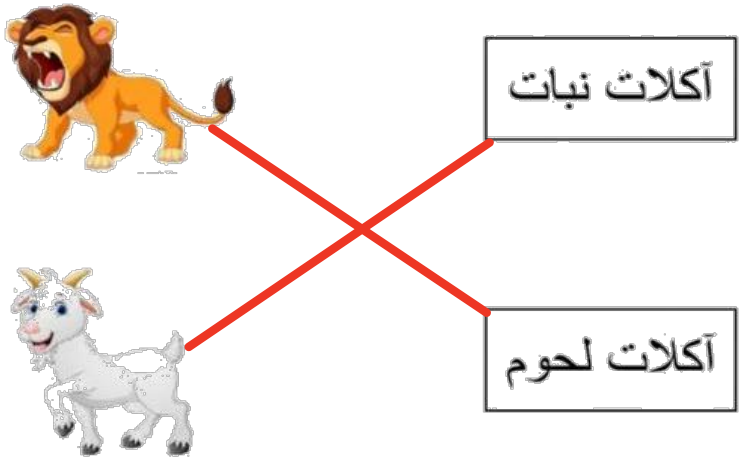

صل الحيوان مع الأسنان المناسبة له:

الدرس السادس: الحيوانات وحاجاتها (٢)

يشرح كيفية حصول الحيوانات المختلفة على حاجاتها

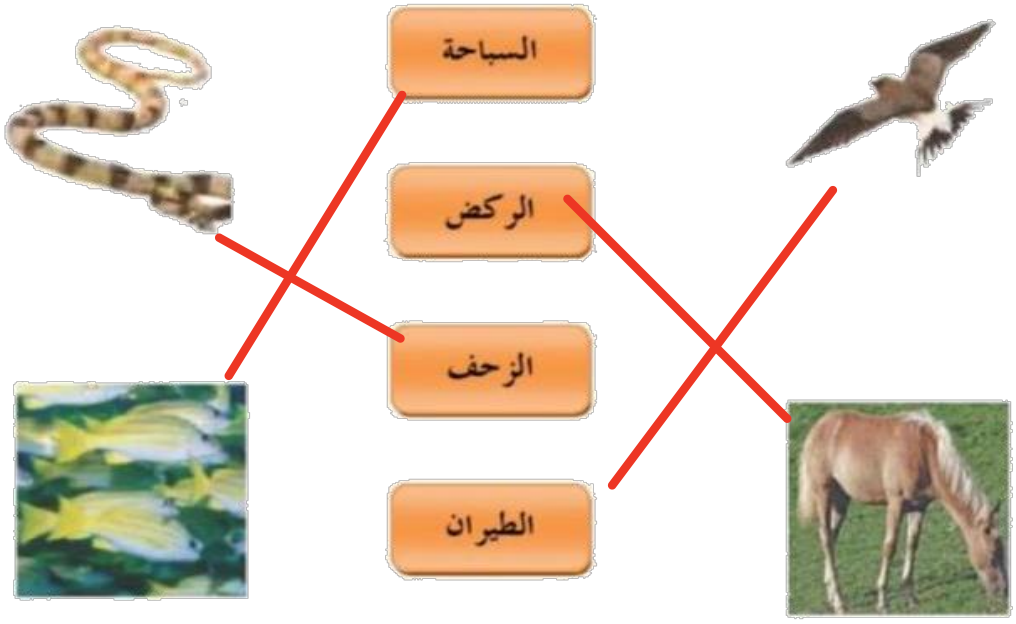

صل كل حيوان بطريقة تنقلُه:

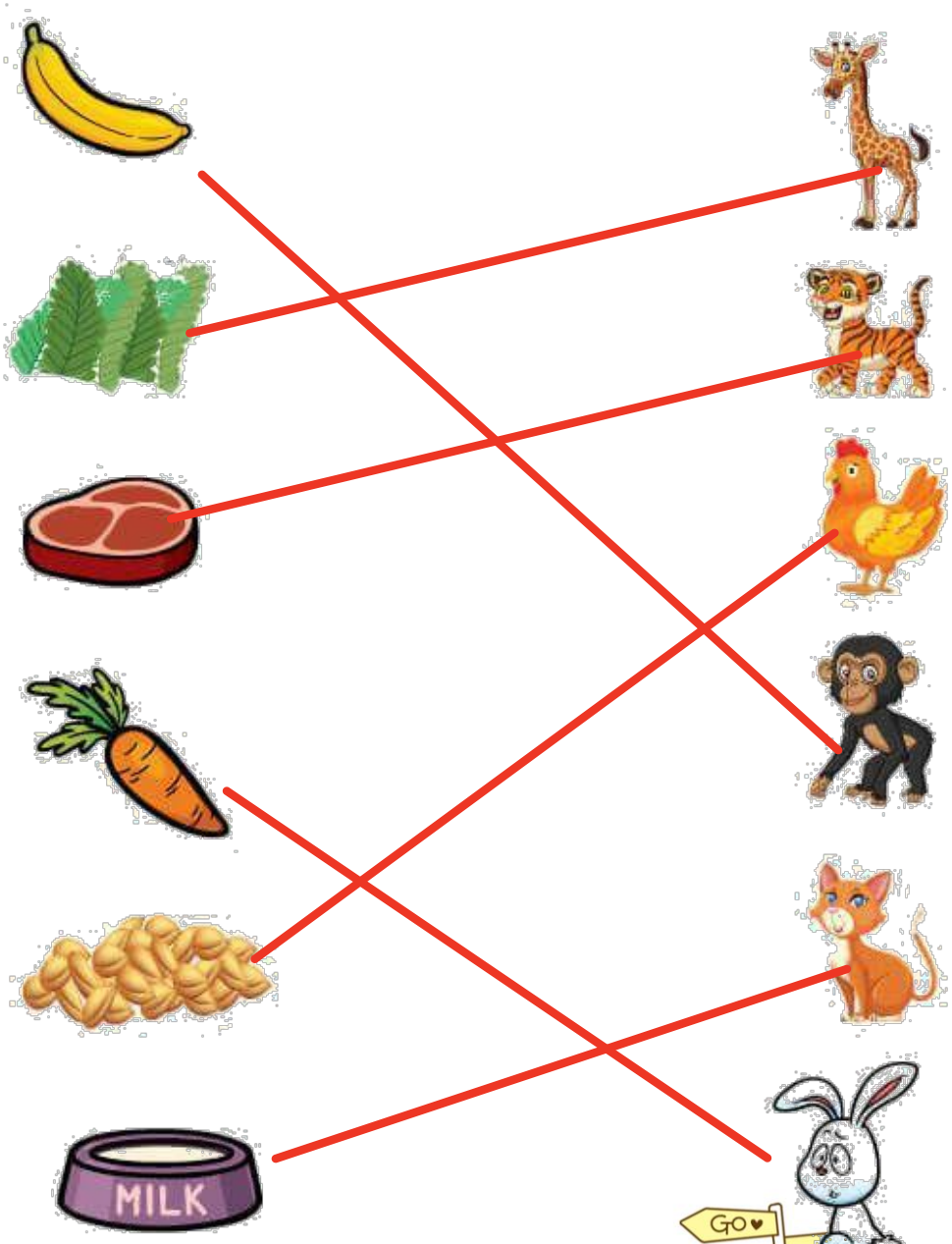

صل كل حيوان بغذائه المناسب :

الفصل الرابع

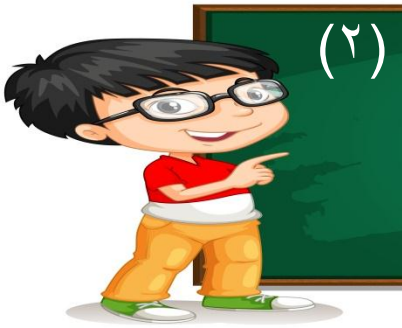

(٢)

الدرس الأول : مواطن على اليابسة ٢

- يقوم بوصف مواطن اليابسة.
- يتعلم أكثر عن مواطن اليابسة المختلفة.

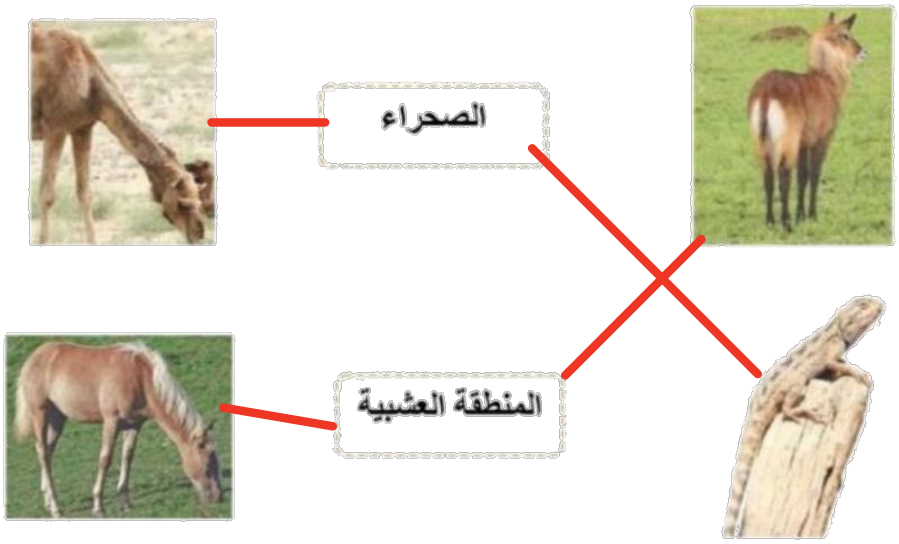

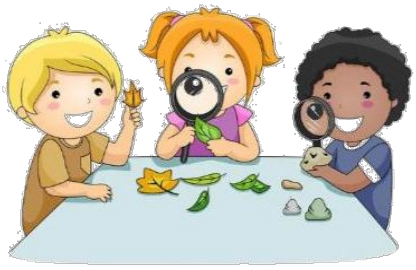

صل كل حيوان بالمنطقة التي يعيش فيها:

صل الحيوانات بأماكن عيشها:

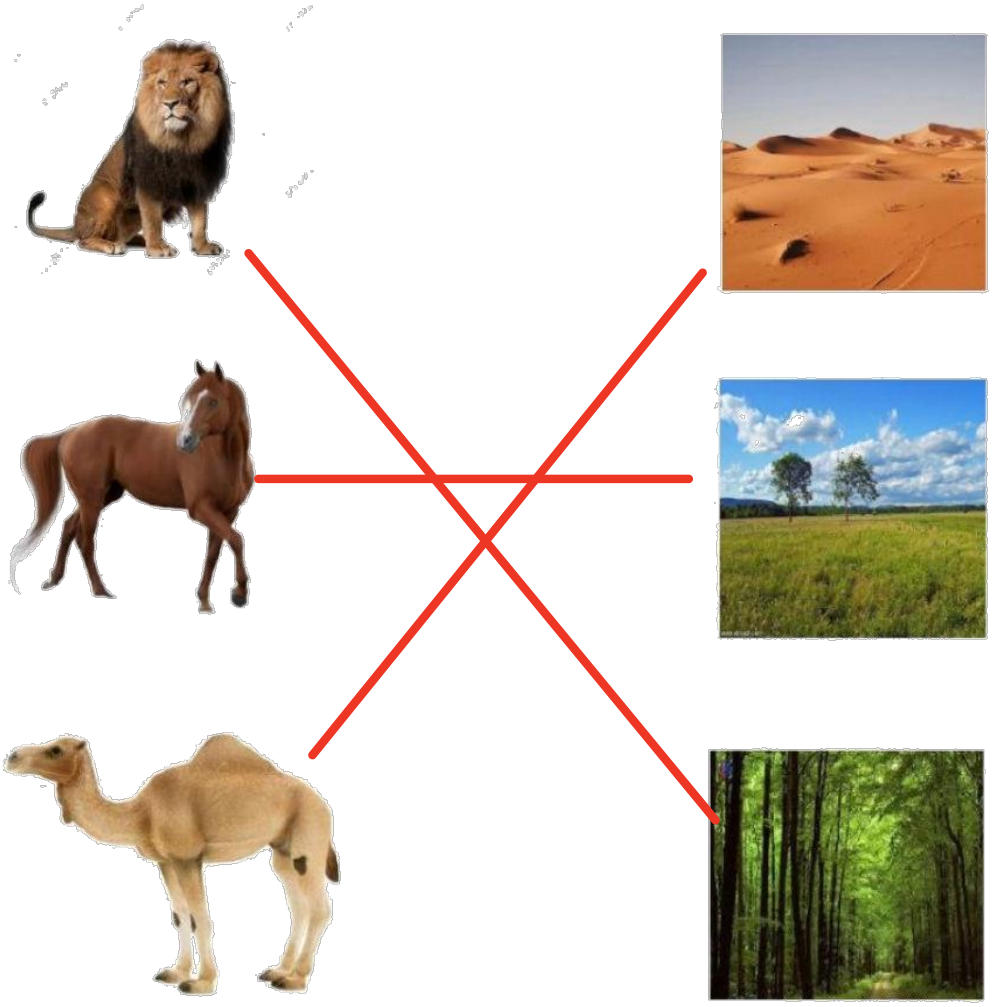