مشروع نماذج // يونس معبدي

مَبَادِئُ فِي الحِسَابْ

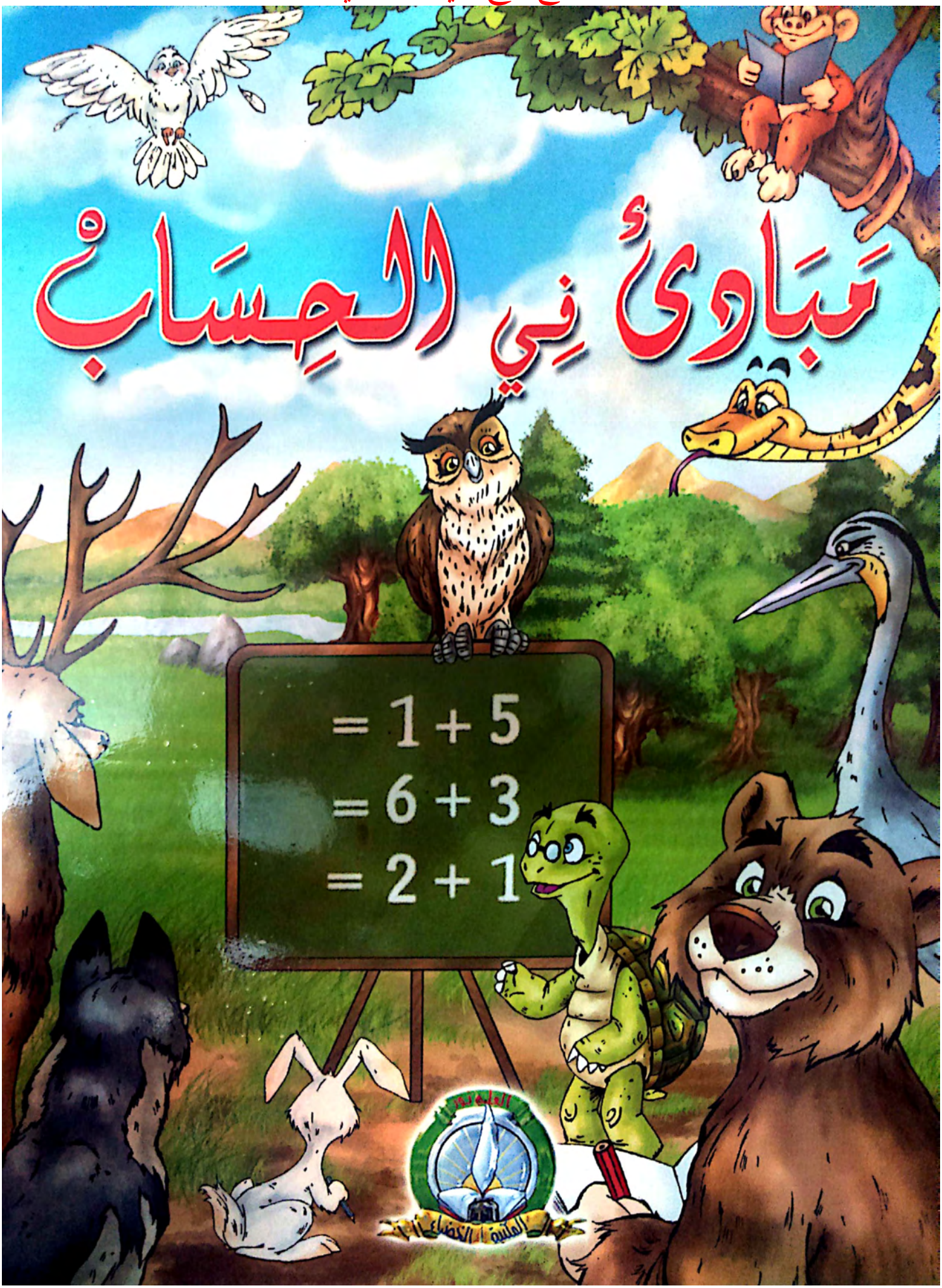

مشروع نماذج // يونس معبدي

فراشة

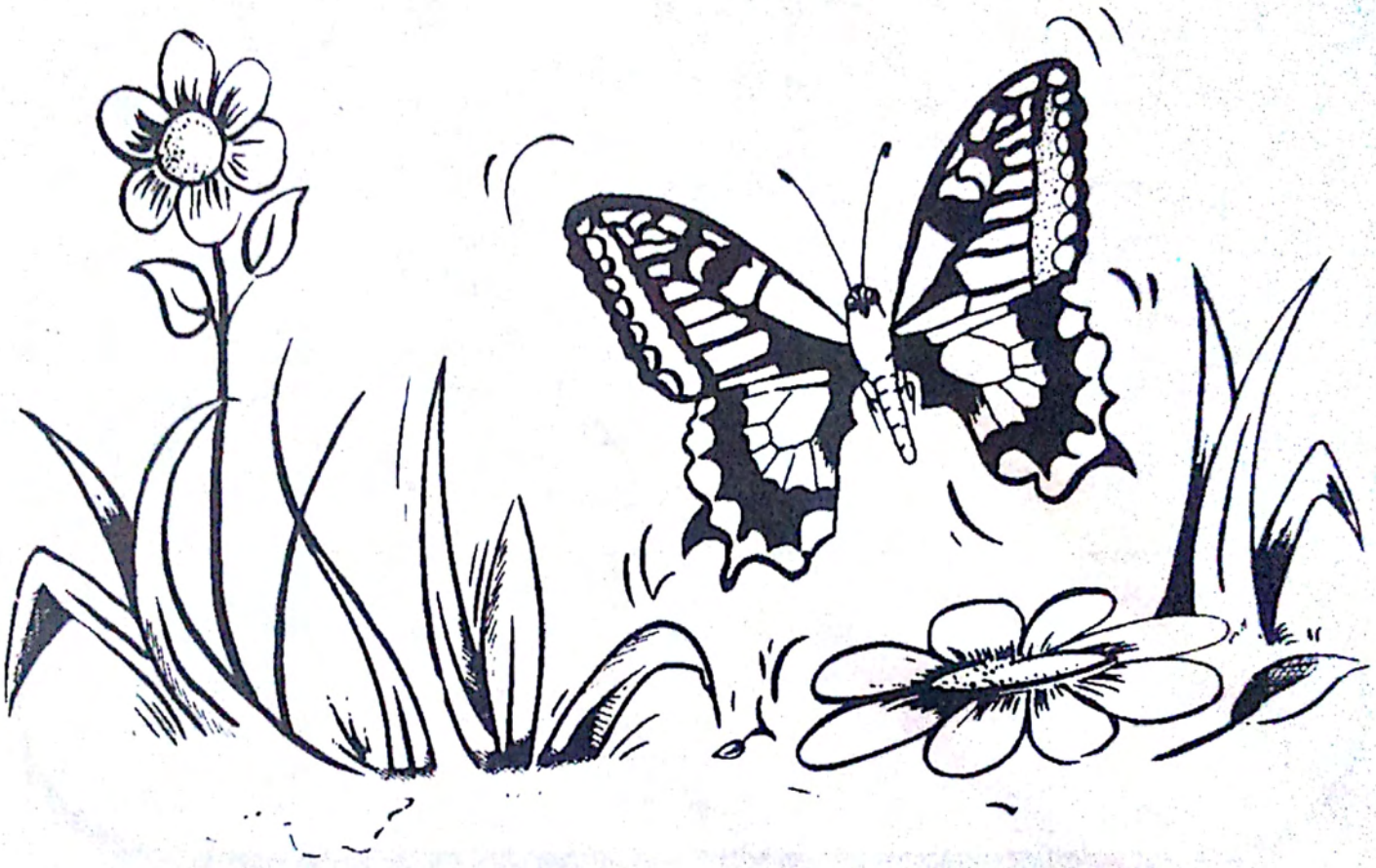

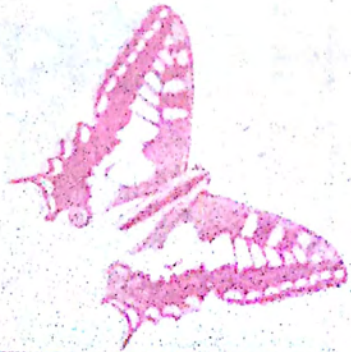

وَاحِدٌ

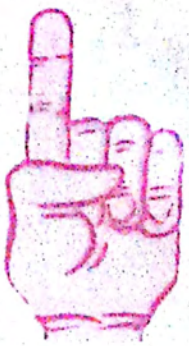

1

عدد الضفادع

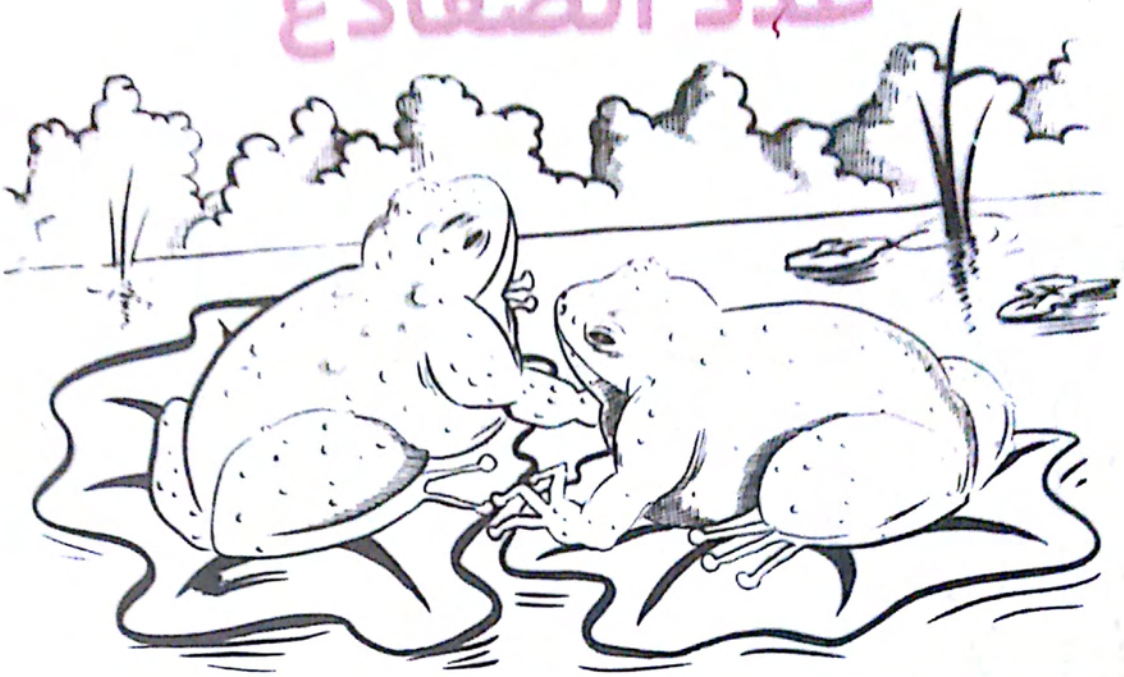

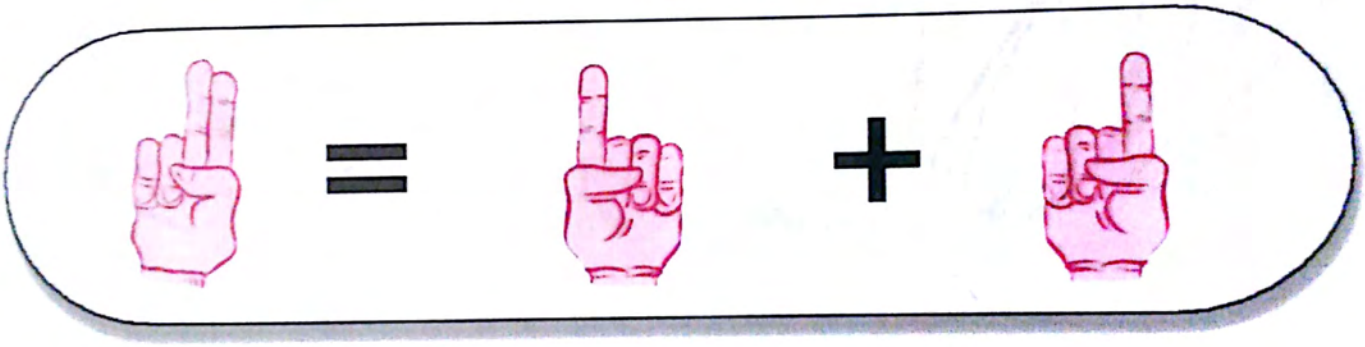

وَاحِدٌ + وَاحِدٌ = إِثْنَانِ

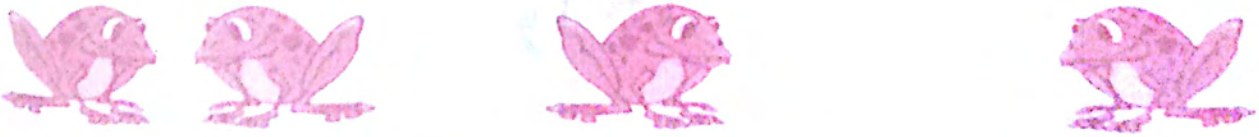

1 + 1 = 2

2

مشروع نماذج // يونس معبدي

عدد الأحصنة

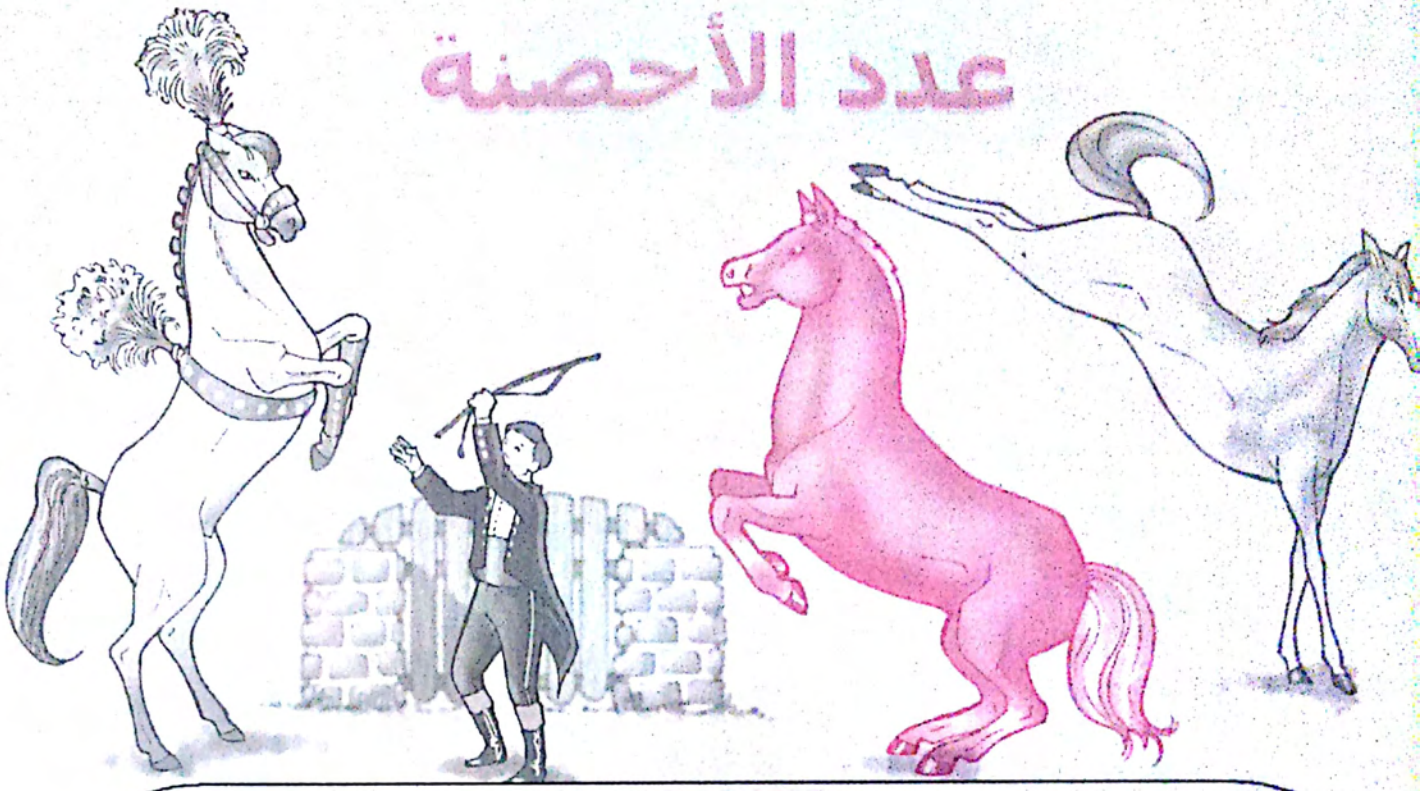

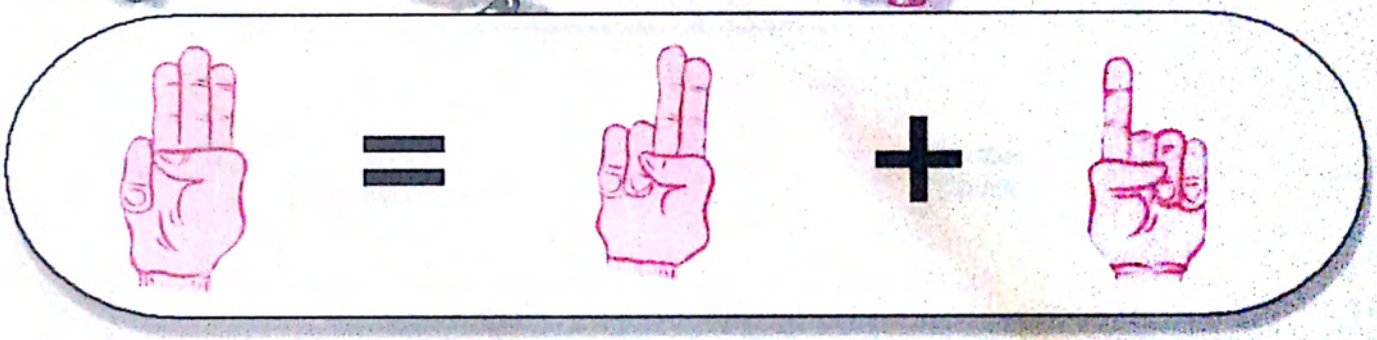

وَاحِدٌ + إِثْنَانِ = ثَلاَثَةٌ

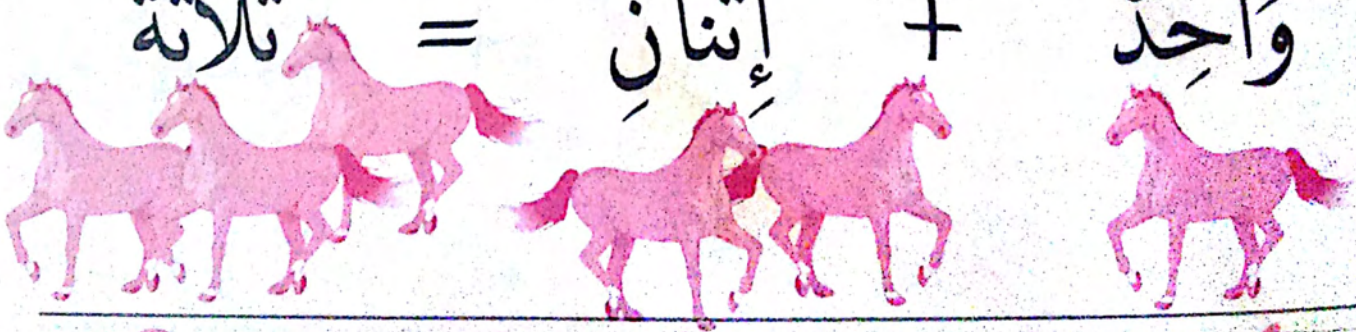

1 + 2 = 3

3

عدد الدجاج

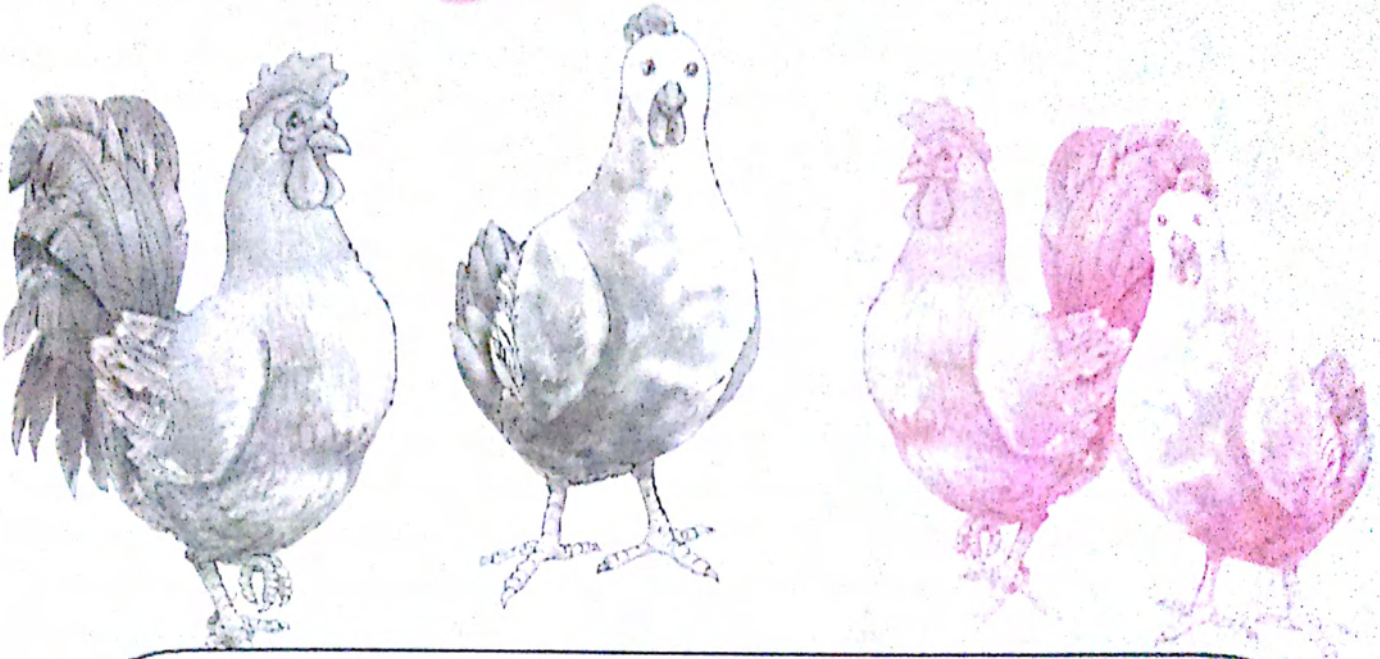

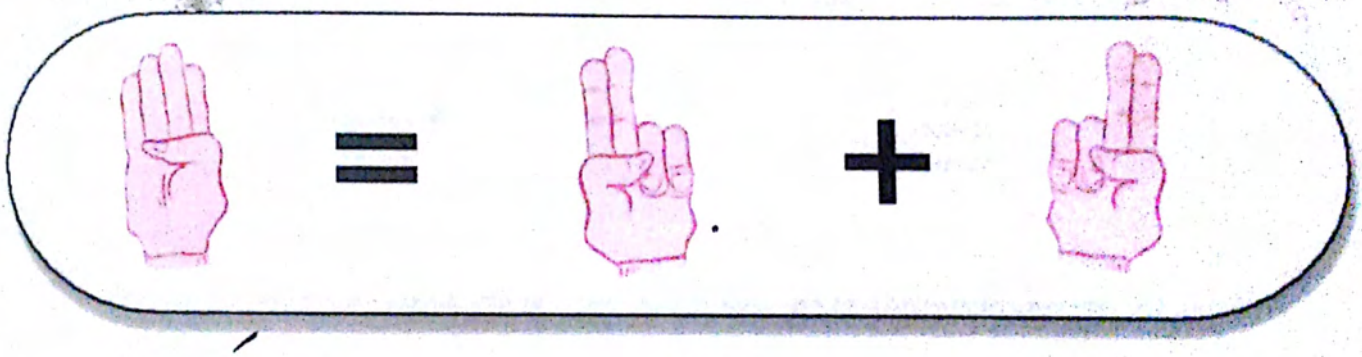

إِثْنَانِ + إِثْنَانِ = أَرْبَعَةٌ

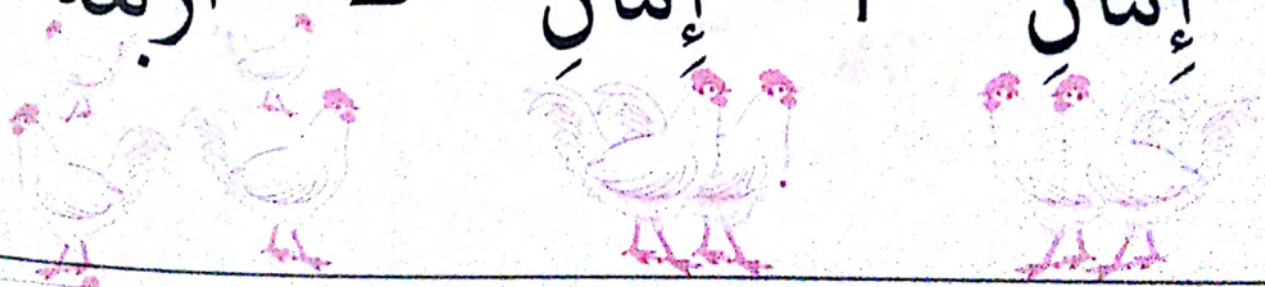

2 + 2 = 4

4

مشروع نماذج // يونس معبدي

عدد الأزهار

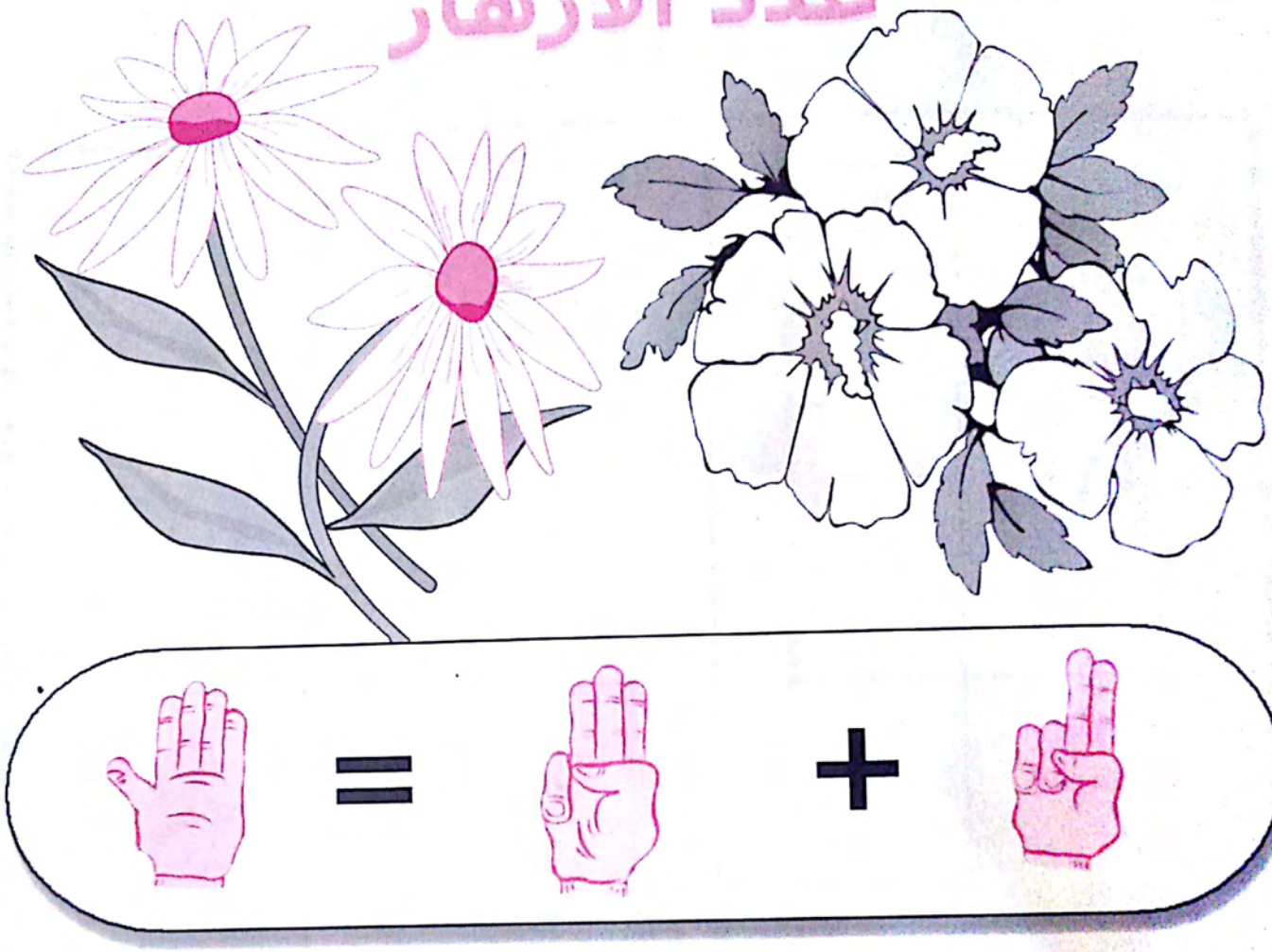

ثَلاَثَةٌ + إِثْنَانِ = خَمْسَةٌ

3 + 2 = 5

5

مشروع نماذج // يونس معبدي

مراجعة من واحد إلى خمسة

وَاحِدٌ	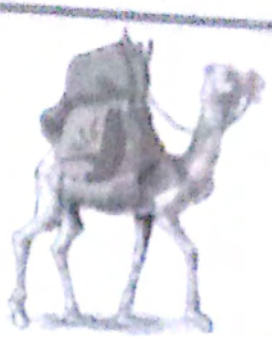
إِثْنَانِ	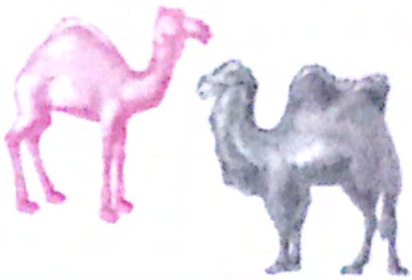
ثَلَاثَةٌ	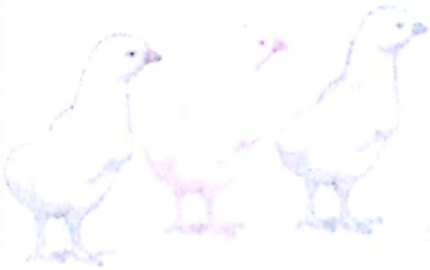
أَرْبَعَةٌ	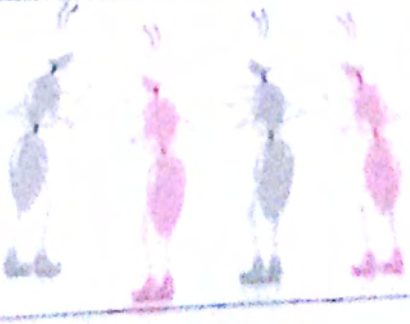
خَمْسَةٌ	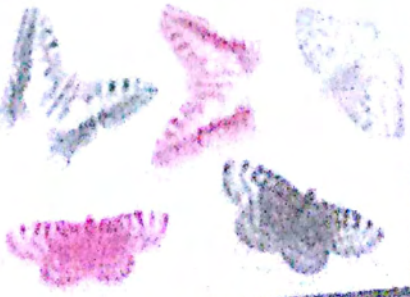

1	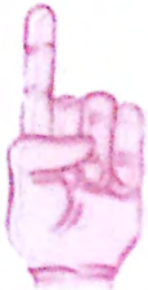
2	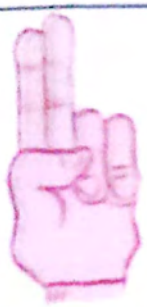
3	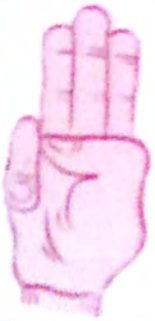
4	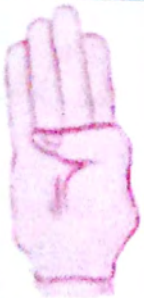
5	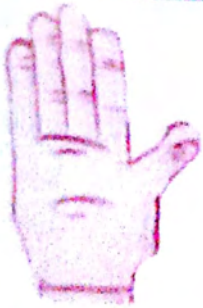

مشروع نماذج // يونس معبدي

تمرين: أكتب العدد المناسب للأصابع والرسومات

وَاحِدٌ	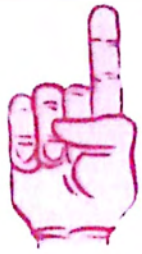	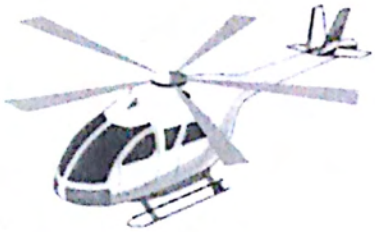
خَمْسَةٌ	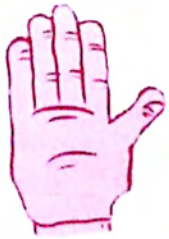	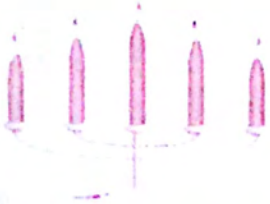
أَرْبَعَةٌ	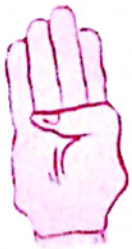	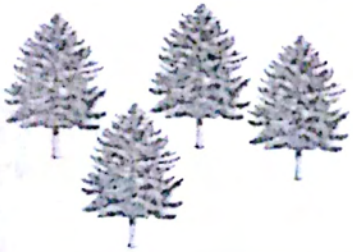
إِثْنَانِ	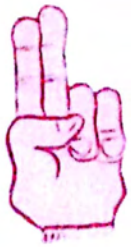	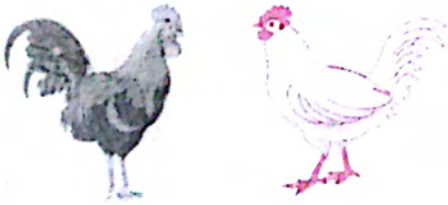
ثَلَاثَةٌ	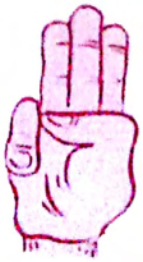	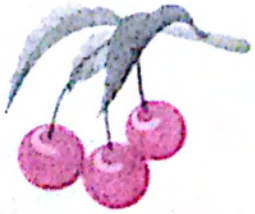

أربط بسهم لكل حيوان وما يناسبه

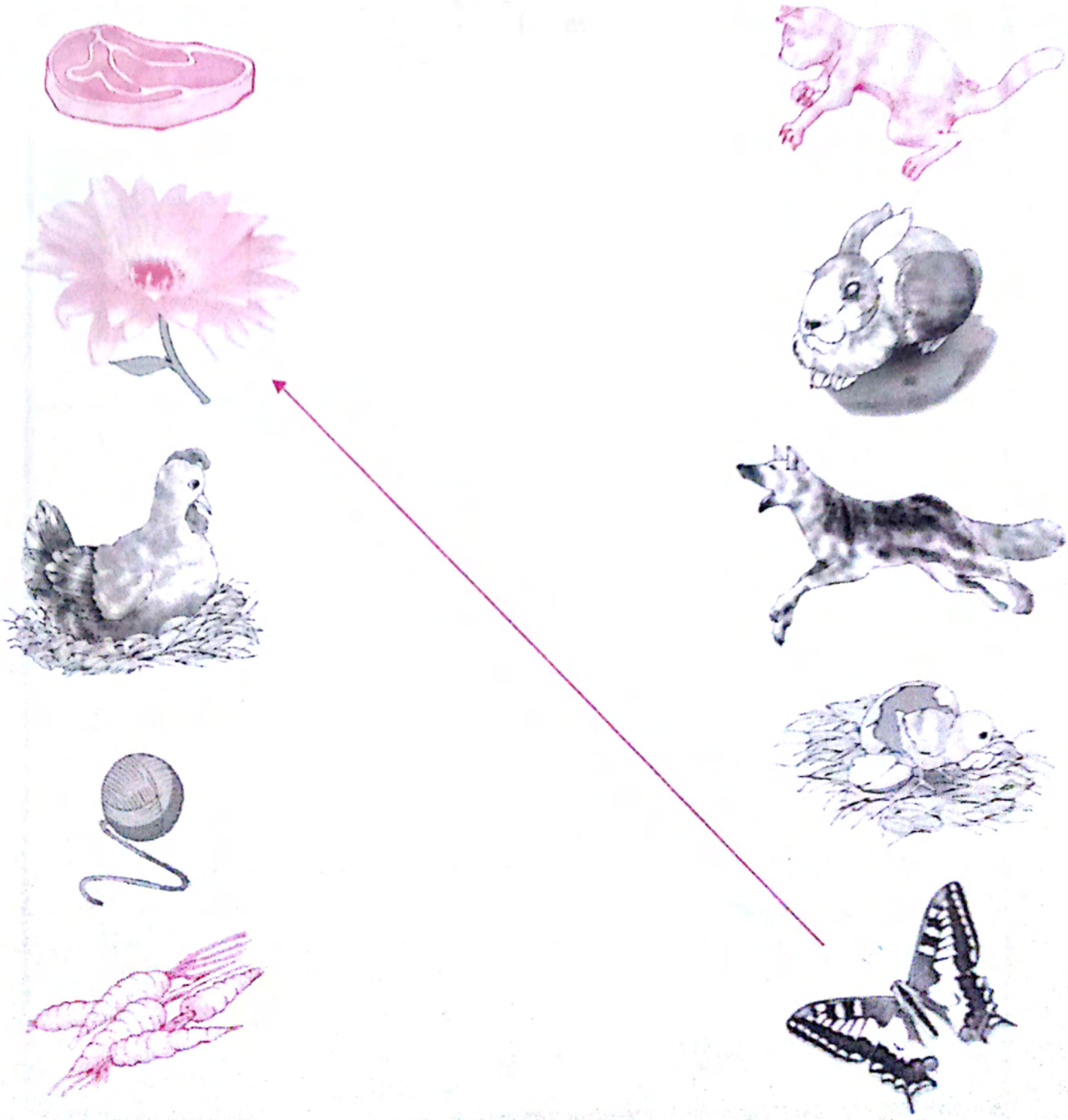

مشروع نماذج // يونس معبدي

عدّ الأصابع وصلها بالرسومات المناسبة

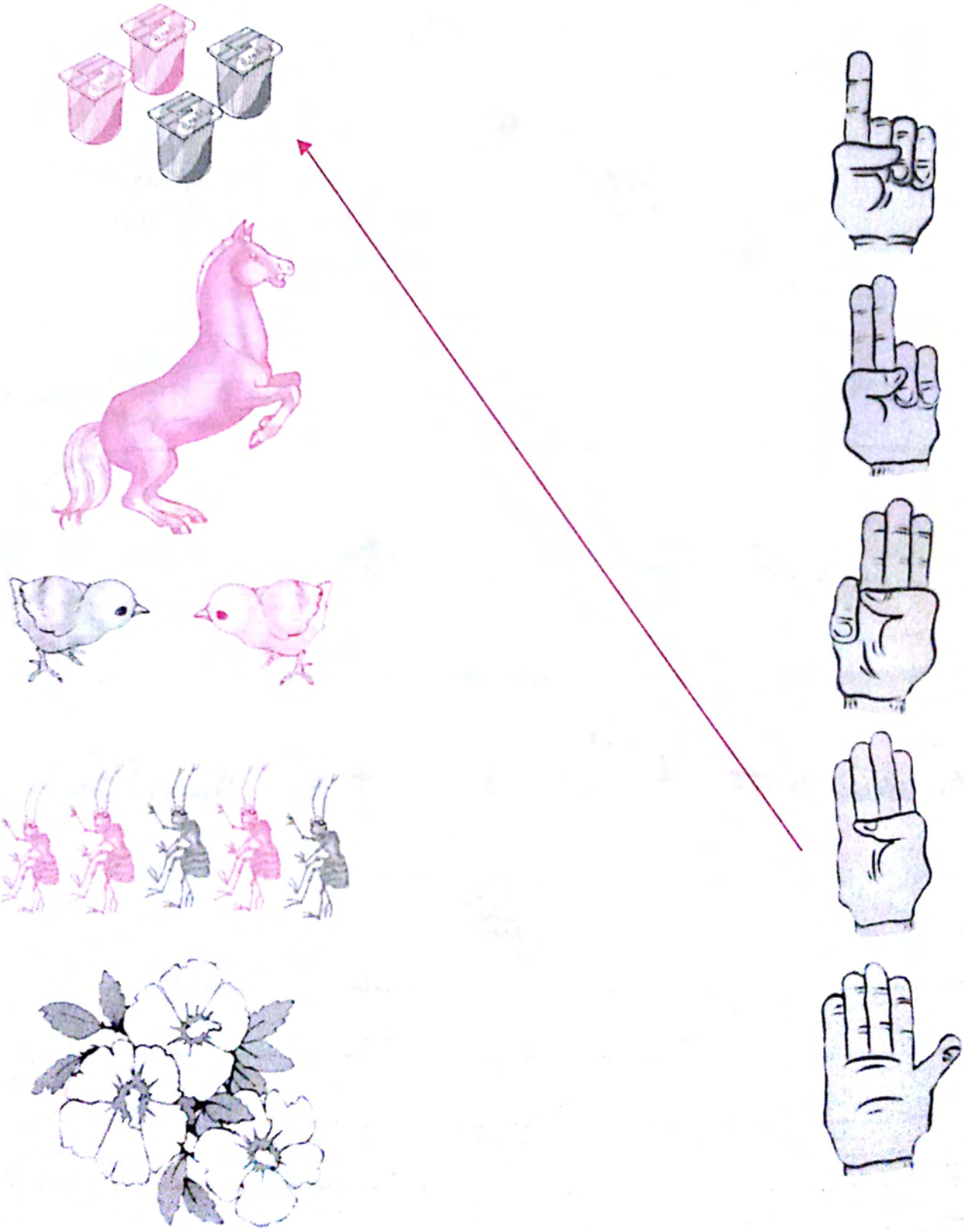

مشروع نماذج // يونس معبدي

عدد السّلاحف

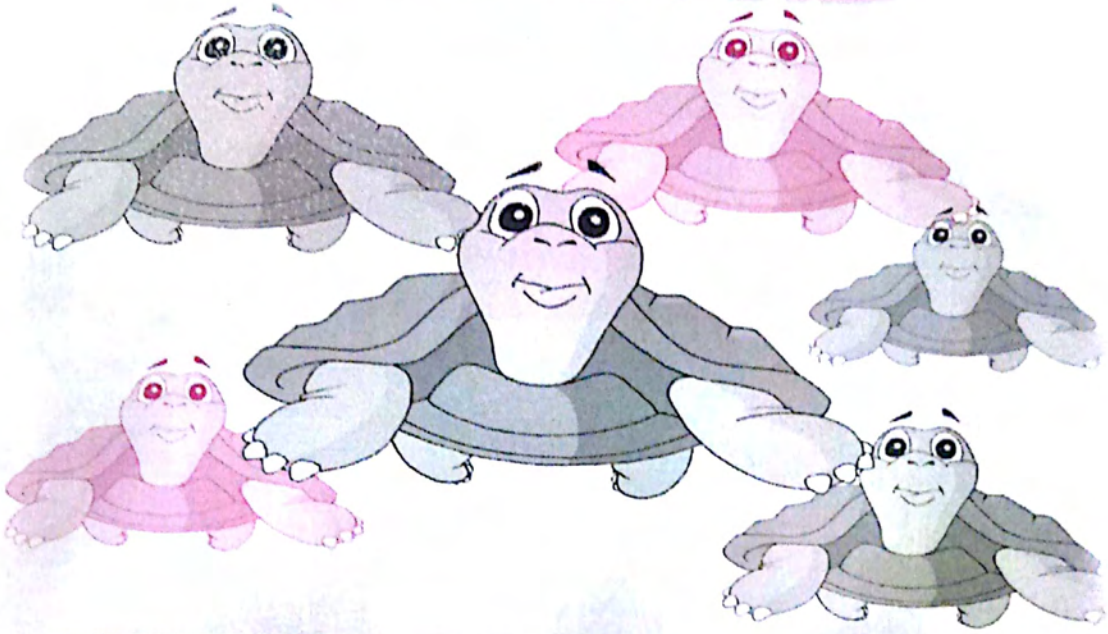

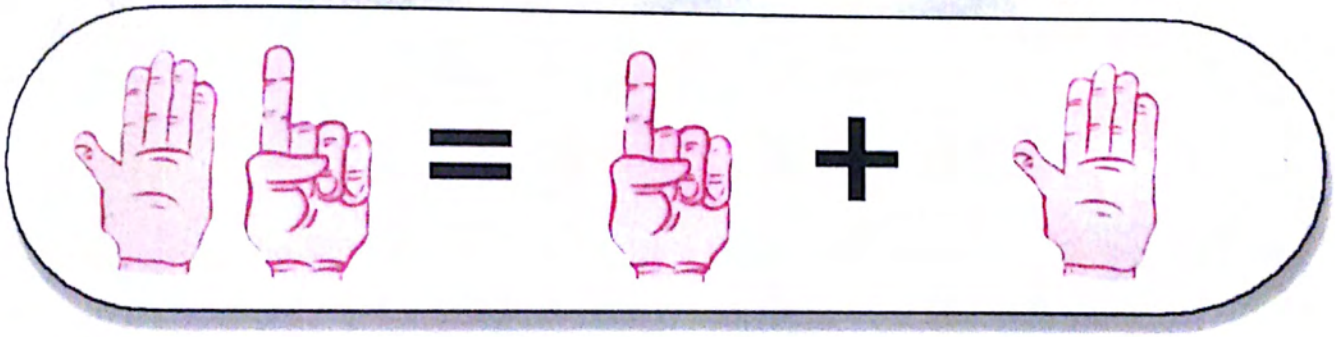

خَمْسَةٌ + وَاحِدٌ = سِتَّةٌ

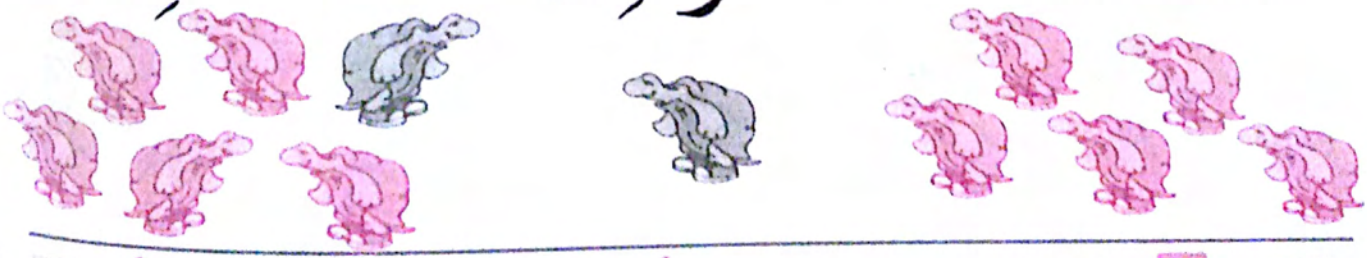

5 + 1 = 6

6

عدد الأسماك

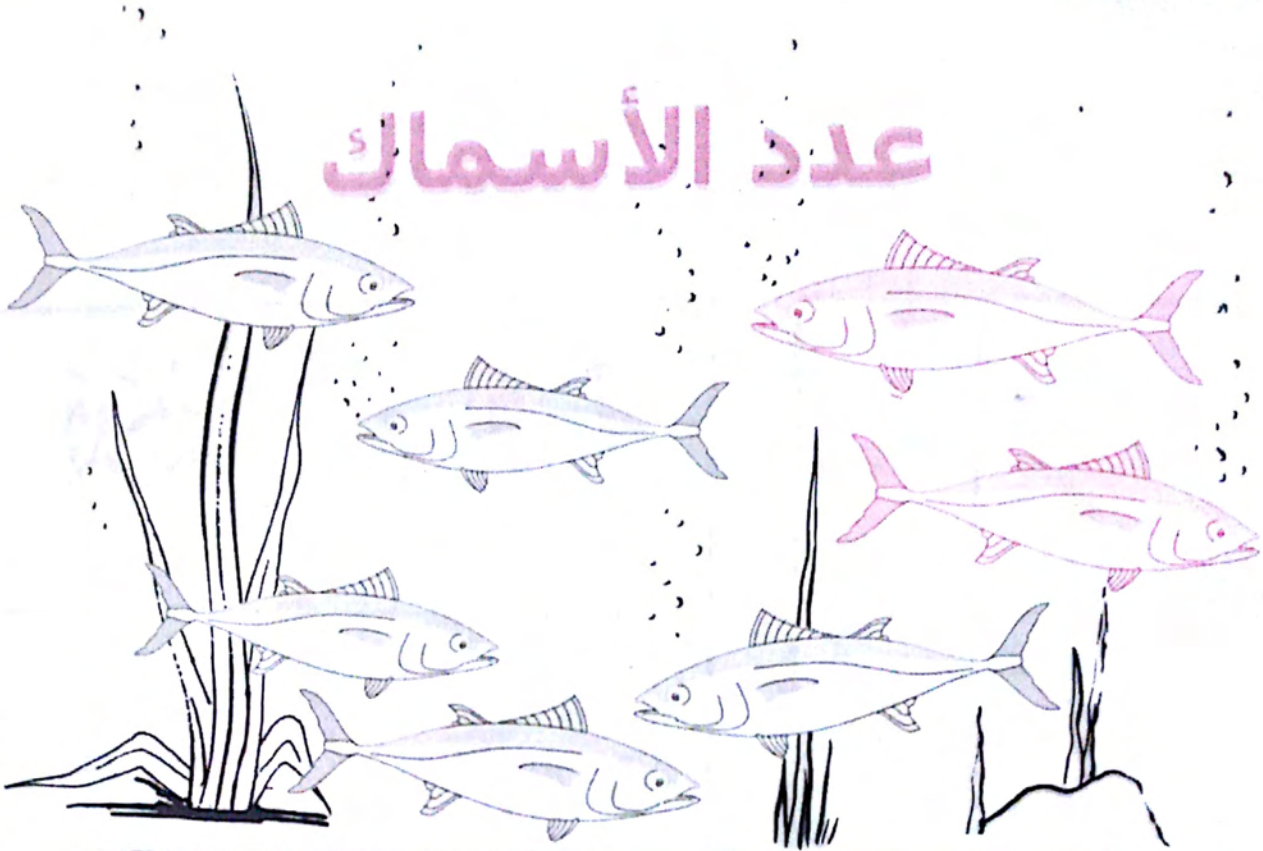

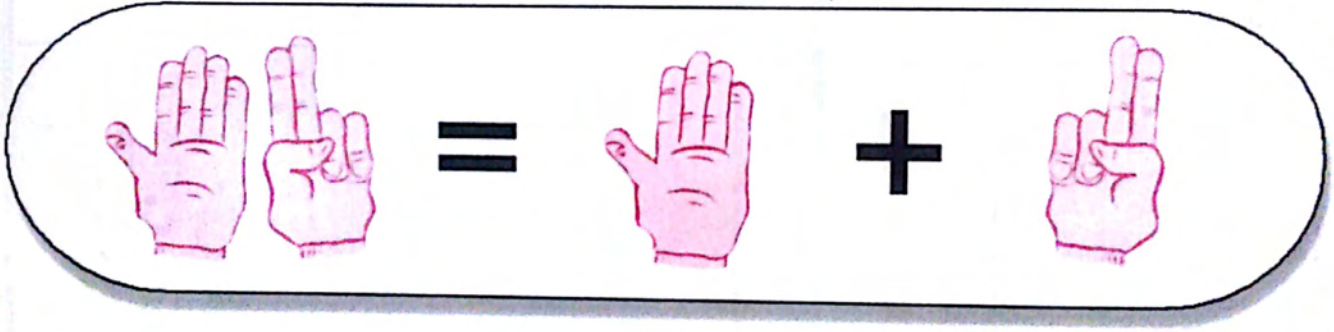

خَمْسَةٌ + إِثْنَانِ = سَبْعَةٌ

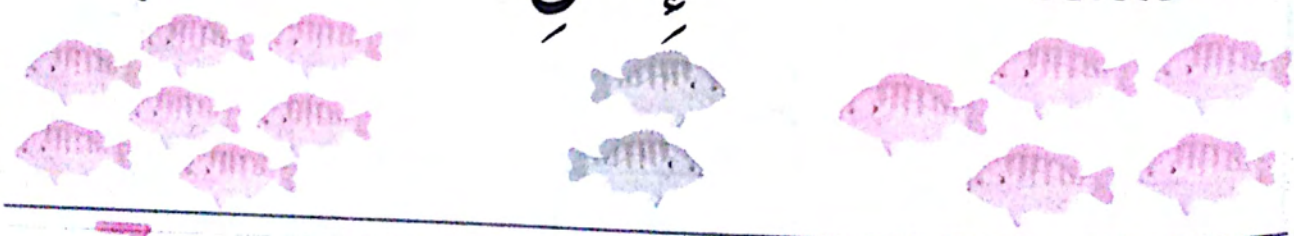

5 + 2 = 7

7

مشروع نماذج // يونس معبدي

تمرين: أحسب الأصابع والرسومات ثم أكتب العدد المناسب

ثَلاَثَةٌ	.....
سِتَّةٌ	.....
إِثْنَانِ	.....
أَرْبَعَةٌ	.....
وَاحِدٌ	.....

مشروع نماذج // يونس معبدي

عدد الكرات

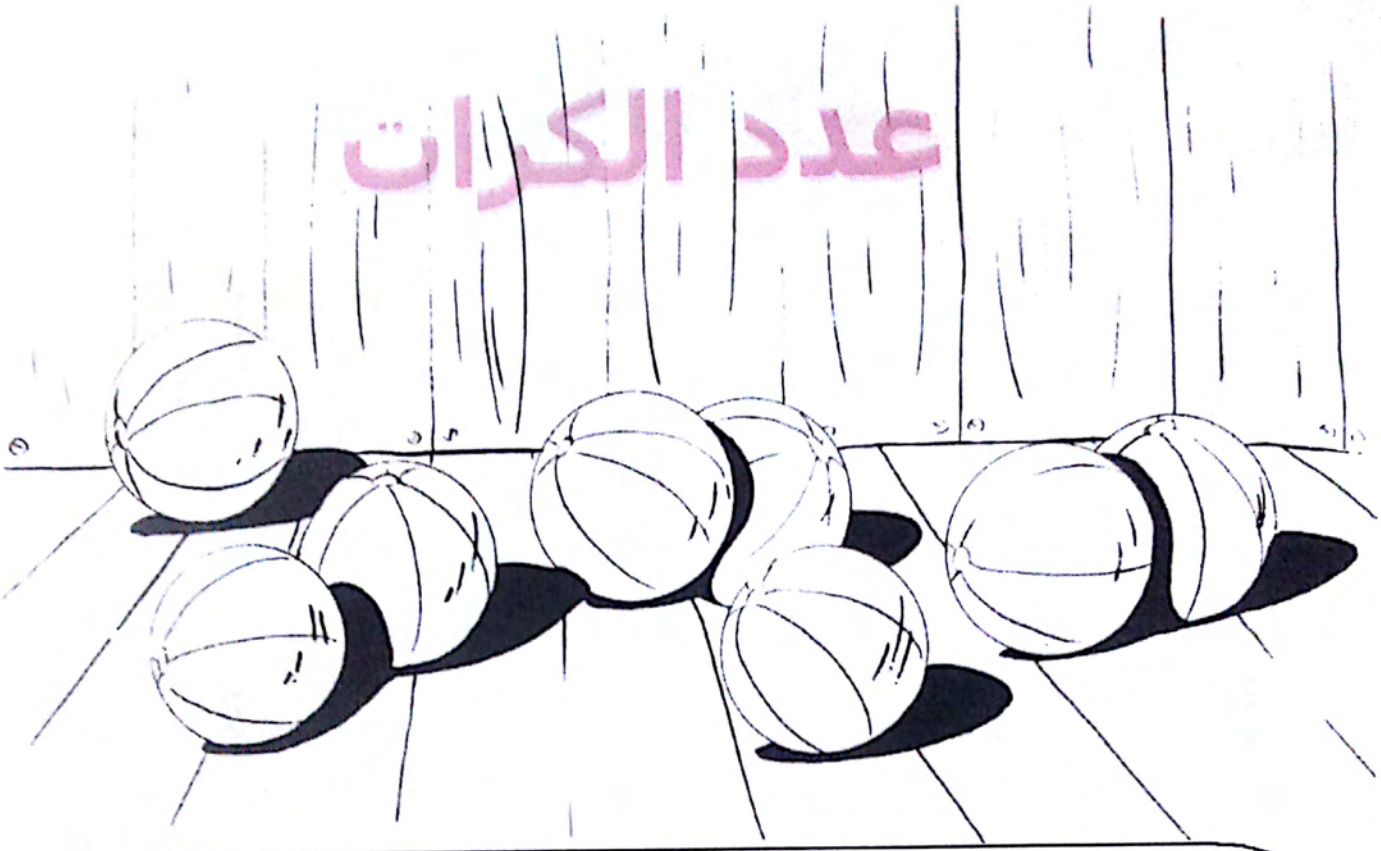

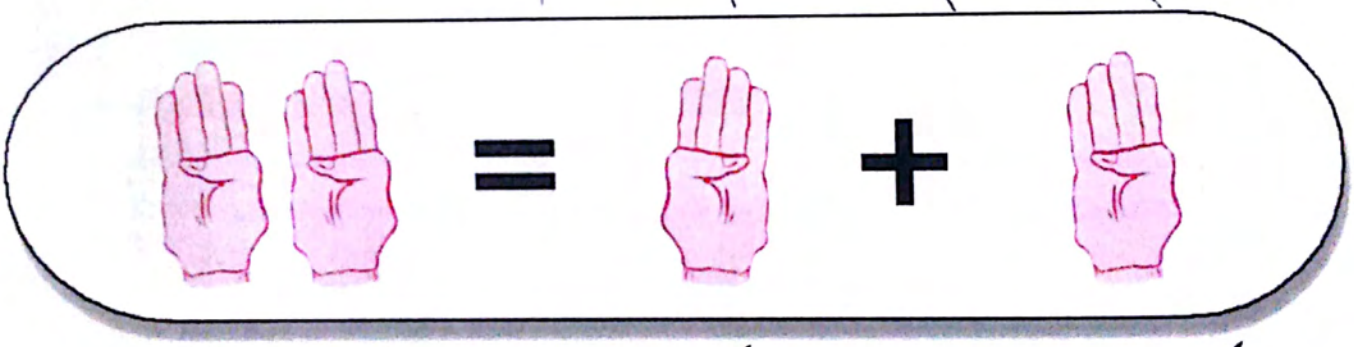

أَرْبَعَةٌ + أَرْبَعَةٌ = ثَمَانِيَةٌ

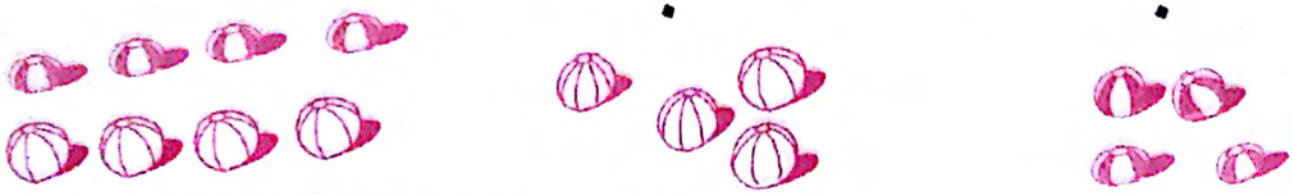

4 + 4 = 8

8

عدّ الأصابع وصلها بالعدد المناسب

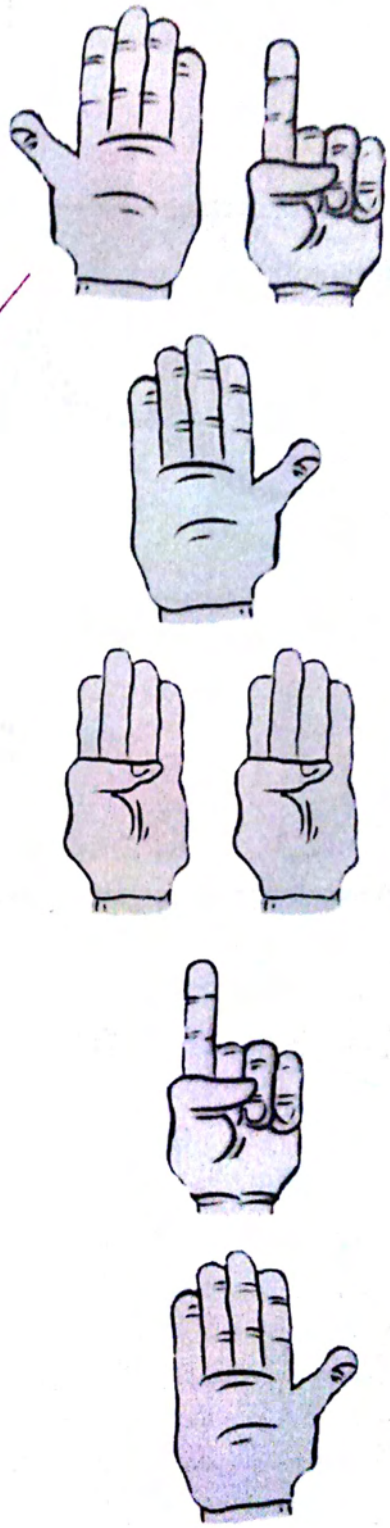

8

1

7

6

5

مشروع نماذج // يونس معبدي

عدد الأقلام

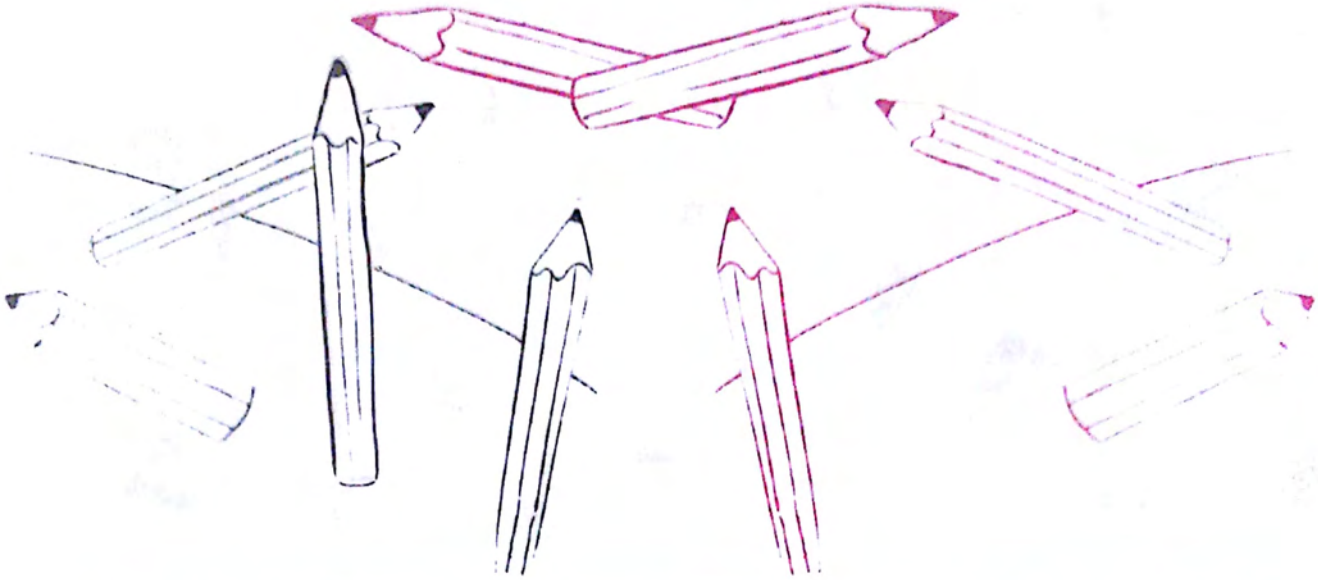

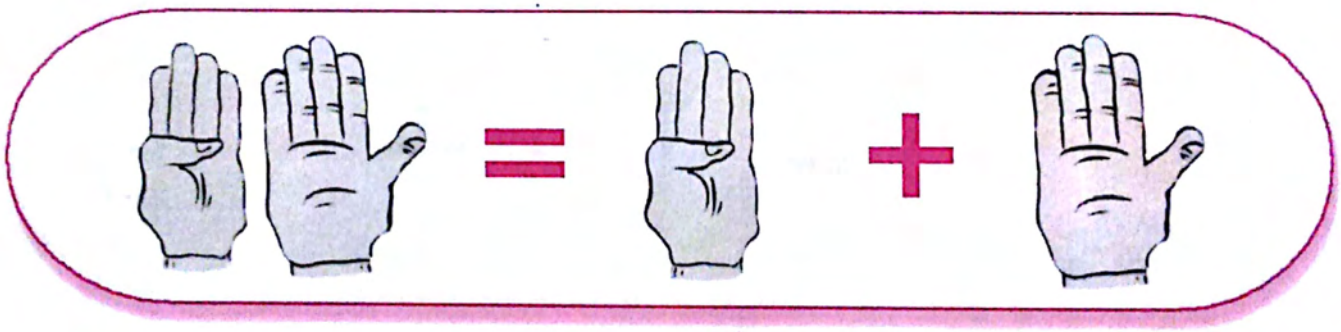

خَمْسَةٌ + أَرْبَعَةٌ = تِسْعَةٌ

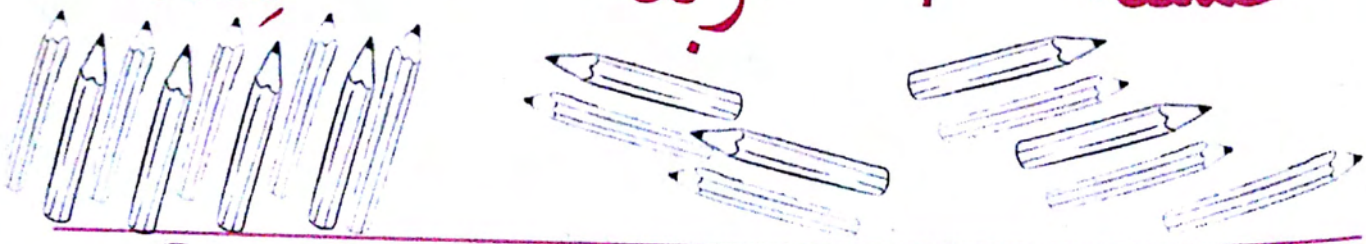

5 + 4 = 9

9

مشروع نماذج // يونس معبدي

عدد الشموع

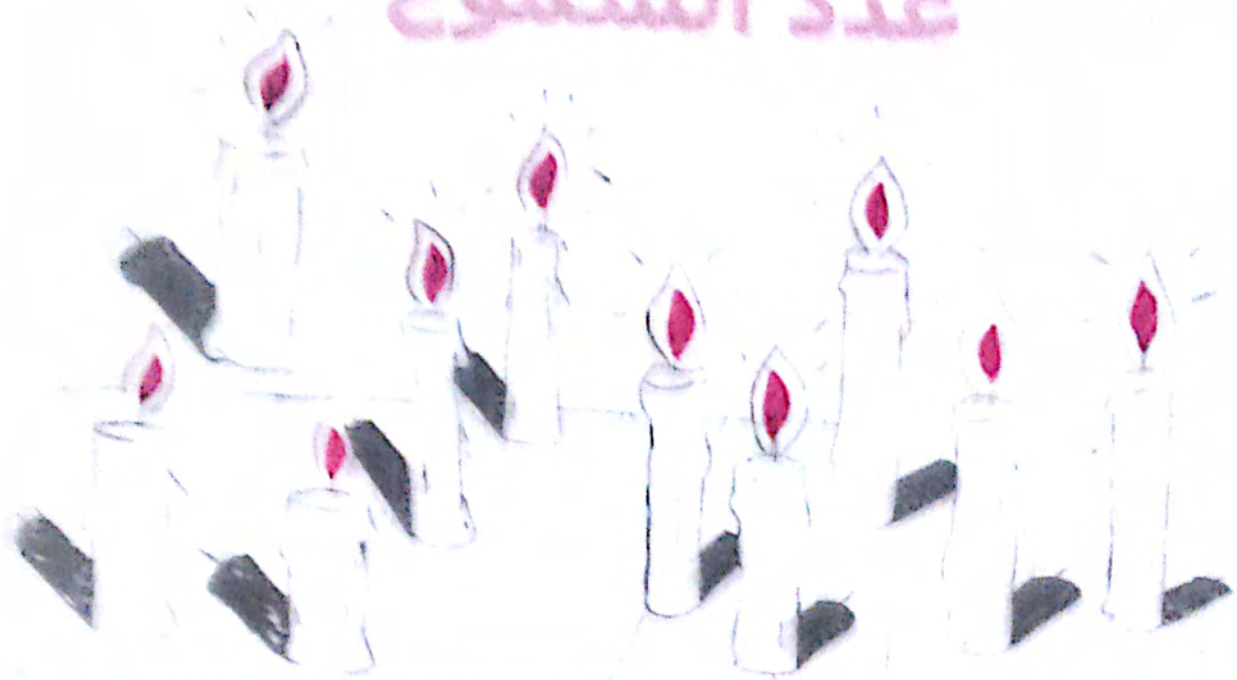

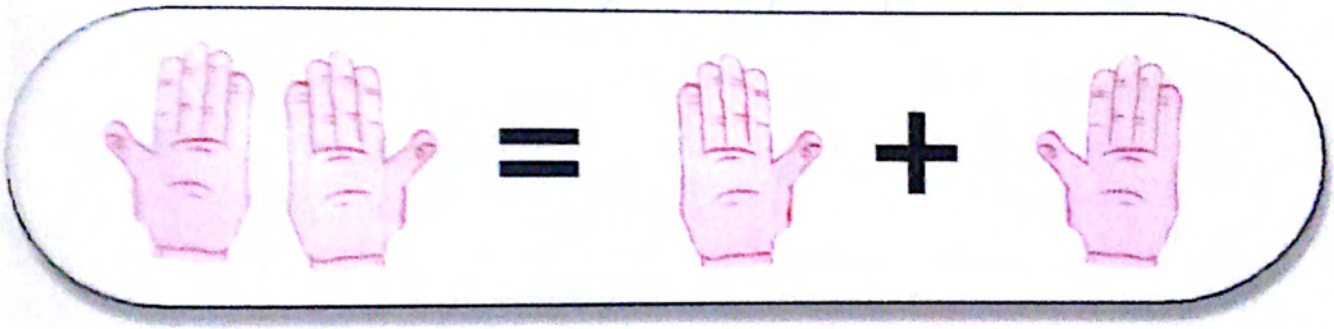

خَمْسَةٌ + خَمْسَةٌ = عَشَرَةٌ

5 + 5 = 10

10

مشروع نماذج // يونس معبدي

عدّ الأصابع وصلها بالعدد المناسب

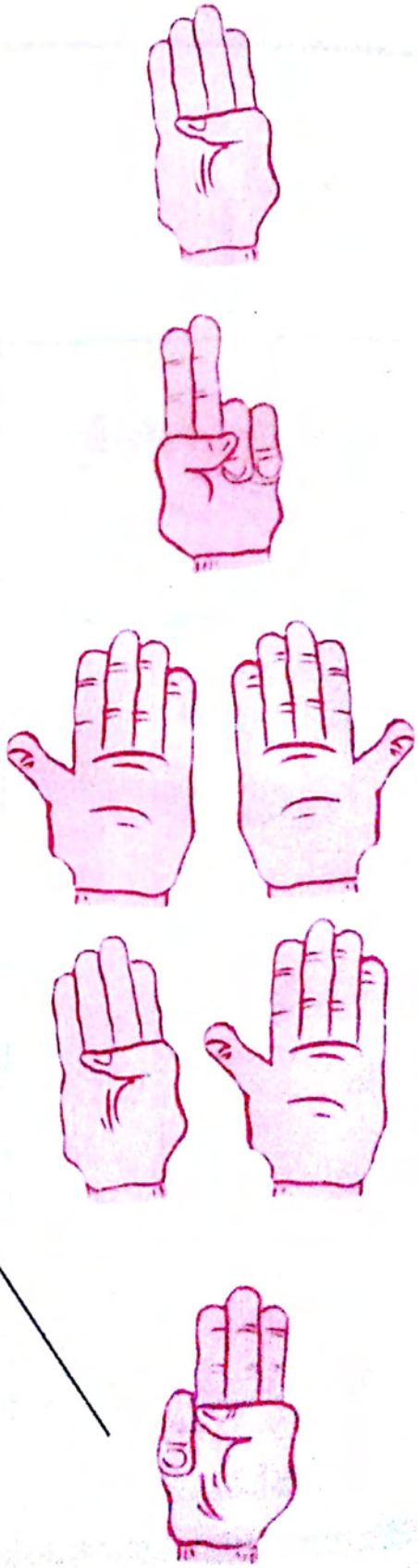

3

4

9

2

10

مشروع نماذج // يونس معبدي

تمرين: عدّ الأصابع والأزهار ثم أكتب داخل الدائرة العدد المناسب

وَاحِدٌ	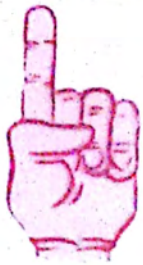	.....	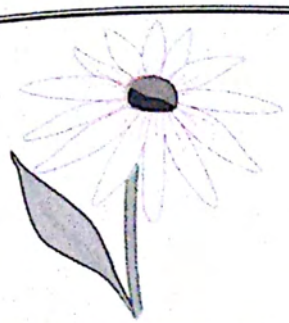
سِتَّةٌ	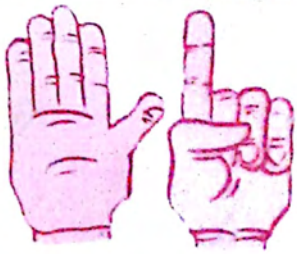	.....	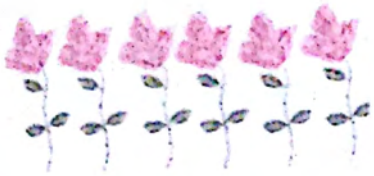
خَمْسَةٌ	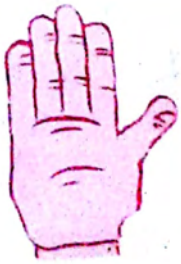	.....	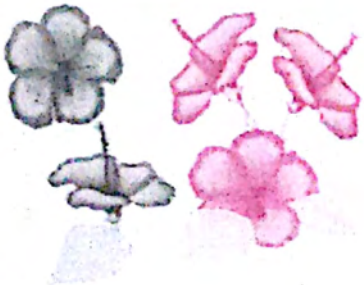
تِسْعَةٌ	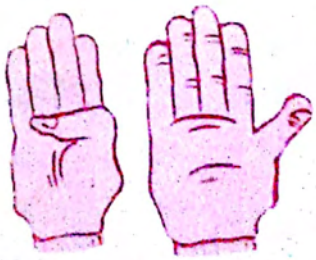	.....	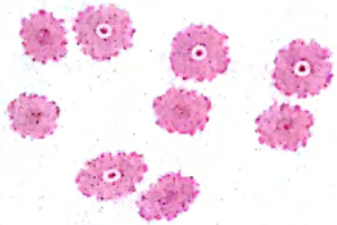
ثَلاثَةٌ	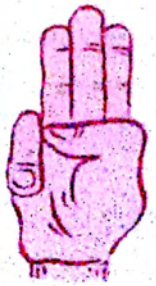	.....	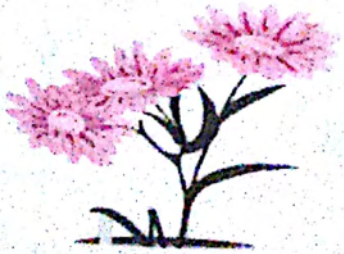

مشروع نماذج // يونس معبدي

تمرين: أحسب الأصابع والرسومات ثم أكتب العدد المناسب

سِتّةٌ	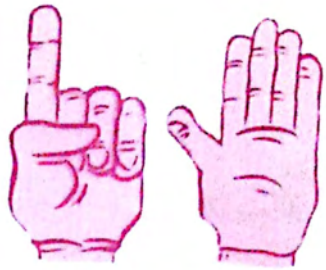	.....	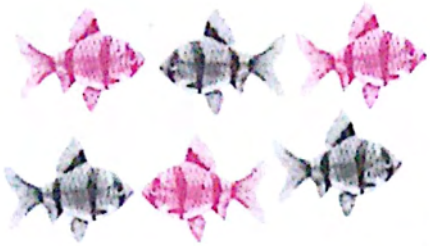
سَبْعَةٌ	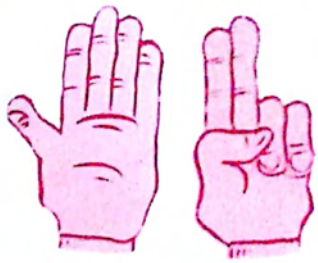	.....	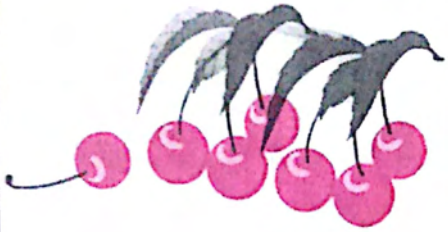
ثَمانِيَةٌ	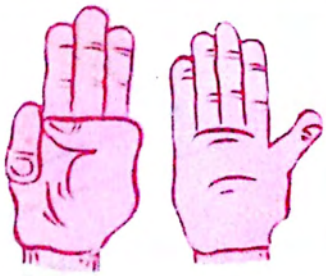	.....	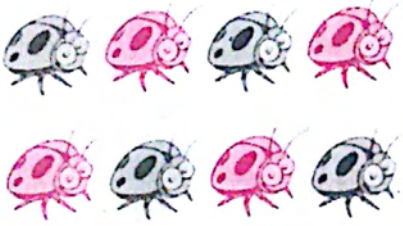
تِسْعَةٌ	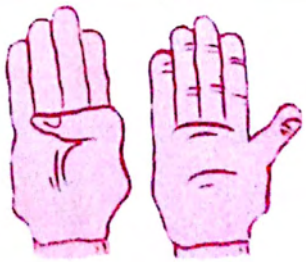	.....	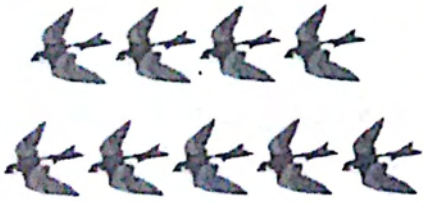
عَشَرَةٌ	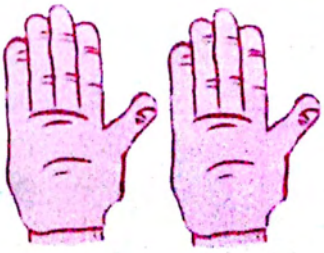	.....	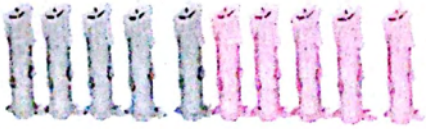

مشروع نماذج // يونس معبدي

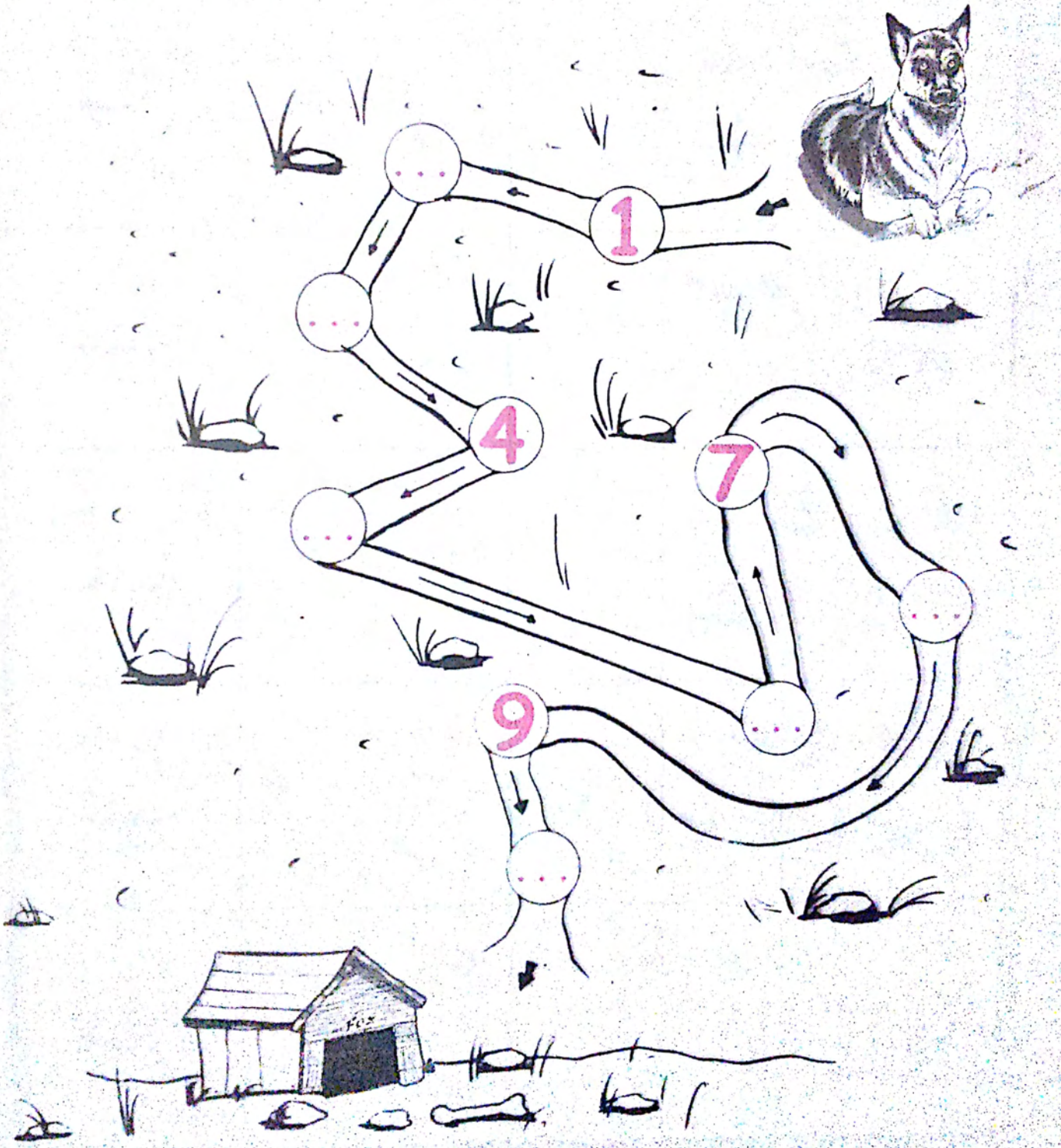

المتاهة: هذا الكلب يريد الوصول إلى بيته ليأكل، ساعده باتباع الأرقام

مشروع نماذج // يونس معبدي

عدّ الأصابع والرسومات ثم أكتب العدد المناسب

ثَمَانِيَةٌ	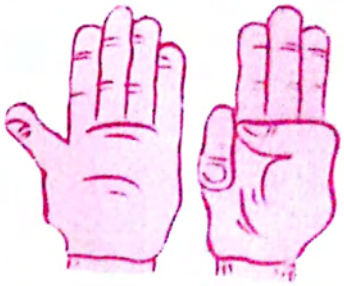	.....	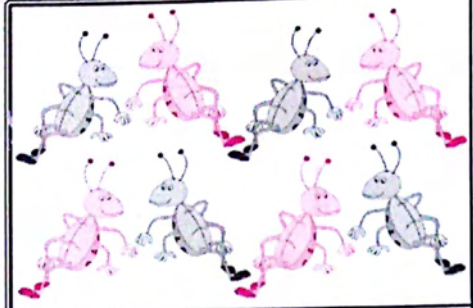
تِسْعَةٌ	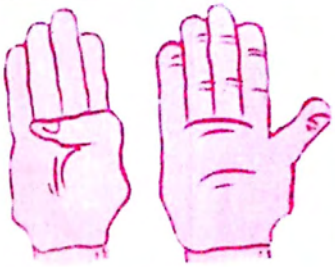	.....	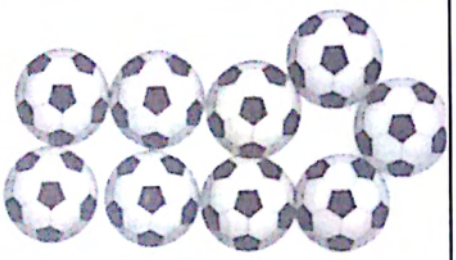
خَمْسَةٌ	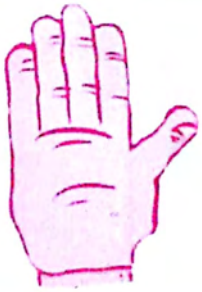	.....	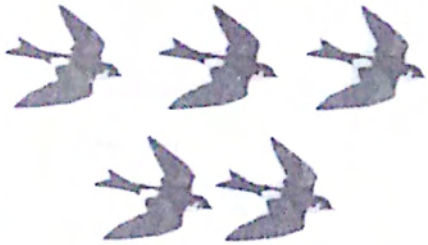
إِثْنَانِ	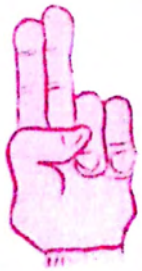	.....	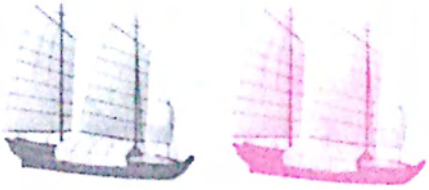
ثَلَاثَةٌ	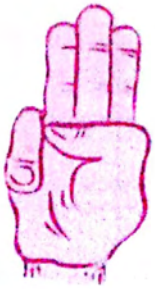	.....	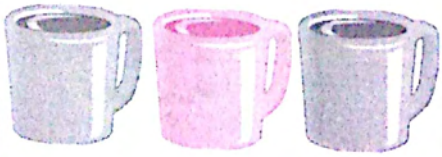

مشروع نماذج // يونس معبدي

عدّ الأصابع والرسومات ثم أكتب العدد المناسب

أَرْبَعَةٌ		.....	
إِثْنَانِ		.....	
سَبْعَةٌ		.....	
عَشَرَةٌ		.....	
ثَمَانِيَةٌ		.....	

مشروع نماذج // يونس معبدي

عدد البالونات

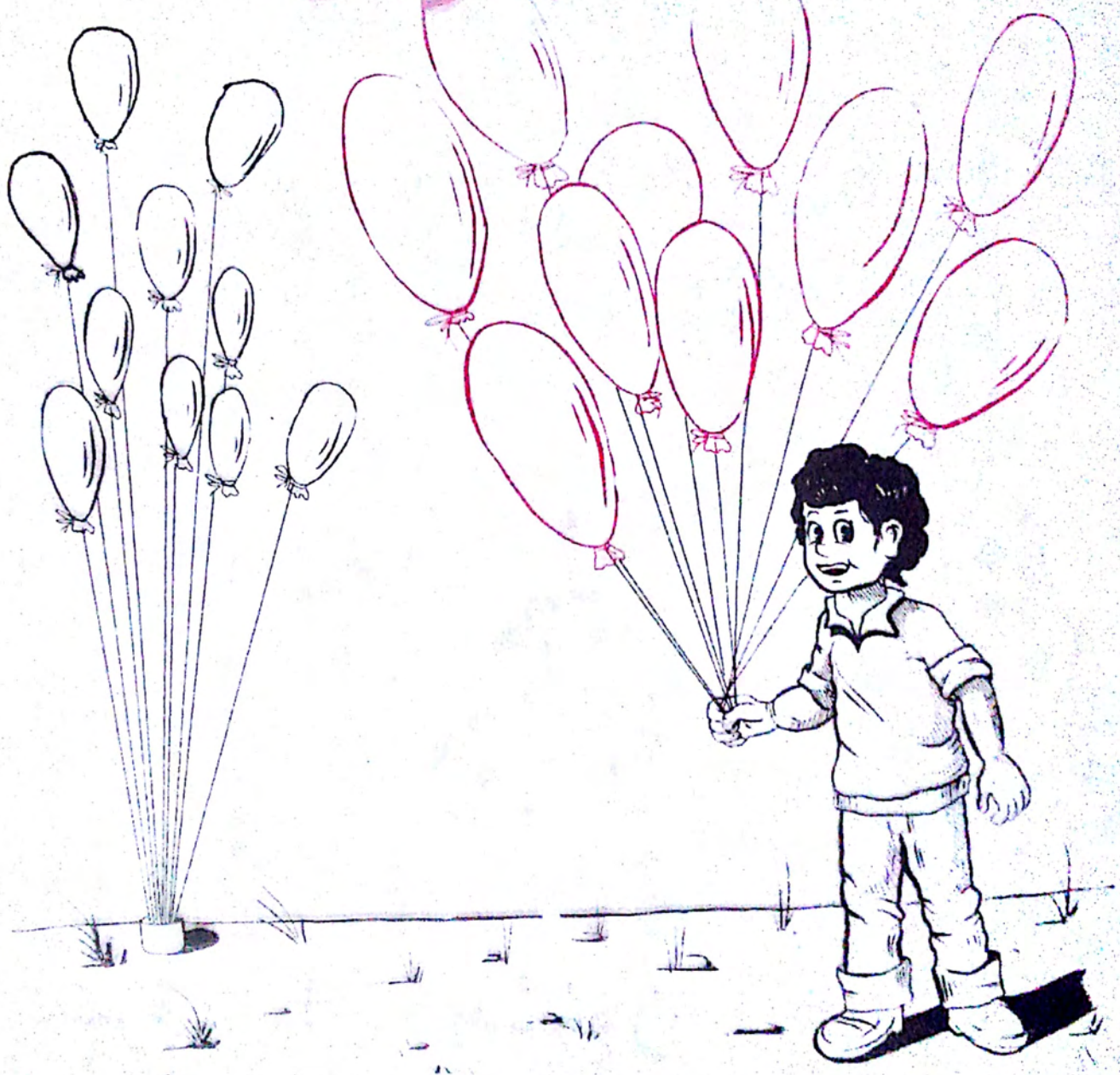

عَشَرَةٌ + عَشَرَةٌ = عِشْرُونَ

10 + 10 = 20

20

مشروع نماذج // يونس معبدي

عدد الكرات

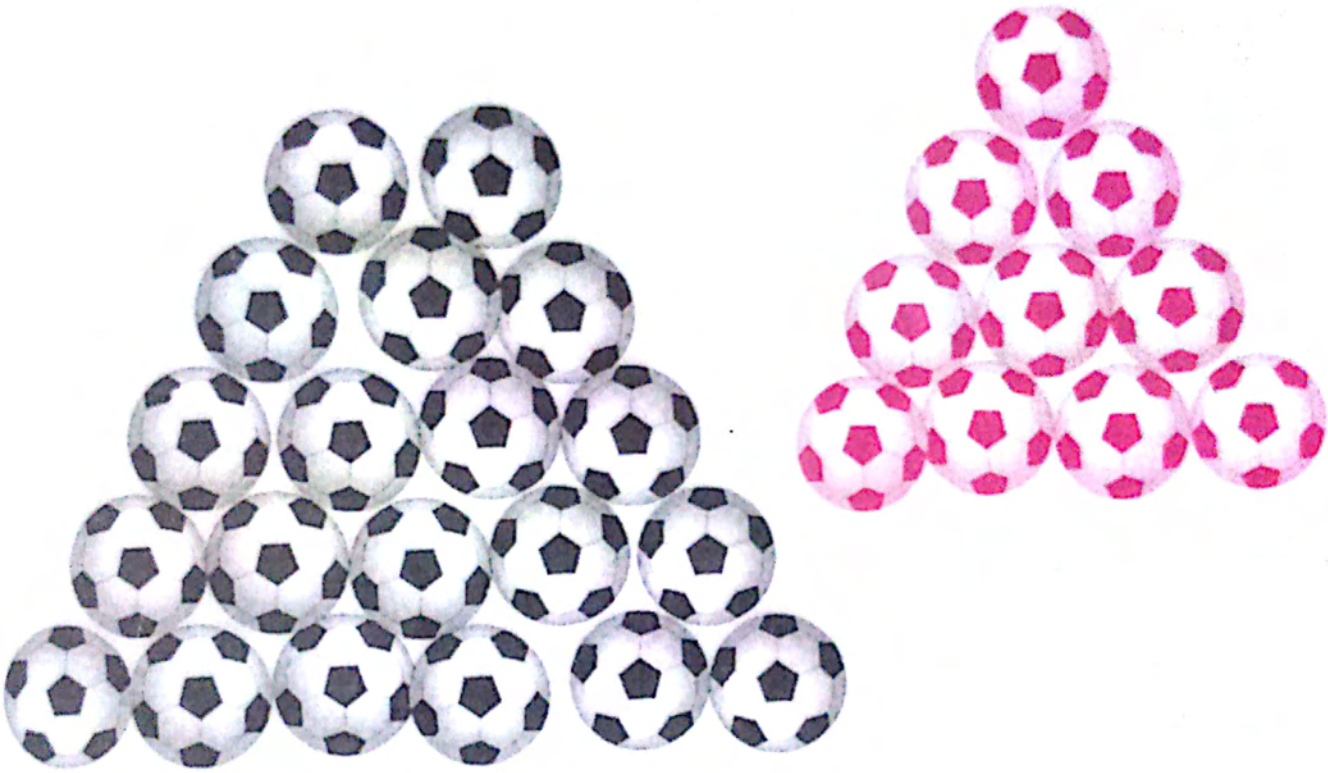

عَشَرَةٌ + عِشْرُونَ = ثَلاثُونَ

10 + 20 = 30

30

مشروع نماذج // يونس معبدي

عدد الأقلام

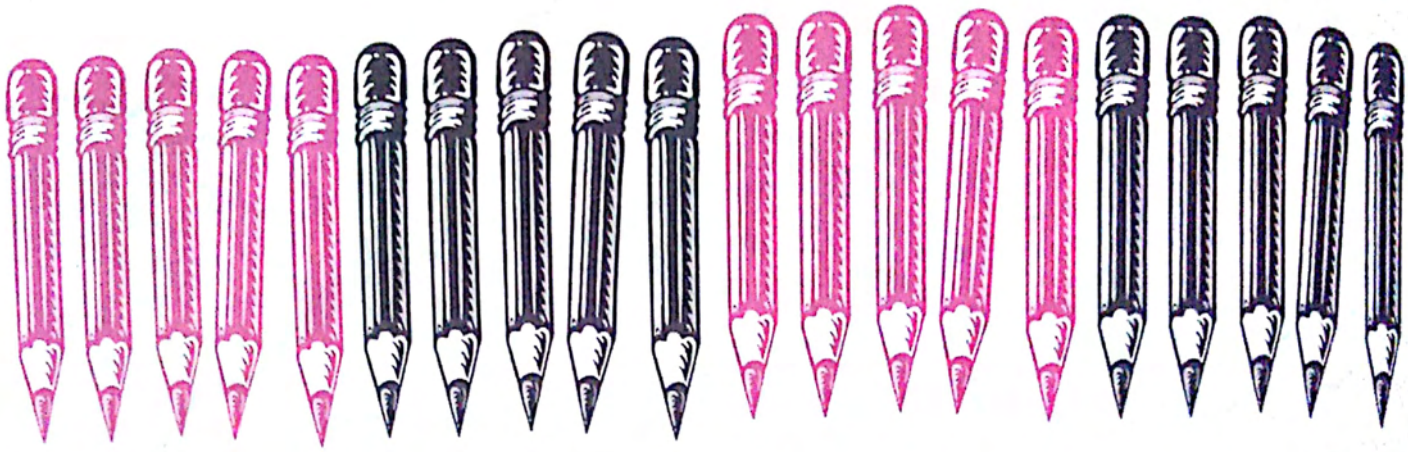

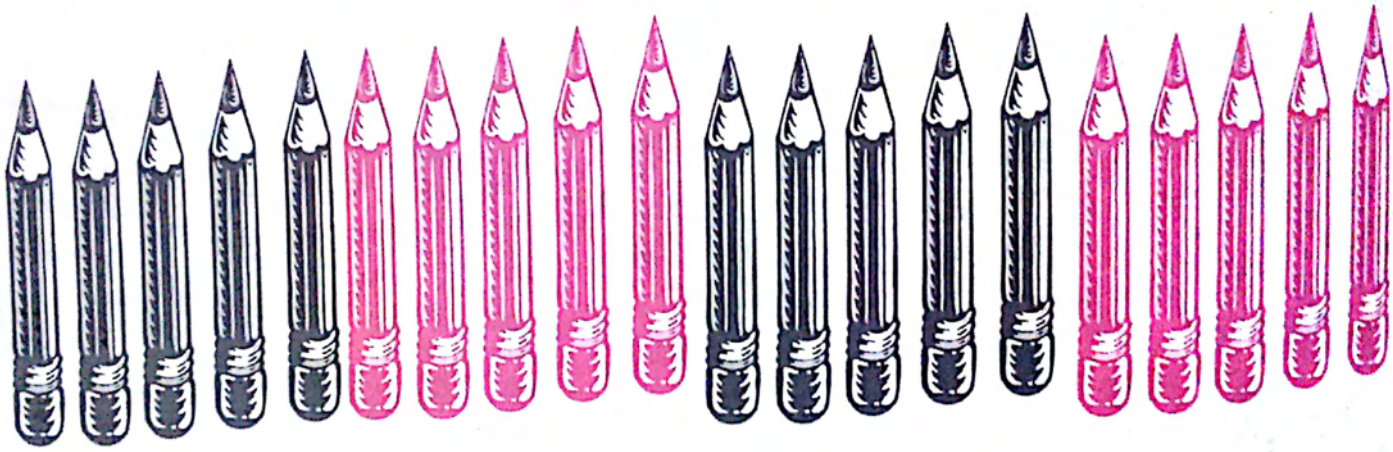

عِشْرُونَ + عِشْرُونَ = أَرْبَعُونَ

20 + 20 = 40

40

عدد التّفّاح

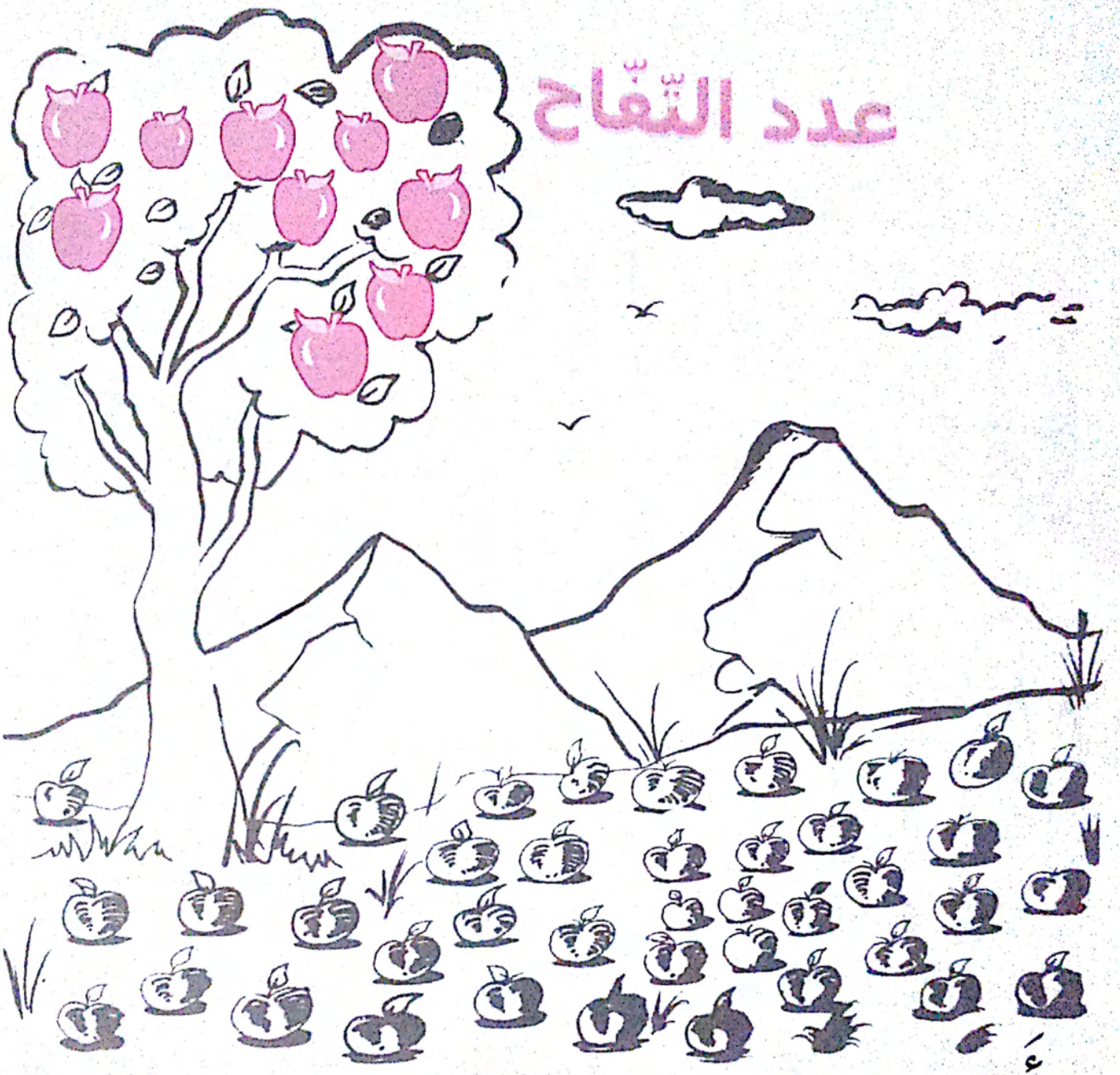

أَرْبَعُونَ + عِشْرَةٌ = خَمْسُونَ

40 + 10 = 50

50

مشروع نماذج // يونس معبدي

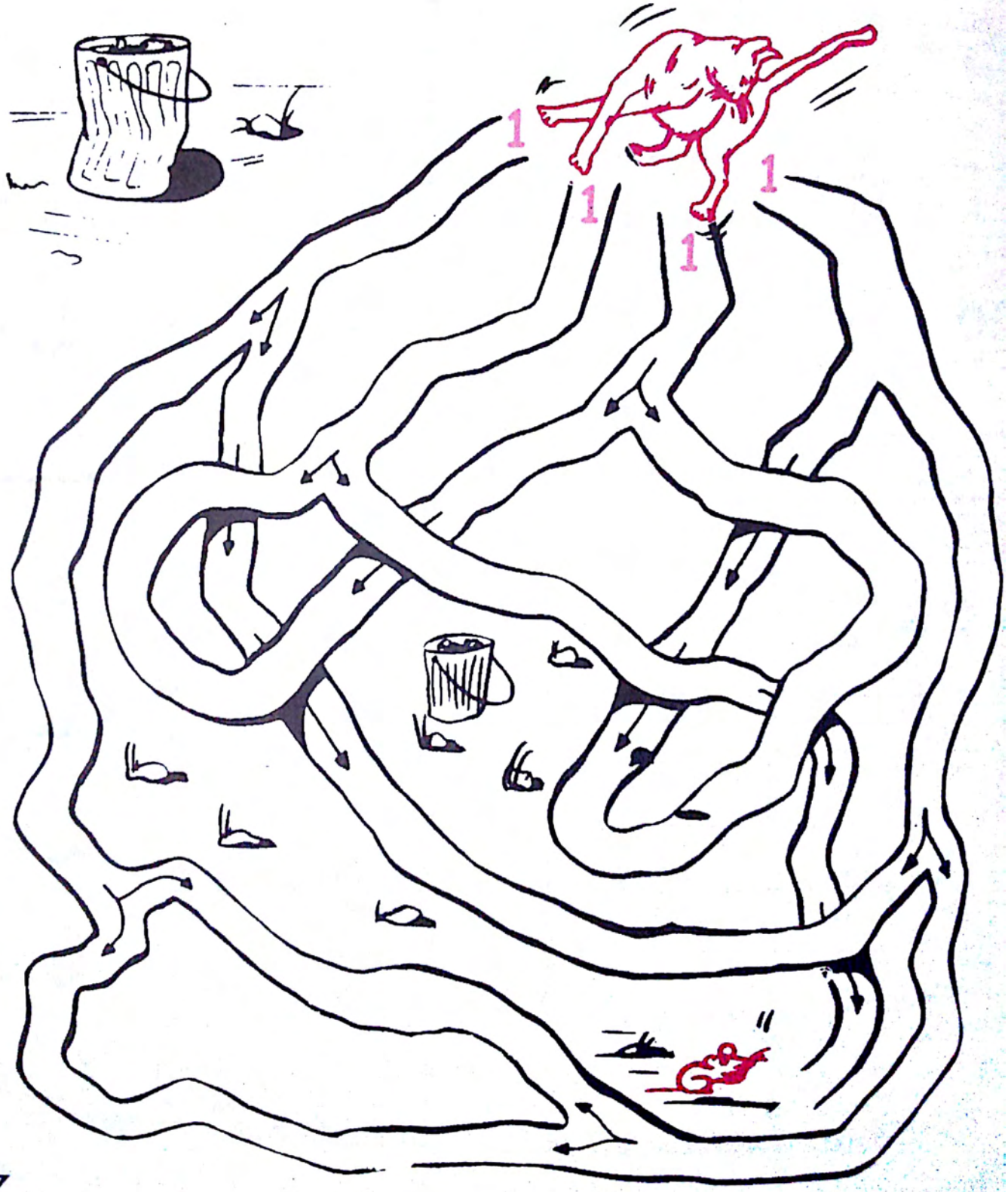

المتاهة: يريد هذا القط الوصول إلى الفأر فساعده بوضع الأرقام على الطريق الصحيح

مشروع نماذج // يونس معبدي

تعلم كتابة الأرقام

1	وَاحِدٌ
2	إِثْنَانِ
3	ثَلاثَةٌ
4	أَرْبَعَةٌ
5	خَمْسَةٌ
6	سِتَّةٌ
7	سَبْعَةٌ
8	ثَمَانِيَةٌ
9	تِسْعَةٌ
10	عَشَرَةٌ

مشروع نماذج // يونس معبدي

أكمل العمليات التالية

... = 3 + 2	... = 3 + 6
... = 5 + 1	... = 5 + 5
... = 4 + 2	... = 3 + 7
... = 5 + 2	... = 9 + 1
... = 2 + 5	... = 5 + 6
... = 8 + 1	... = 7 + 4
... = 6 + 3	... = 6 + 6
... = 1 + 9	... = 7 + 5

مشروع نماذج // يونس معبدي

أكمل العمليات التالية

... = 6 + 7	... = 10 + 6
... = 10 + 3	... = 8 + 8
... = 7 + 6	.. = 10 + 7
... = 6 + 8	.. = 20 + 10
... = 5 + 9	.. = 10 + 20
... = 7 + 8	.. = 30 + 10
... = 11 + 4	.. = 20 + 20
... = 9 + 6	.. = 20 + 30

مشروع نماذج // يونس معبدي

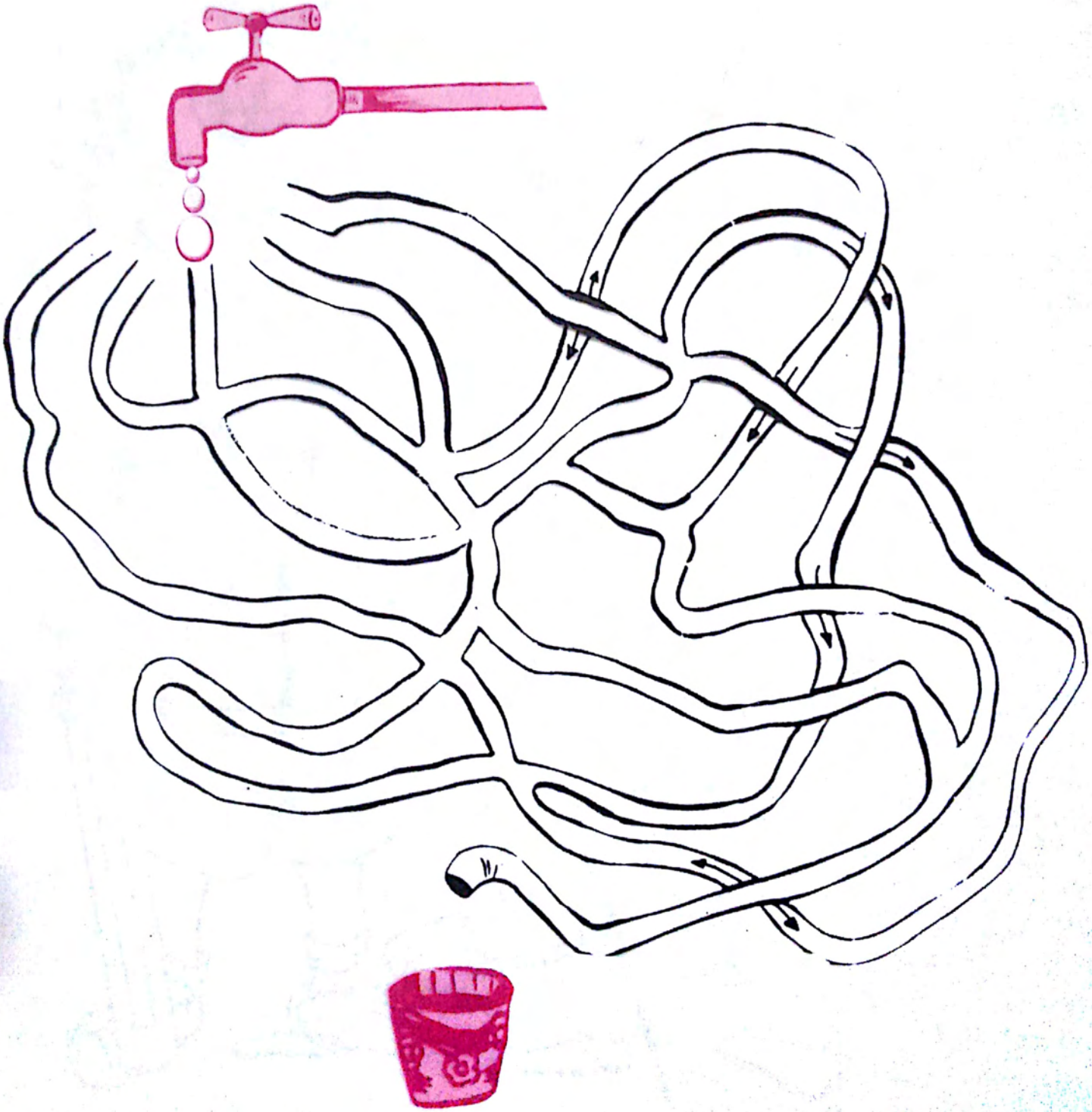

المتاهة: وجّه بالأرقام الماء في الأنبوب الصحيح ليصل مباشرة إلى الصطل

مشروع نماذج // يونس معبدي

تلوين

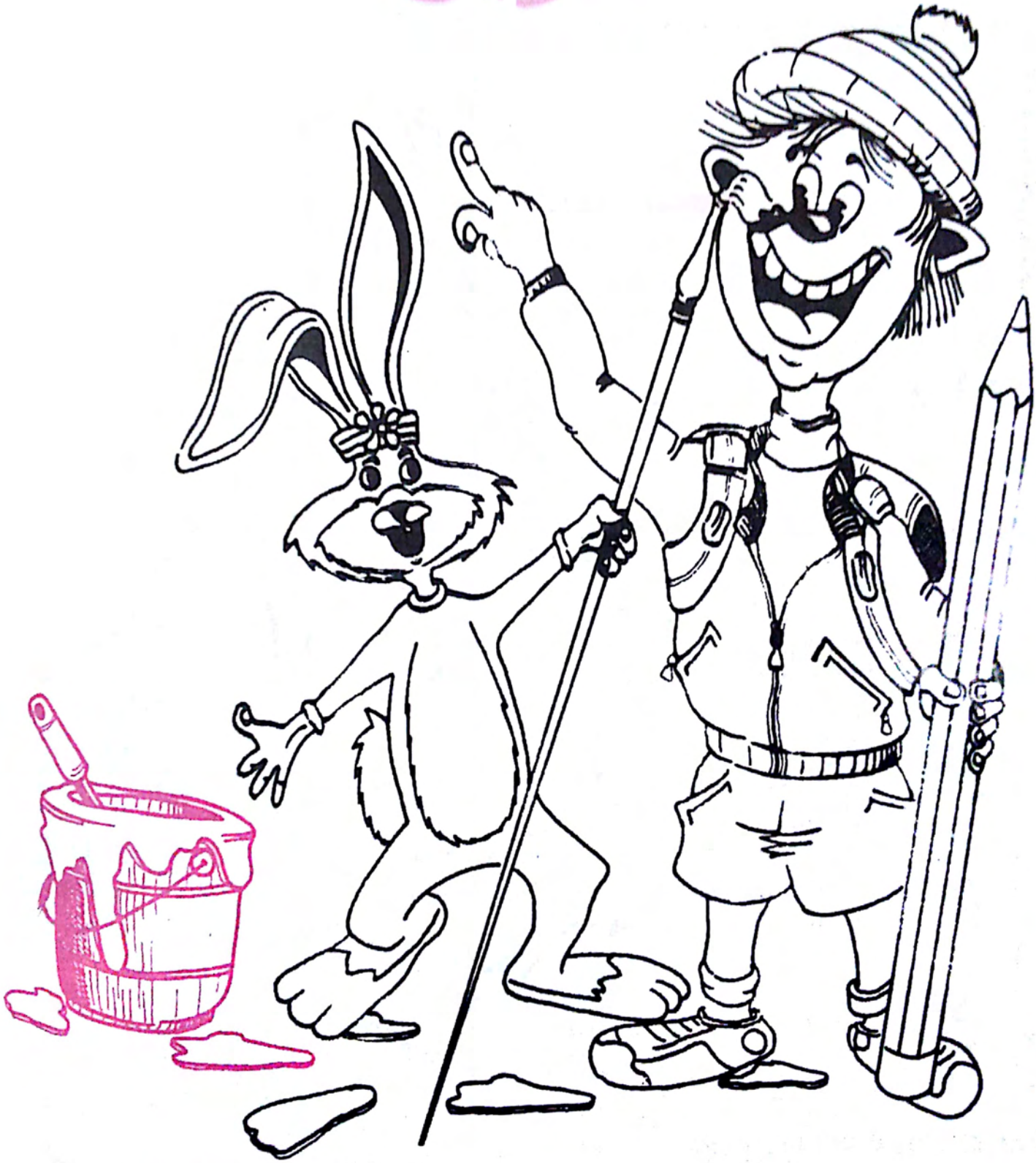

مشروع نماذج // يونس معبدي

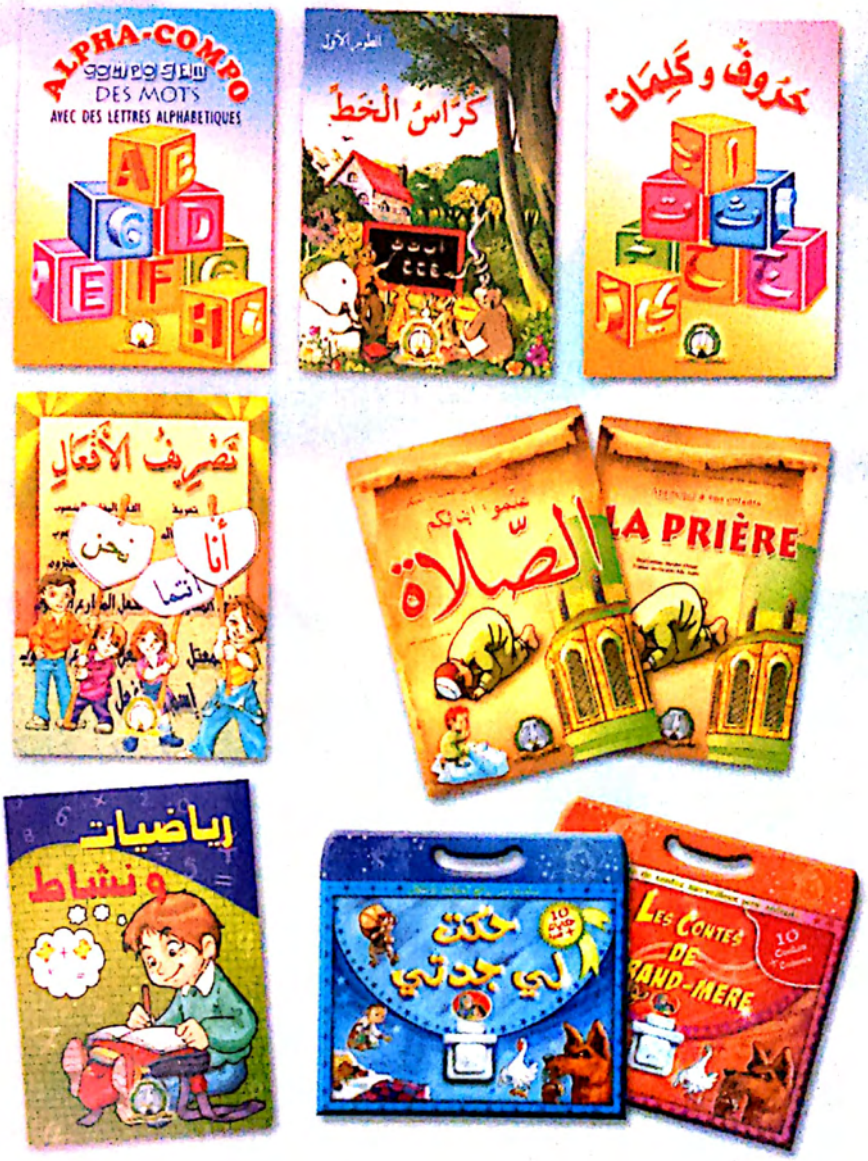

كل الحقوق محفوظة

المكتبة الخضراء
للطباعة والنشر و التوزيع
1 أ شارع الزواوة الشراقة الجزائر
bibliotheque_verte@yahoo.fr
www.bverte.net

الإيداع القانوني: 2008-4505
ردمك: 978-9947-25-164-5

9 789947 251645

Réf:011