www.egh0me.com

١ منهج روضة الأطفال

الأرقام

المستوى الأول

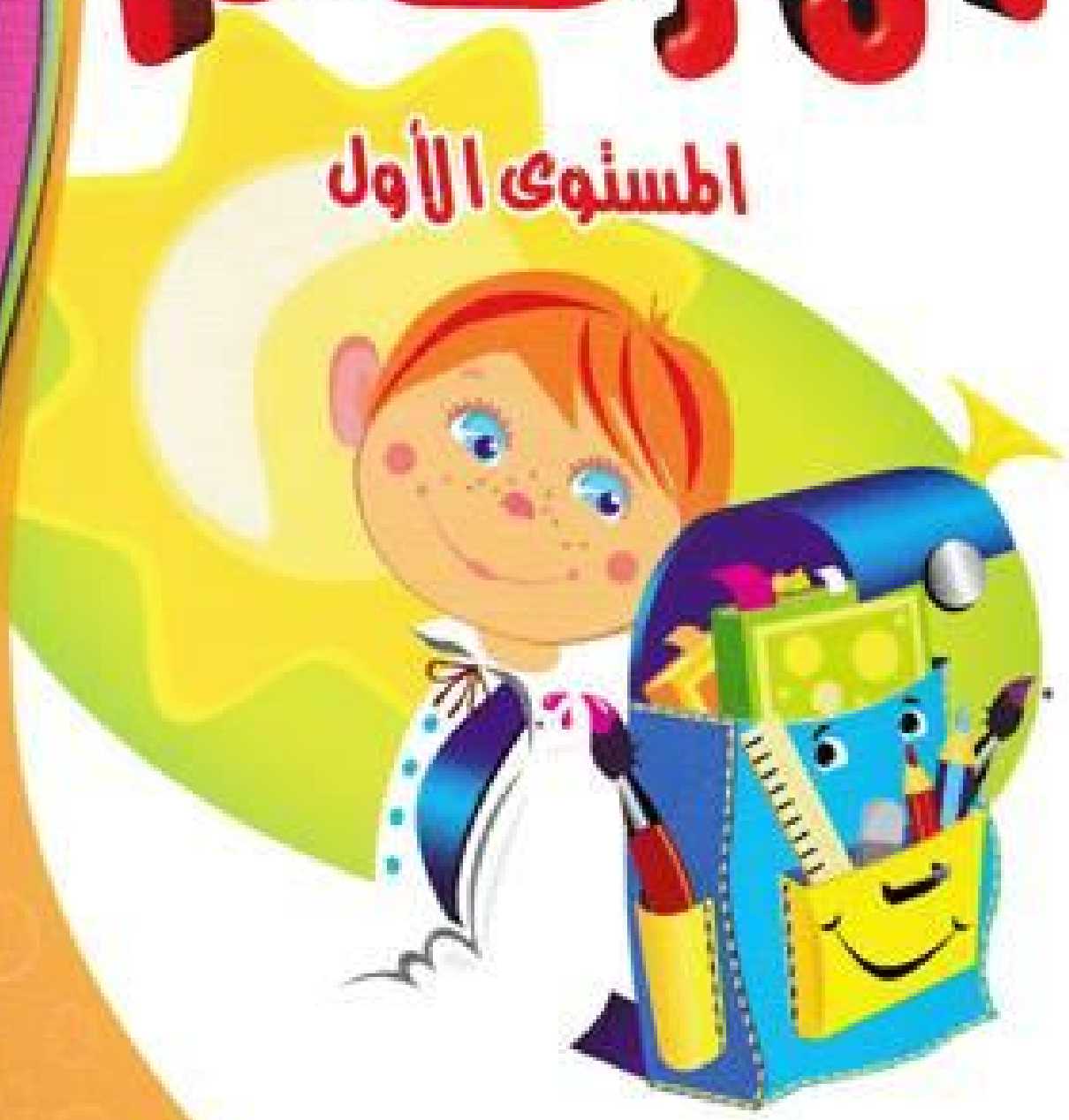

www.egh0me.com

١ منهج روضة الأطفال

الأرقام

الأسم: .....

المدرسة: .....

الفصل: .....

www.egh0me.com

صل النقاط ثم لون

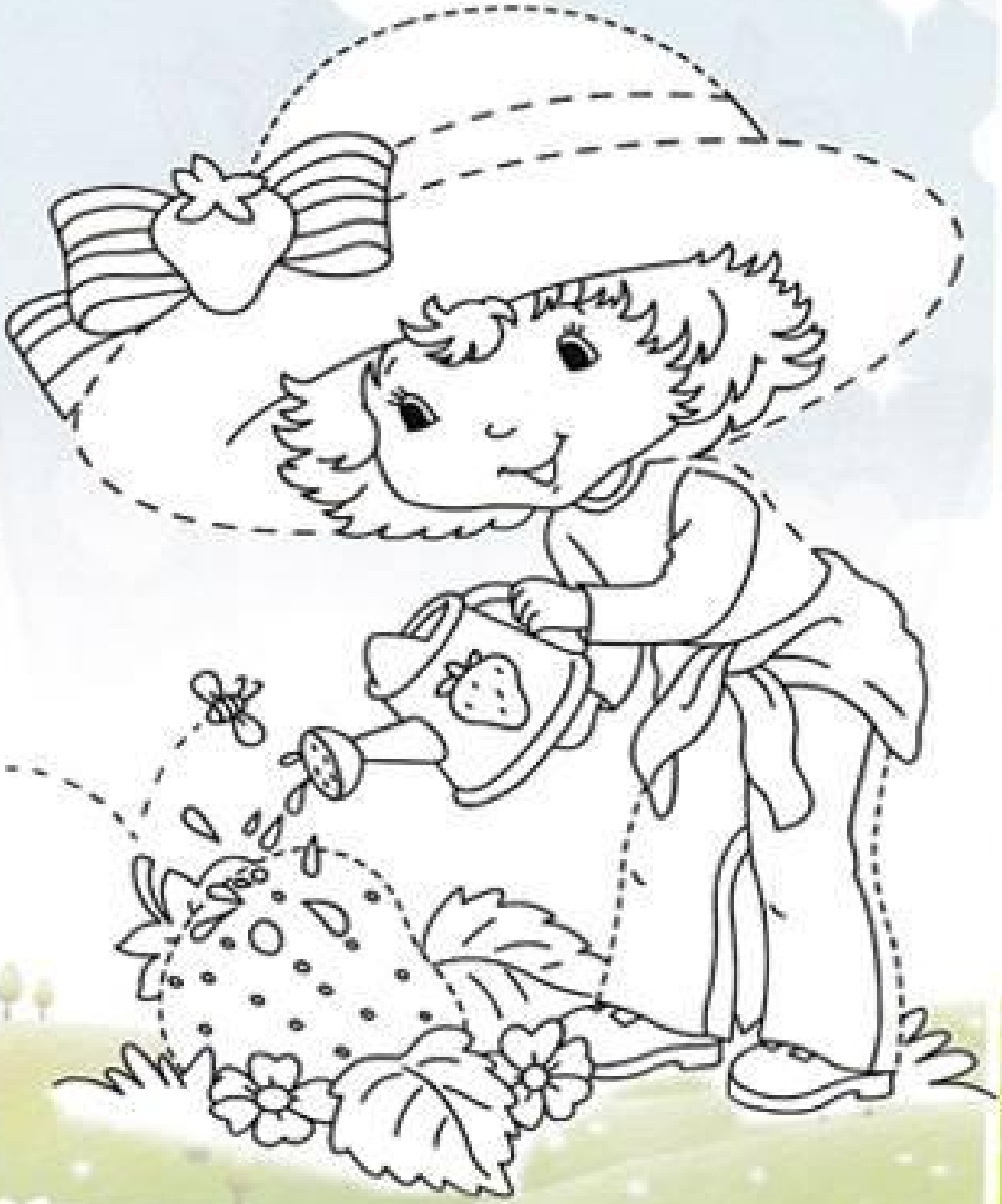

www.egh0me.com

ضع دائرة حول

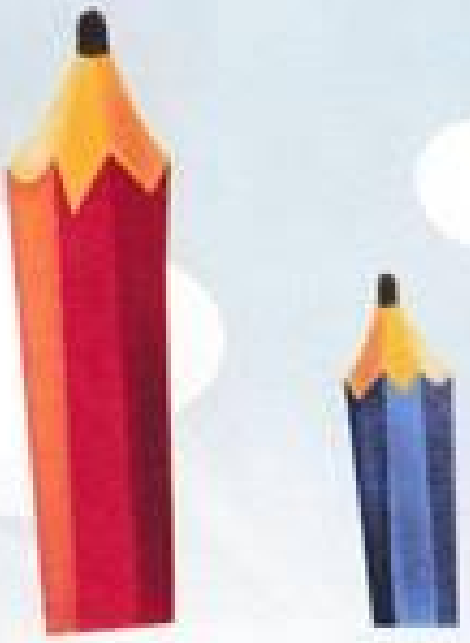

الأطول ؟

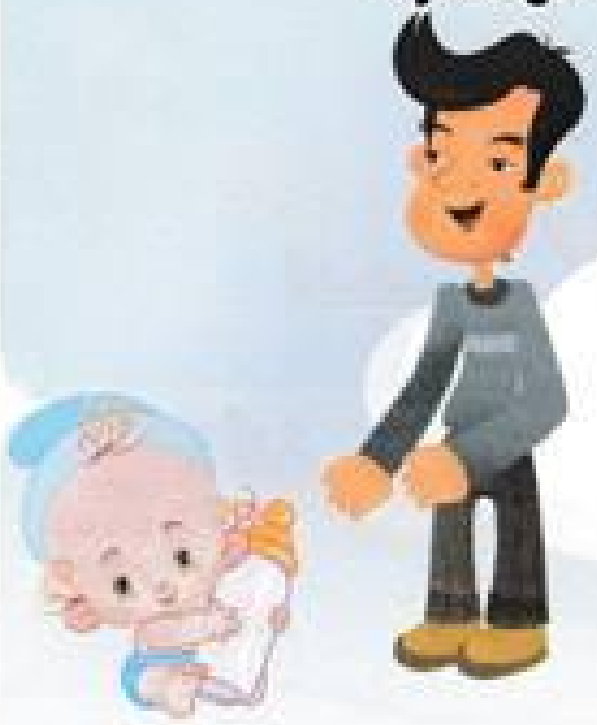

الأصغر ؟

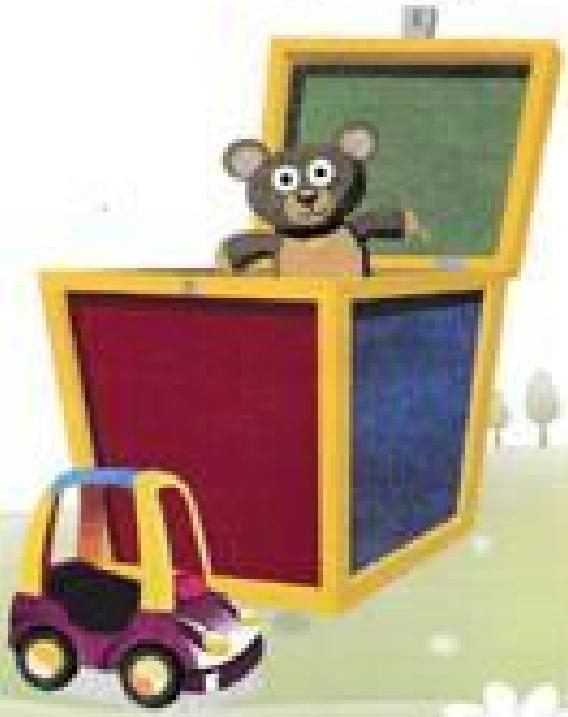

خارج الصندوق ؟

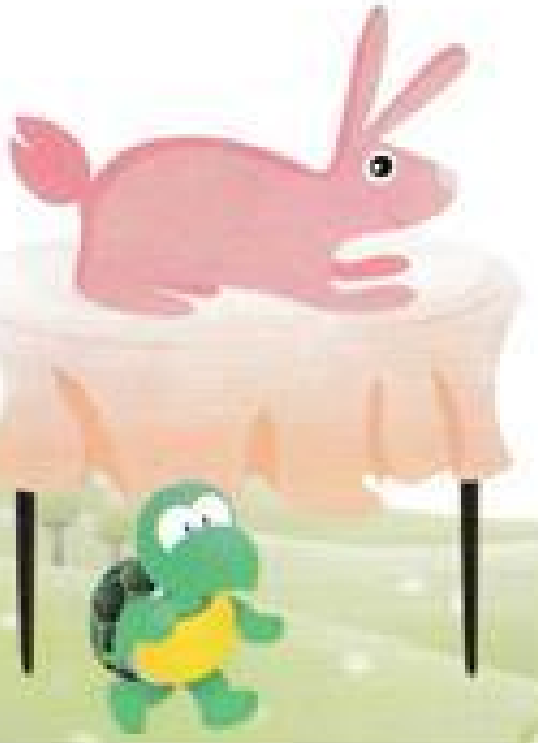

تحت المنضدة ؟

www.egh0me.com

هيا بنا نتعرف على الألوان

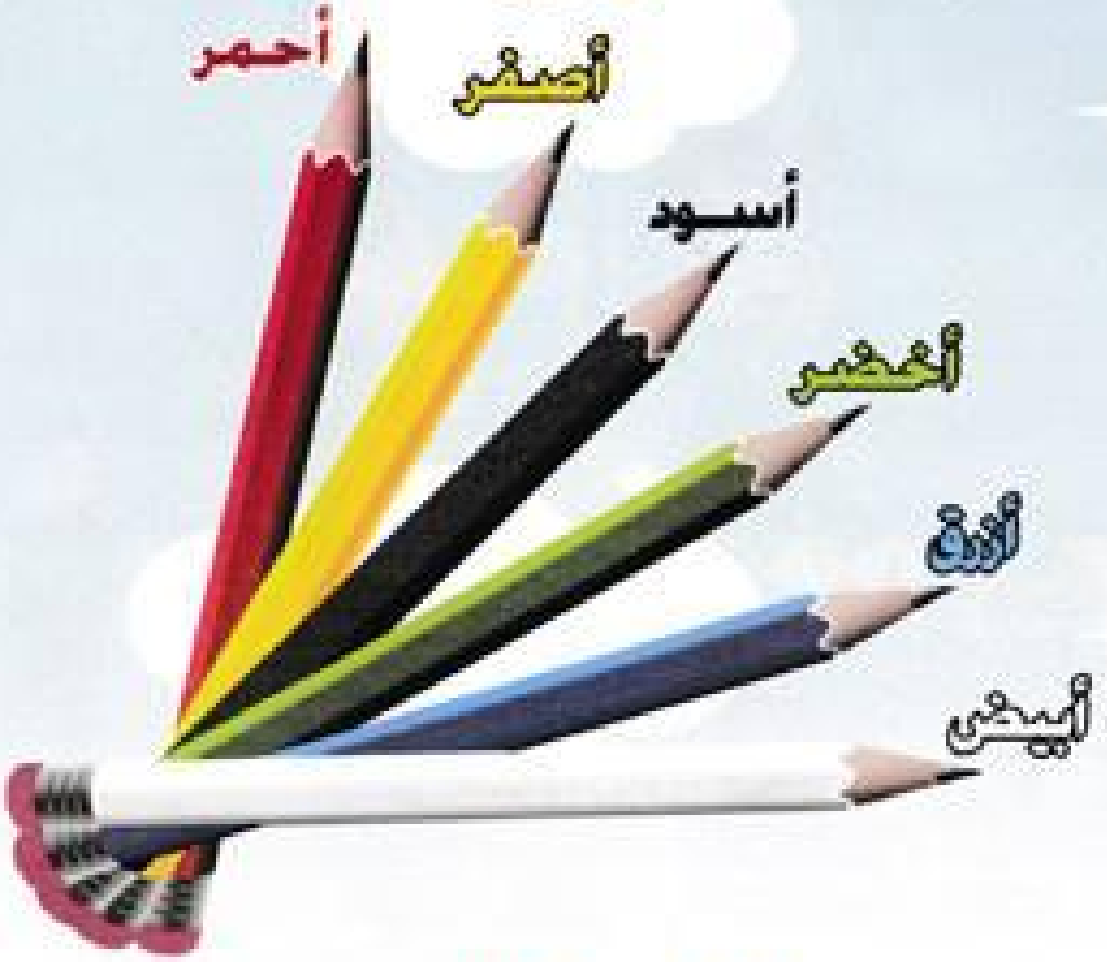

الأشكال

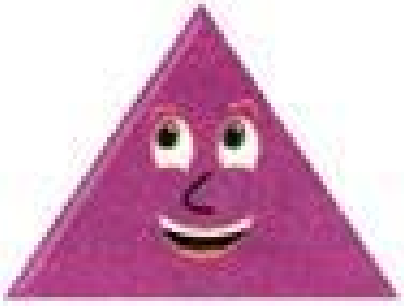

مثلث

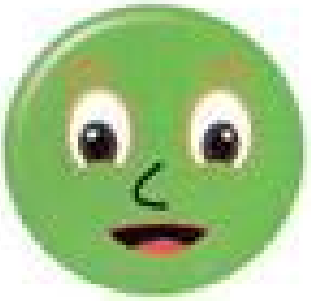

دائرة

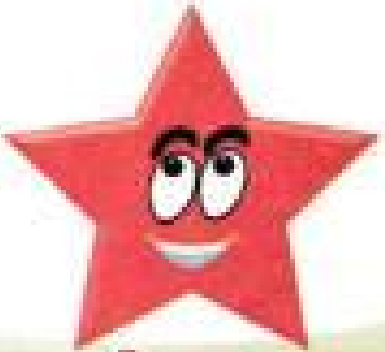

نجمة

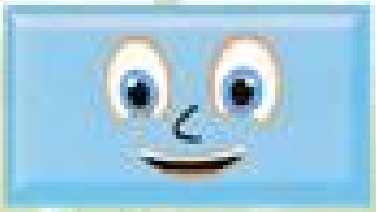

مستطيل

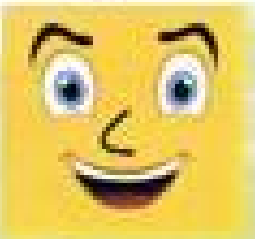

مربع

www.egh0me.com

اختر كل عنصر بما يناسبه

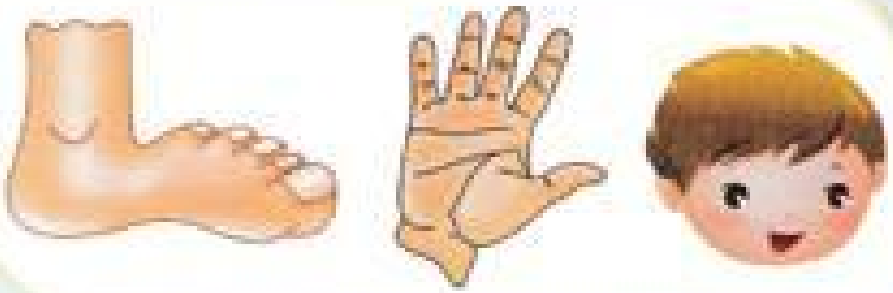

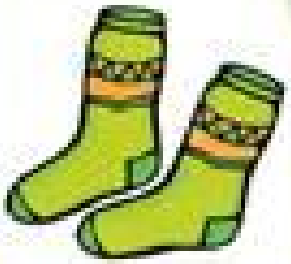

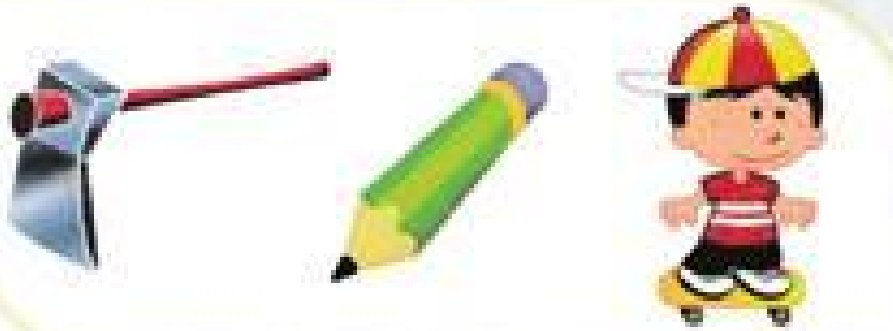

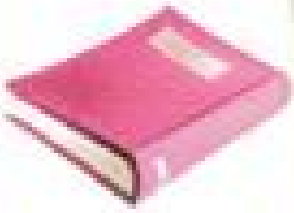

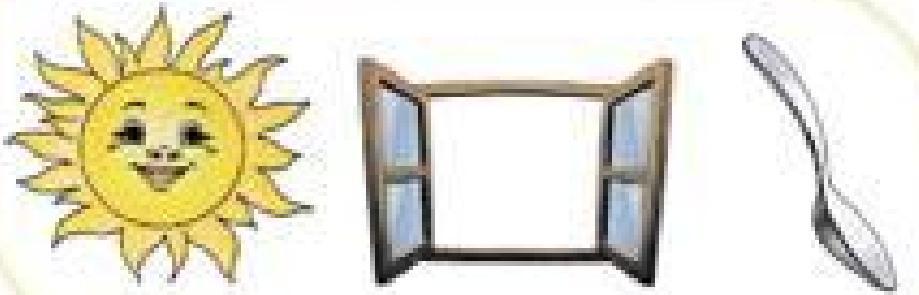

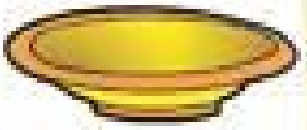

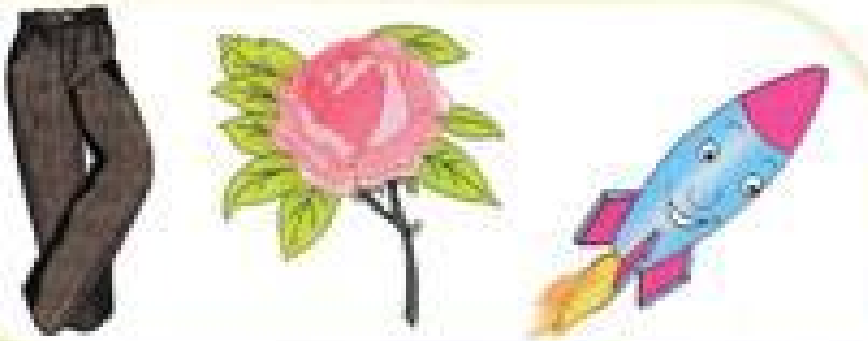

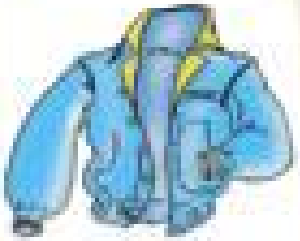

www.egh0me.com

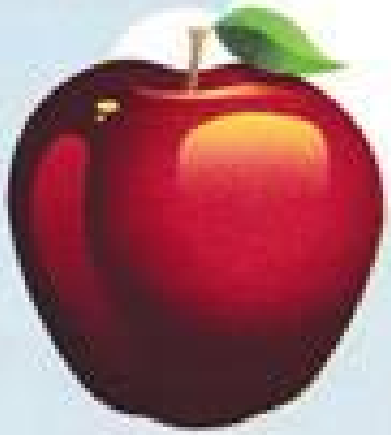

١

واحـــد

اكتب الرقم المناسب

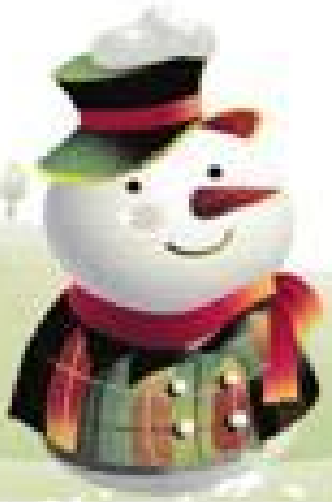

www.egh0me.com

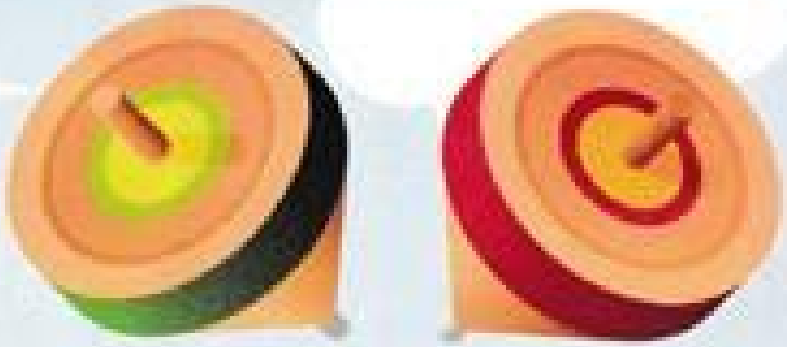

٢

أثنـــان

٢	٢	٢	٢	٢	٢
٢	٢	٢	٢	٢	٢

صل العناصر بالرقم الصحيح

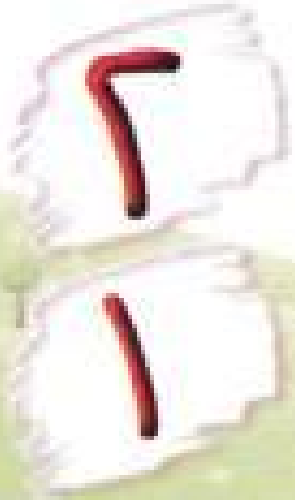

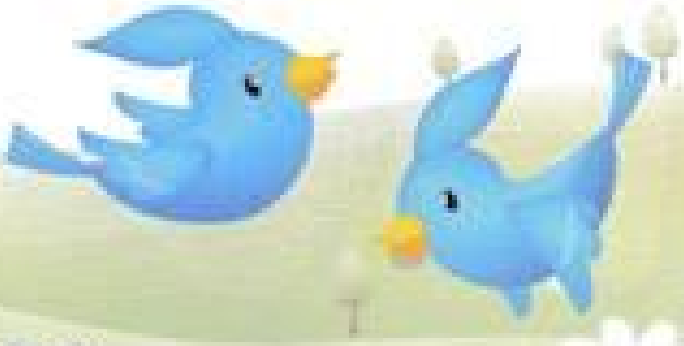

www.egh0me.com

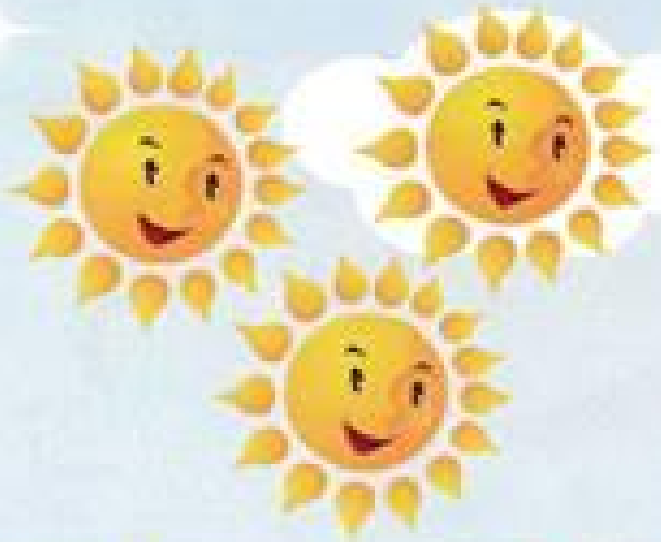

٣

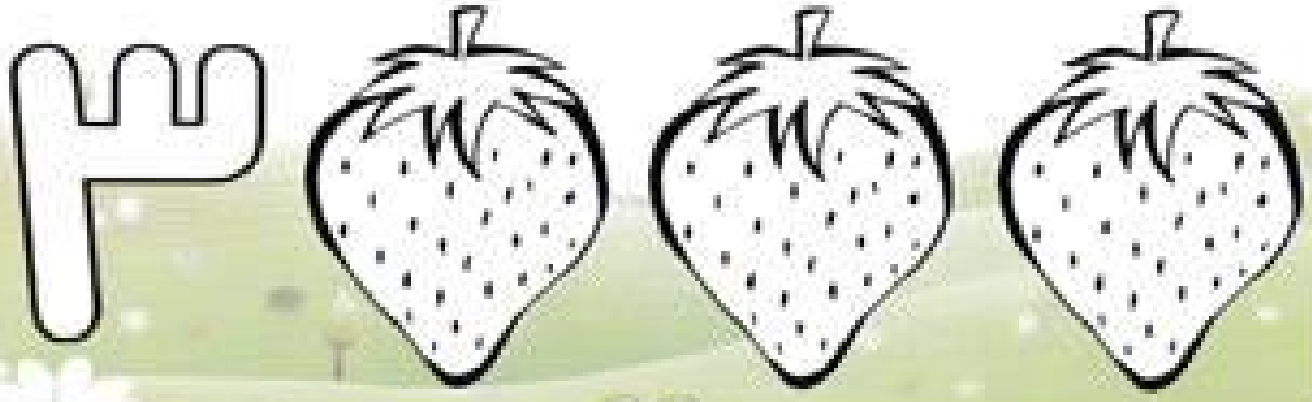

ثلاثة

٣	٣	٣	٣	٣	٣
٣	٣	٣	٣	٣	٣

لون حسب العدد

www.egh0me.com

أختـر الرقـم الصحيـح ثم لـون

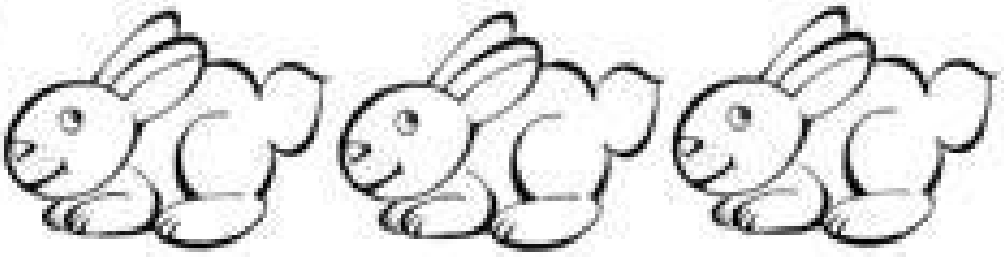

٢ ١ ٣

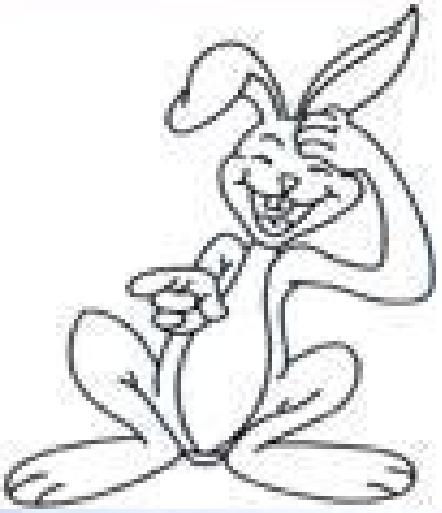

٣ ٢ ١

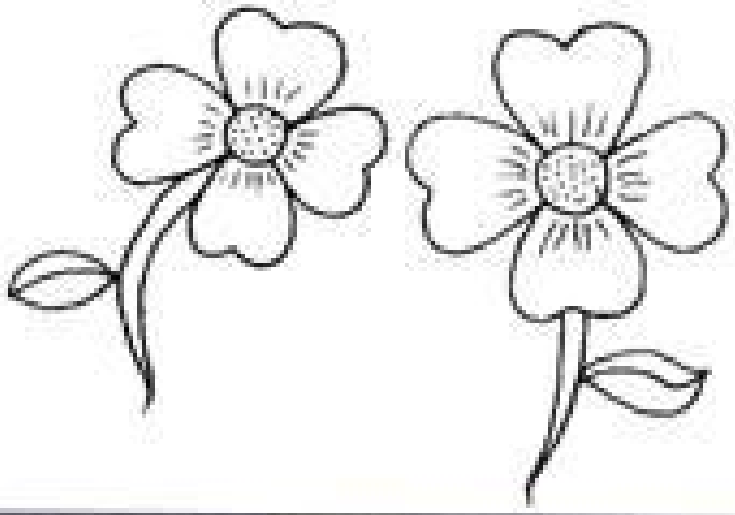

١ ٣ ٢

www.egh0me.com

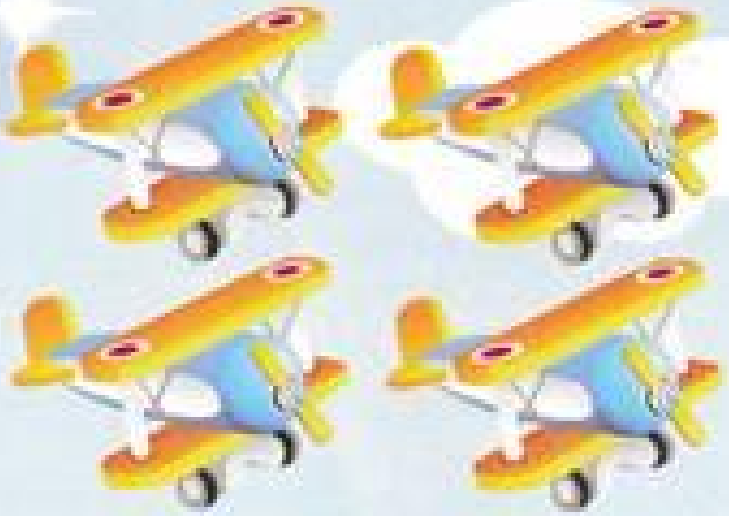

٤

أربعة

اكتب الرقم الصحيح ثم لون

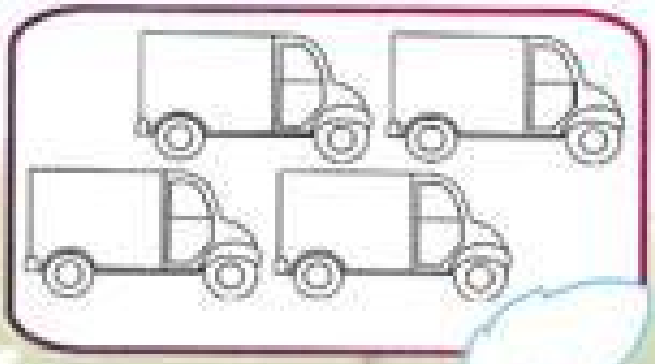

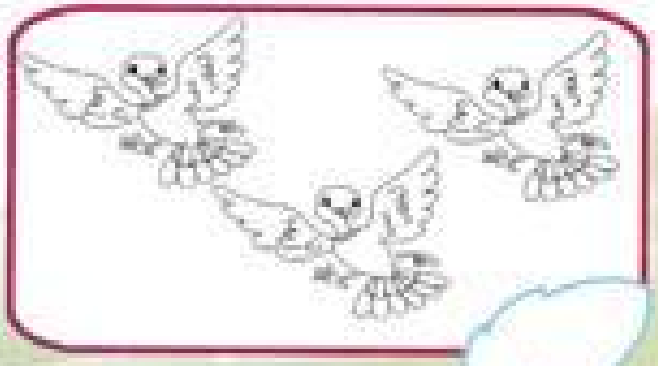

www.egh0me.com

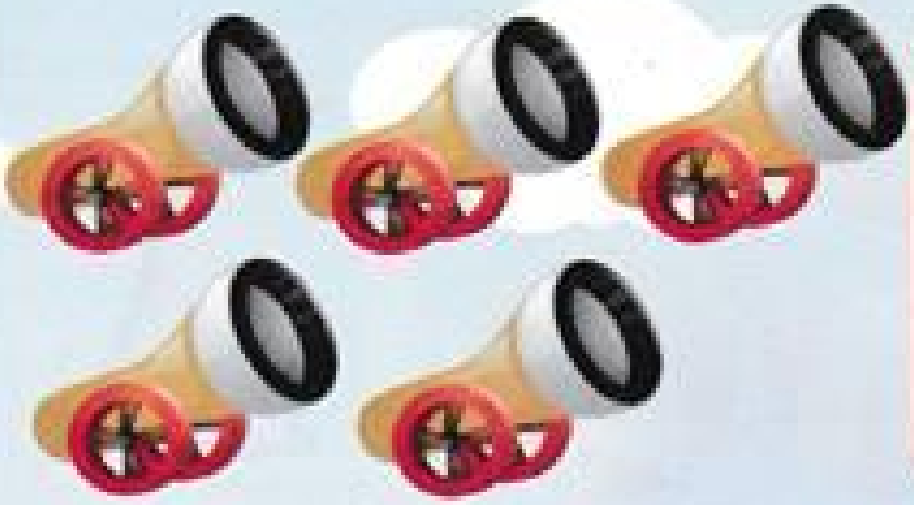

٥

خمسة

عد و اكتب

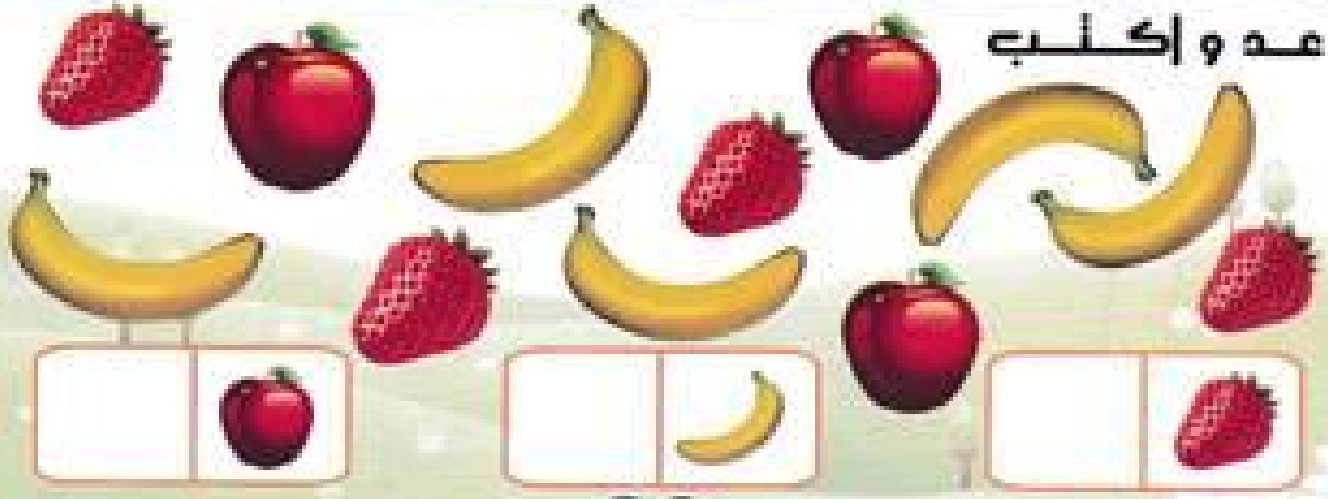

www.egh0me.com

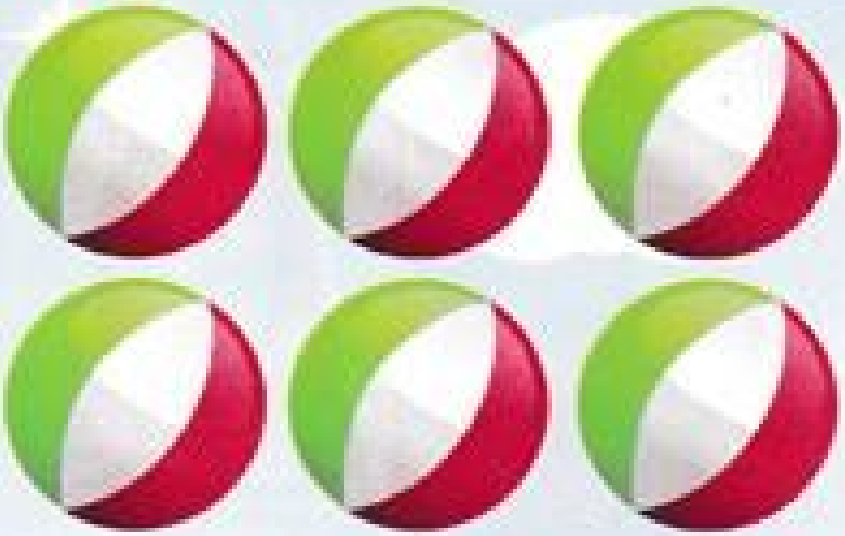

٦

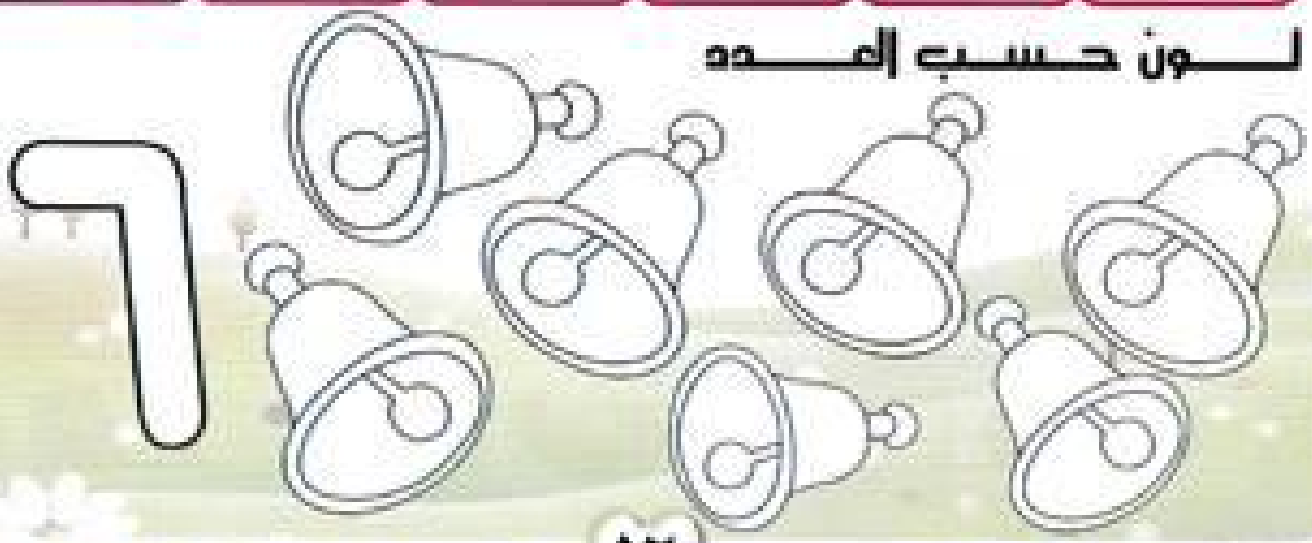

ستة

لون حسب العدد

www.egh0me.com

ضـع عـلامـة ✔ أمام الرقم الصحيح

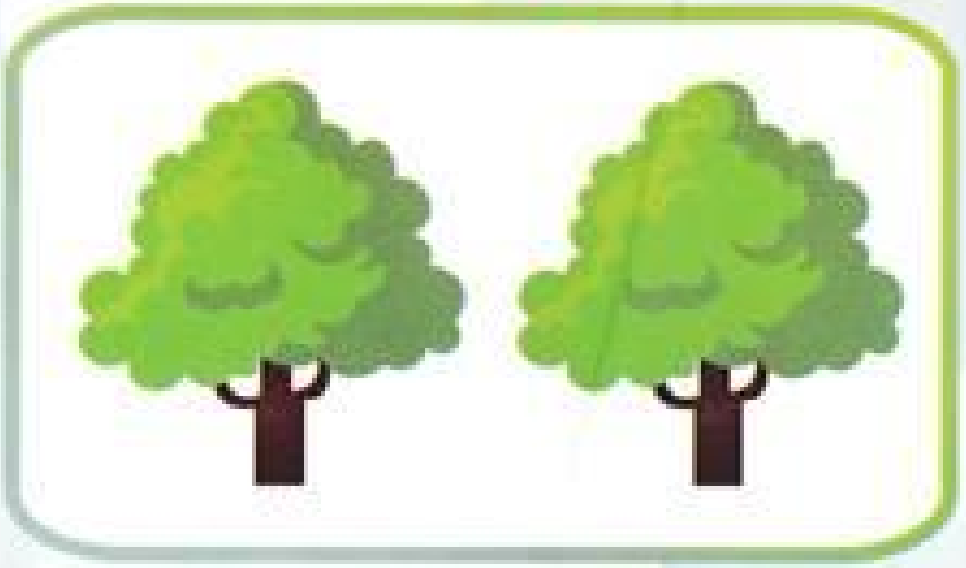

٢

١

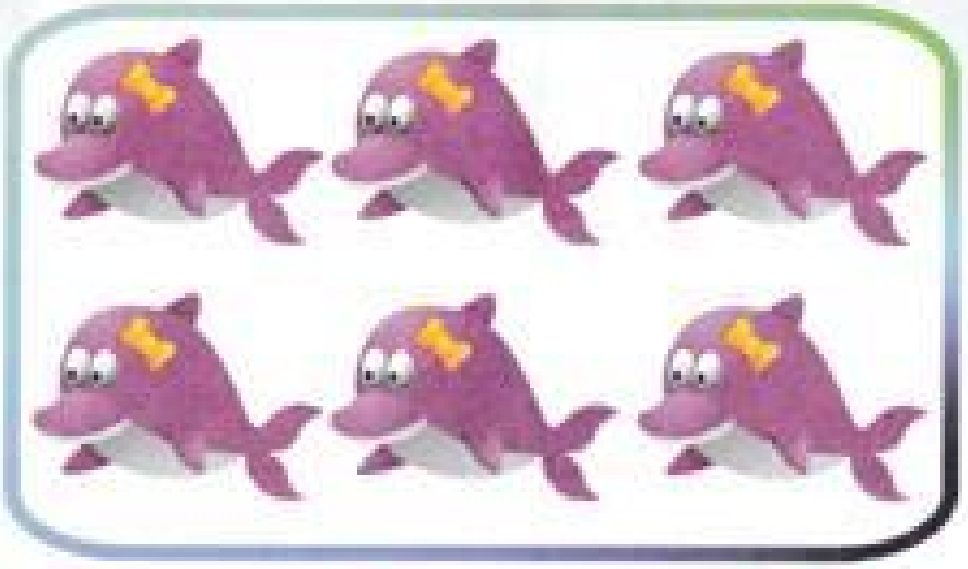

٥

٦

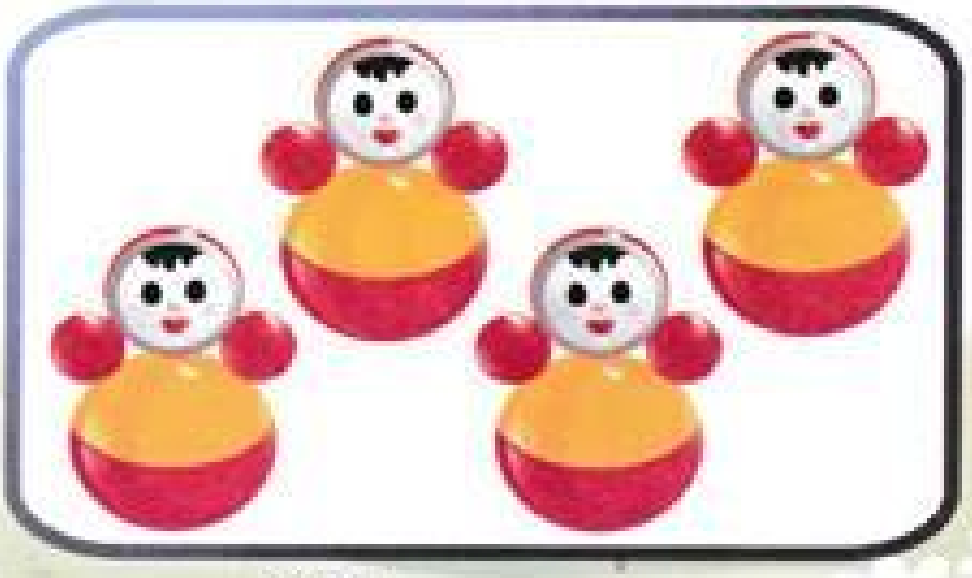

٢

٤

www.egh0me.com

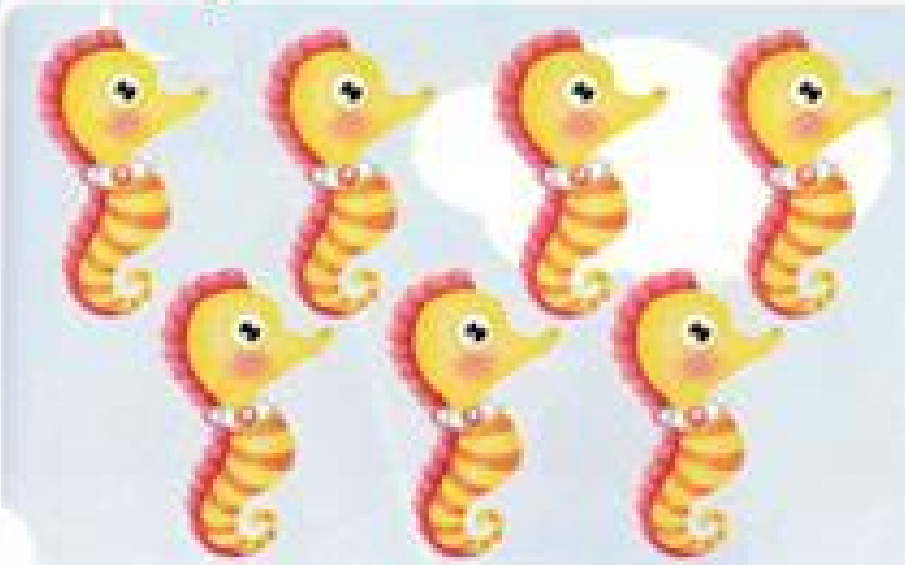

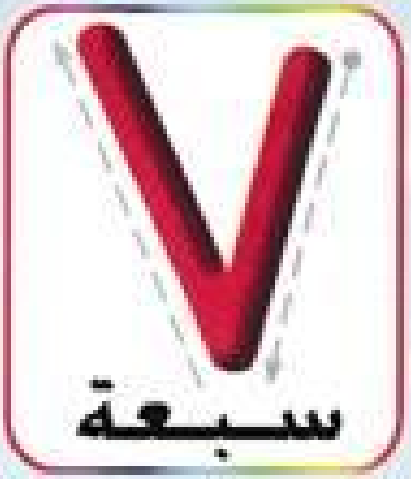

عد واكتب

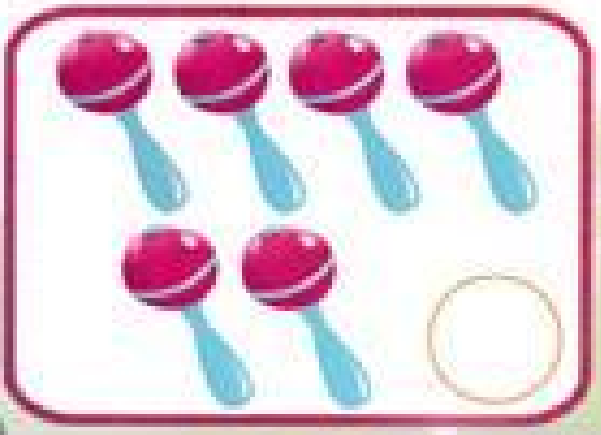

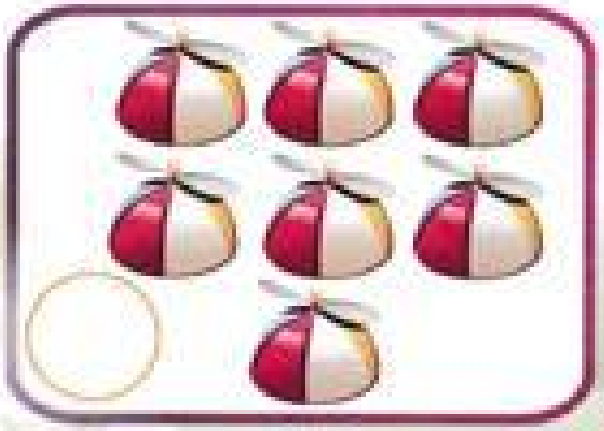

www.egh0me.com

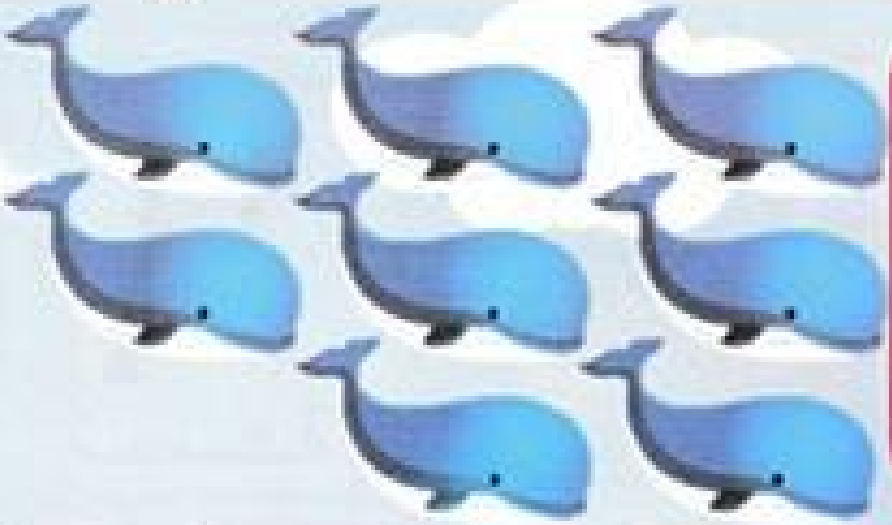

٨

ثمانية

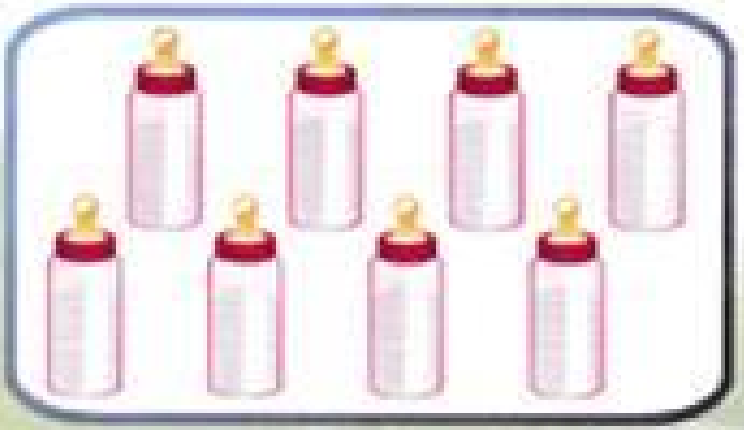

صل

٥

٨

www.egh0me.com

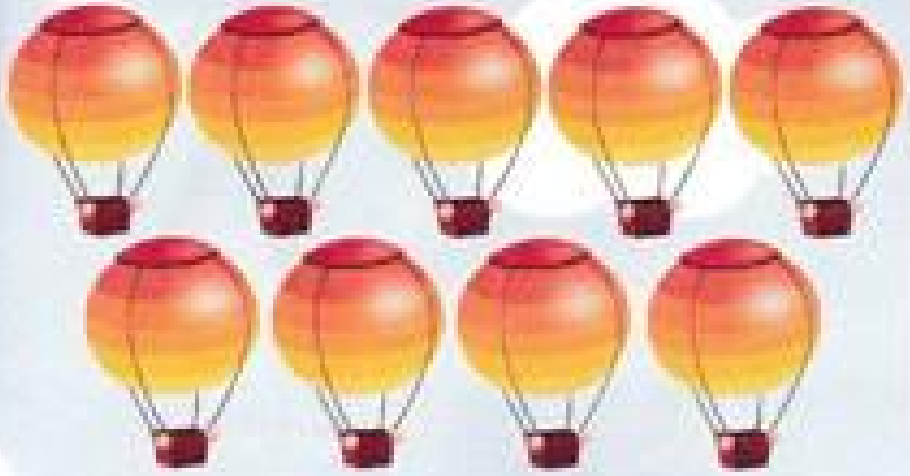

٩

تسعة

٩ ٩ ٩ ٩ ٩ ٩

٩ ٩ ٩ ٩ ٩ ٩

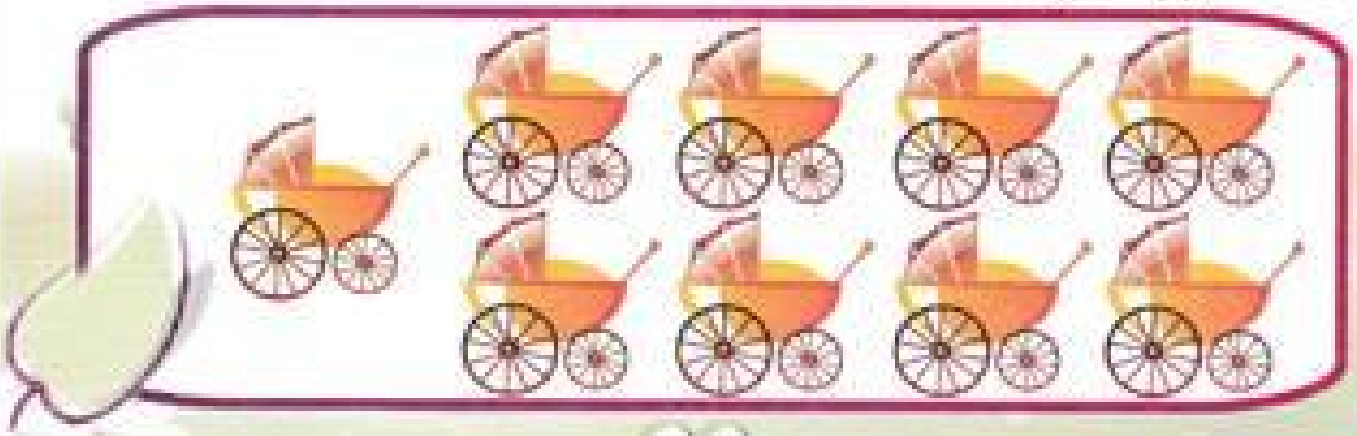

عد واكتب

www.egh0me.com

لـــون حســب العـــدد

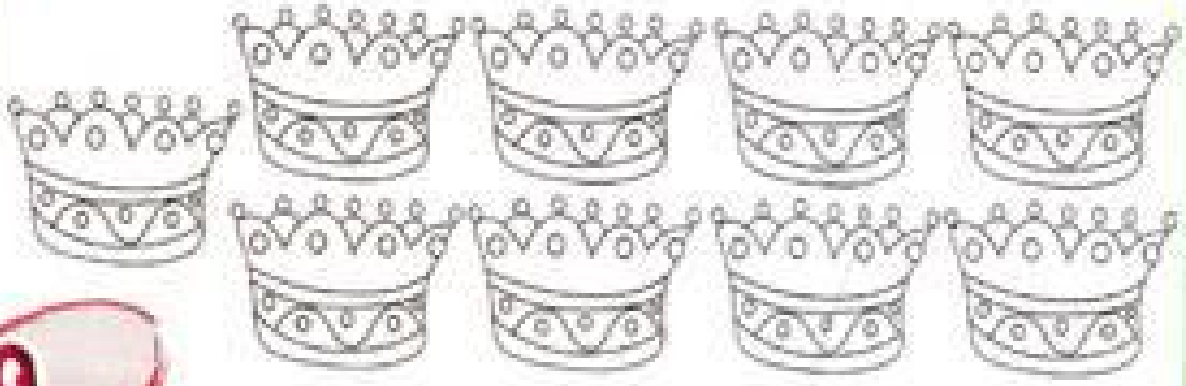

٩

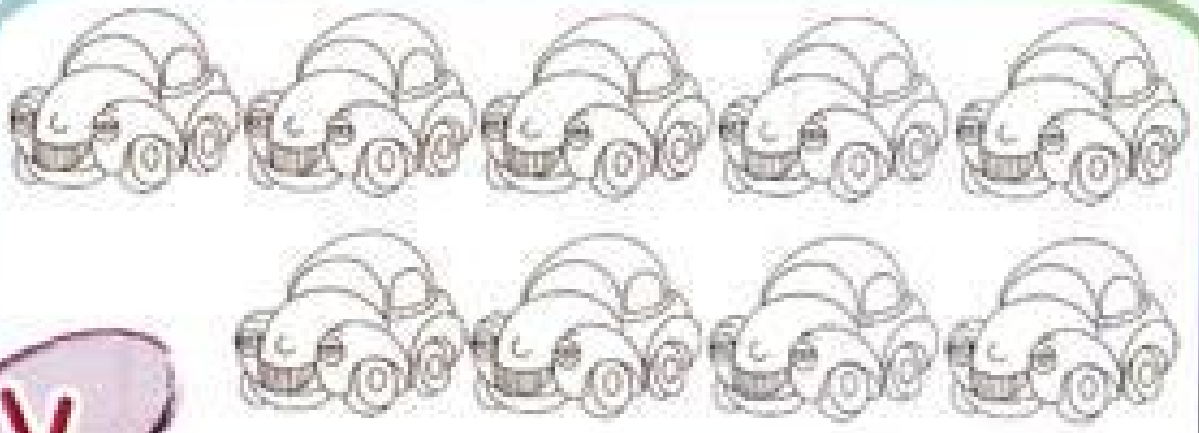

٧

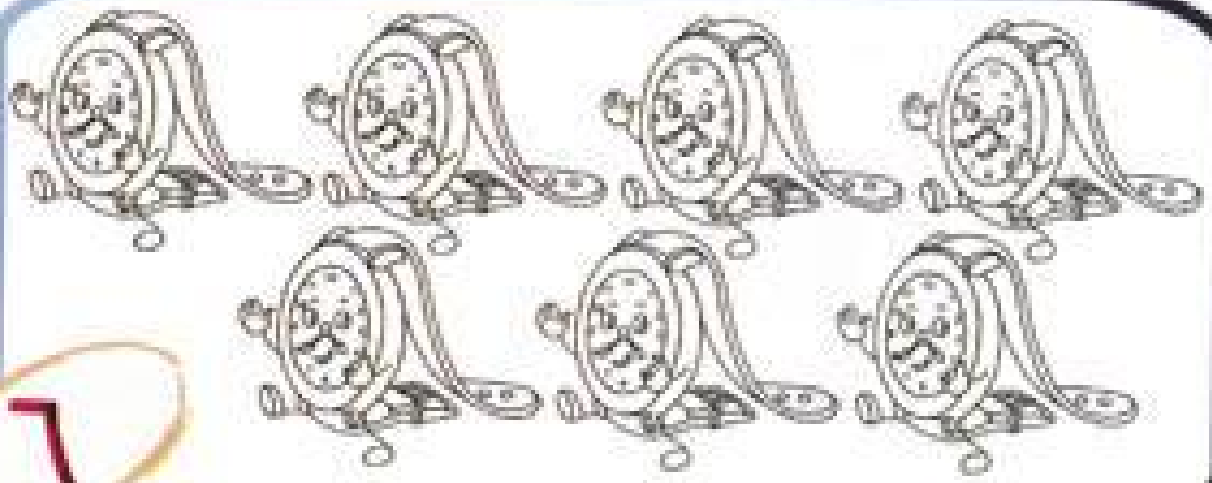

٦

www.egh0me.com

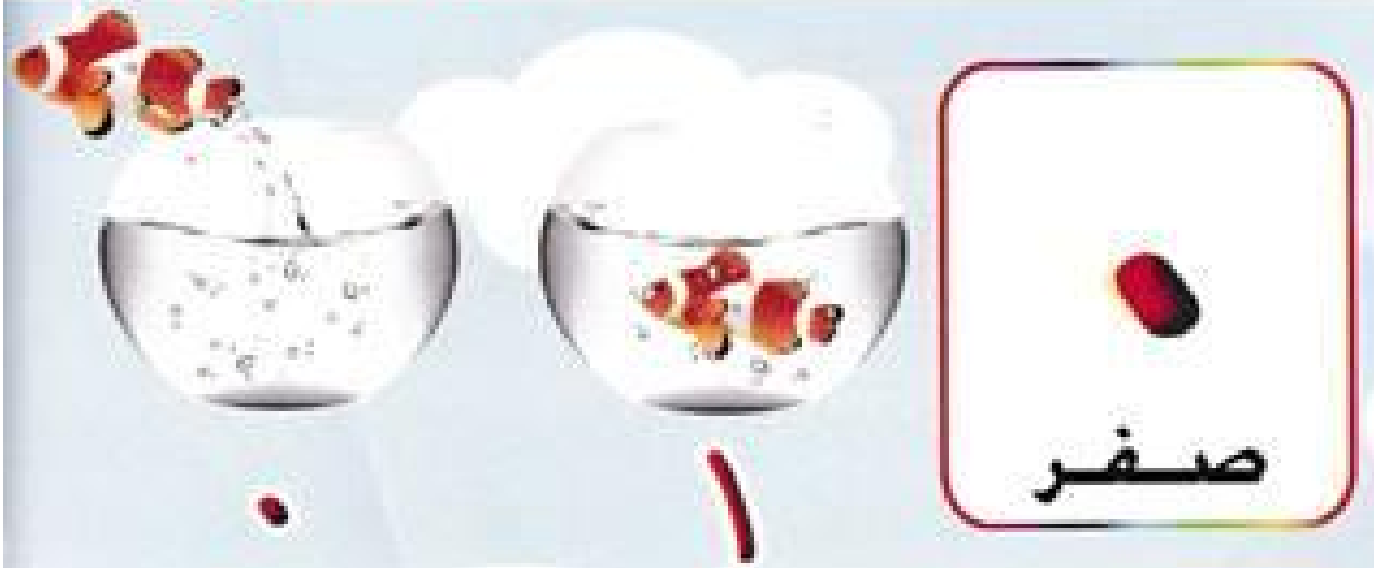

اكتب الرقم الصحيح

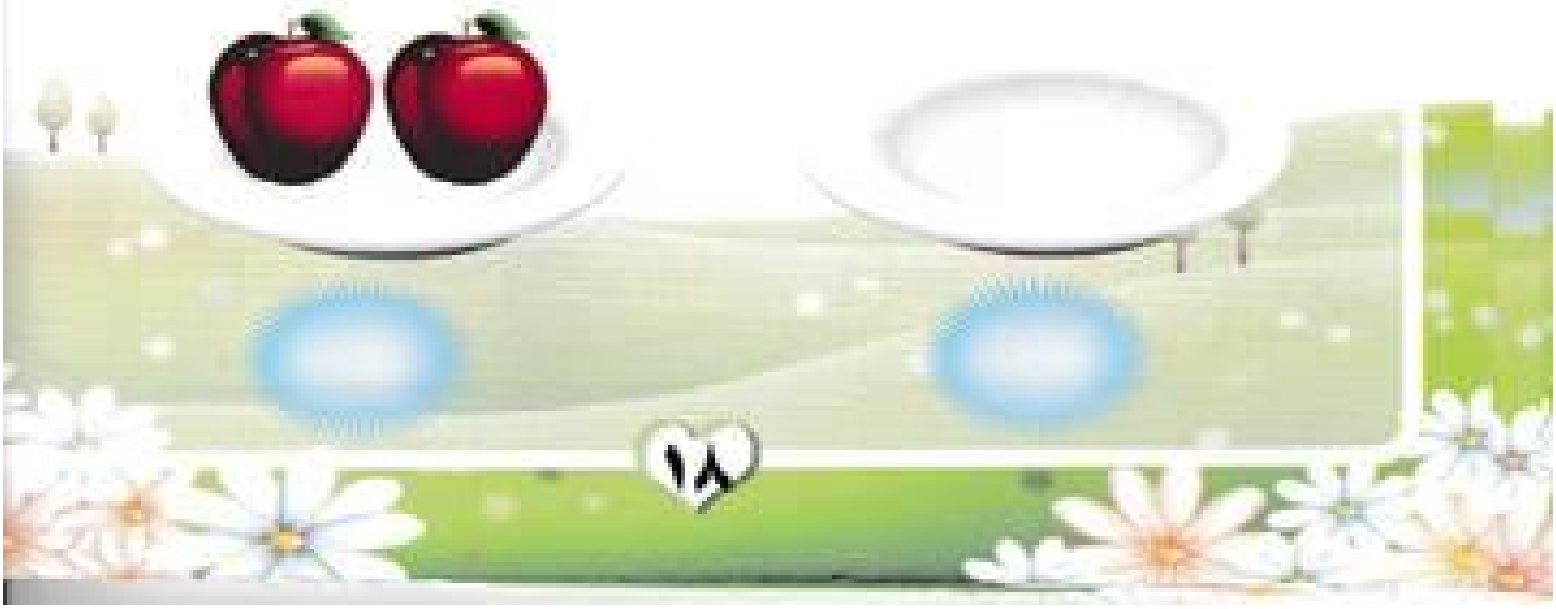

www.egh0me.com

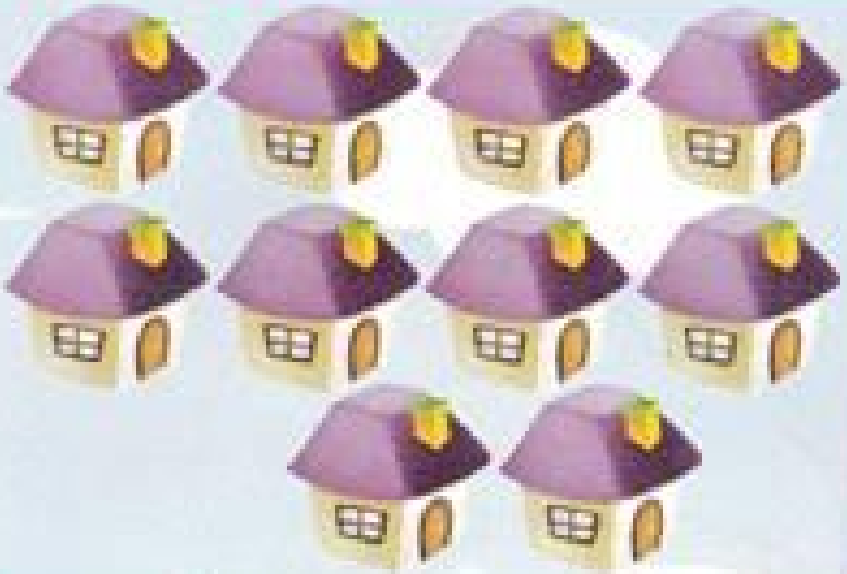

١٠

عشرة

اختر الرقم الصحيح

١٠

٩

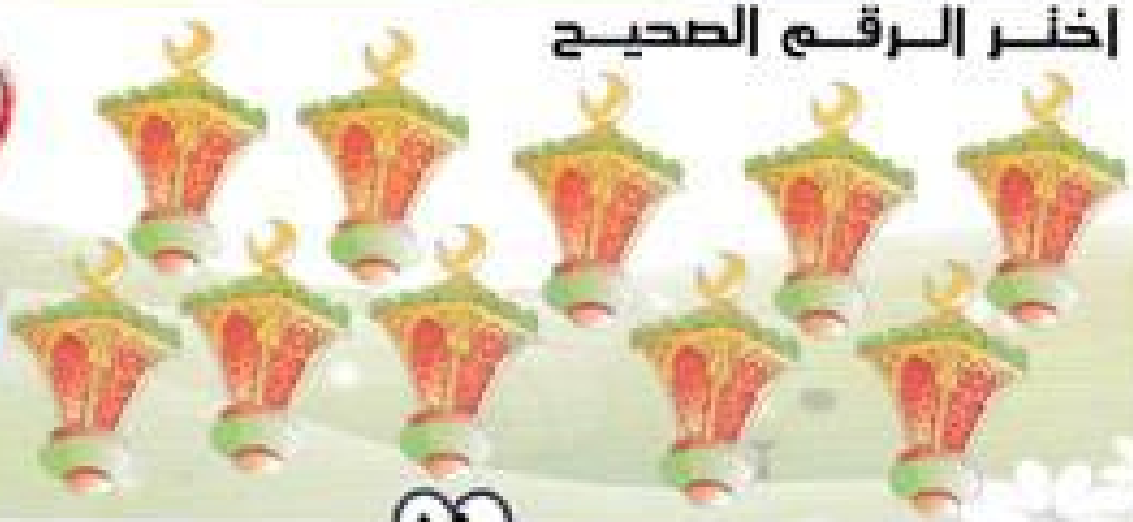

www.egh0me.com

صل الأرقـــام بالتسلسل ثم لون

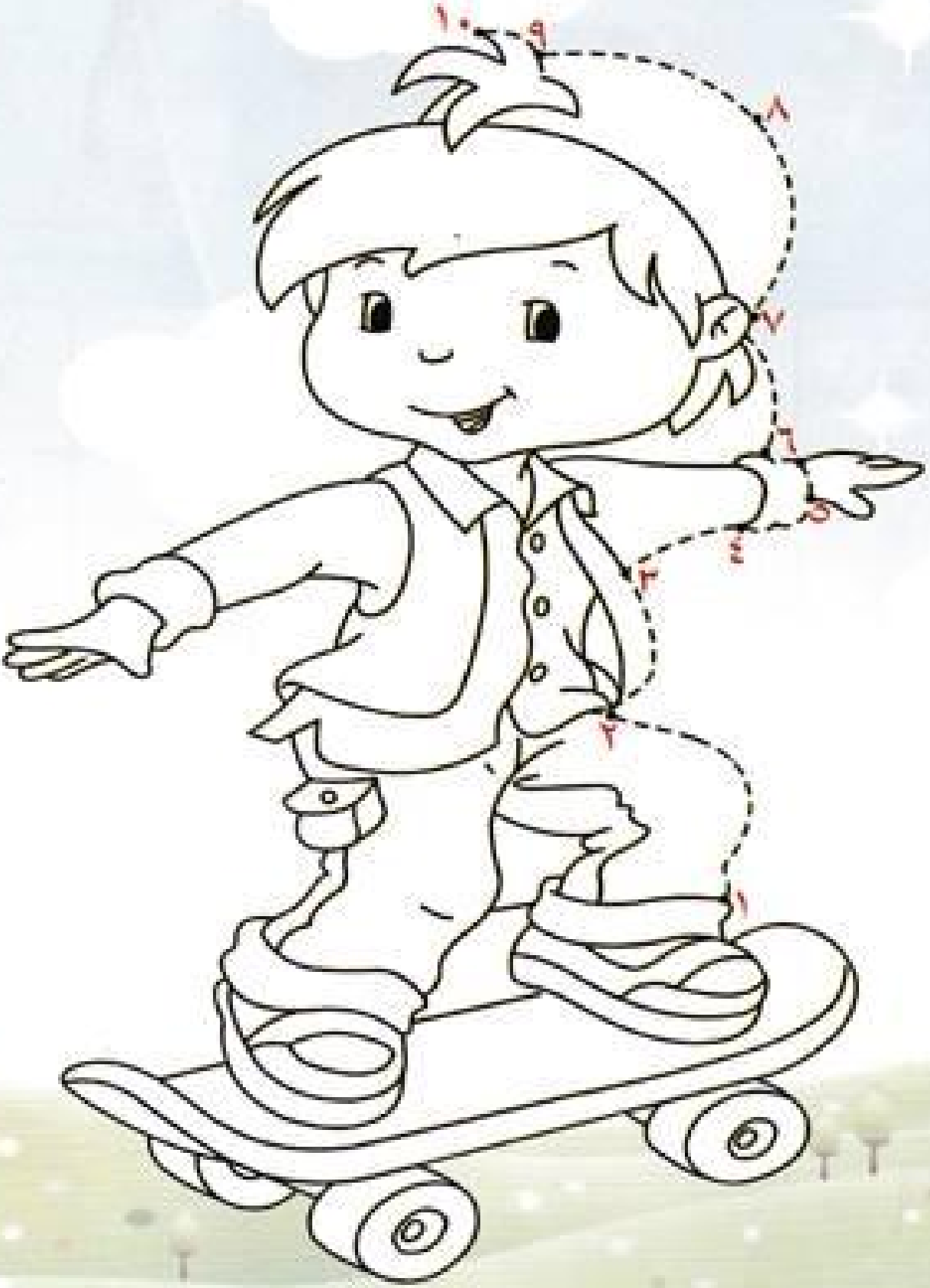

www.egh0me.com

عد مع أحمد؟

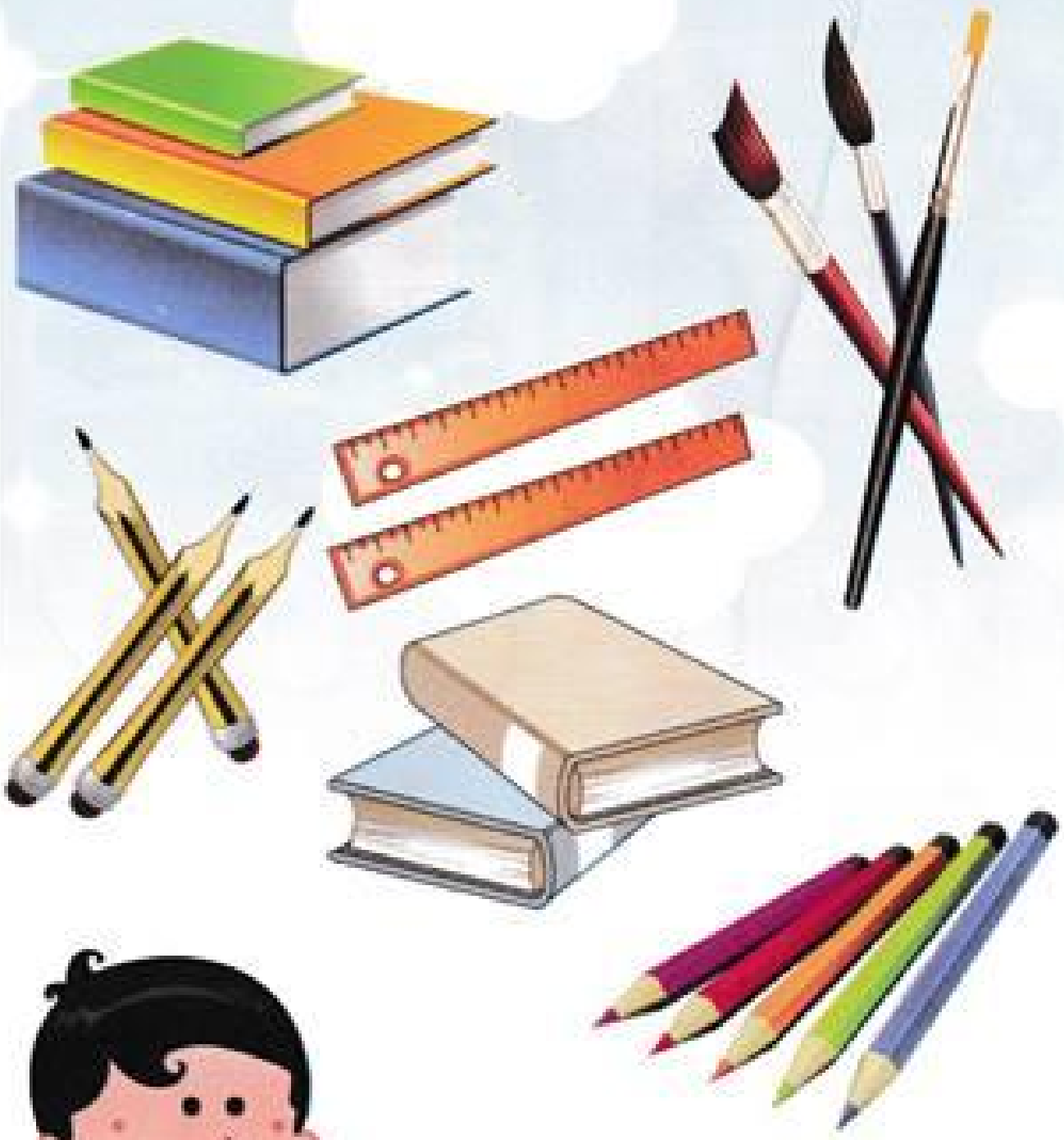

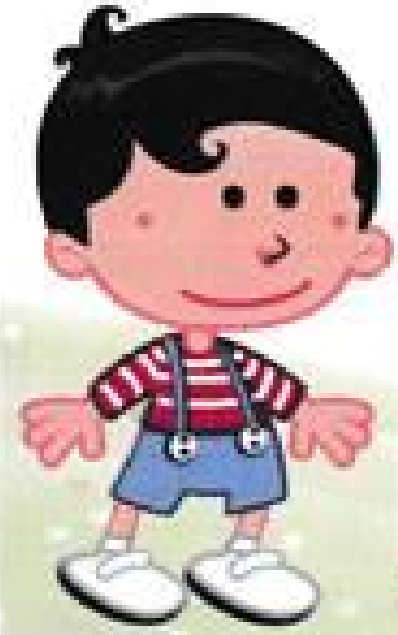

www.egh0me.com

اختر الرقم الصحيح

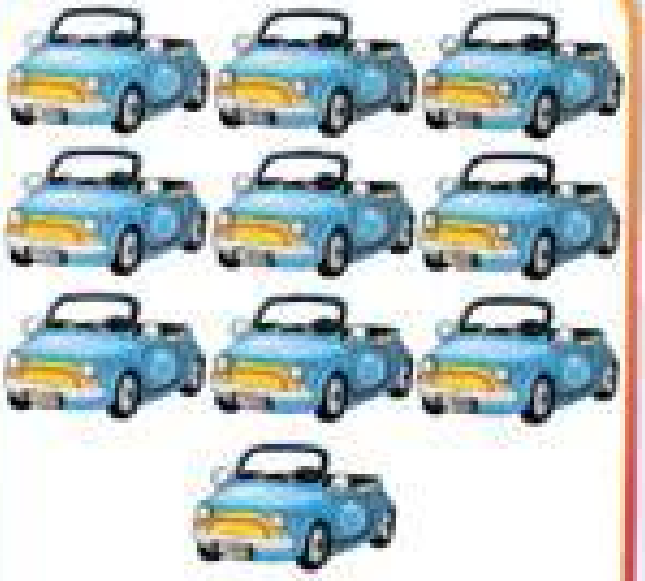

٦ - ٩ - ١٠

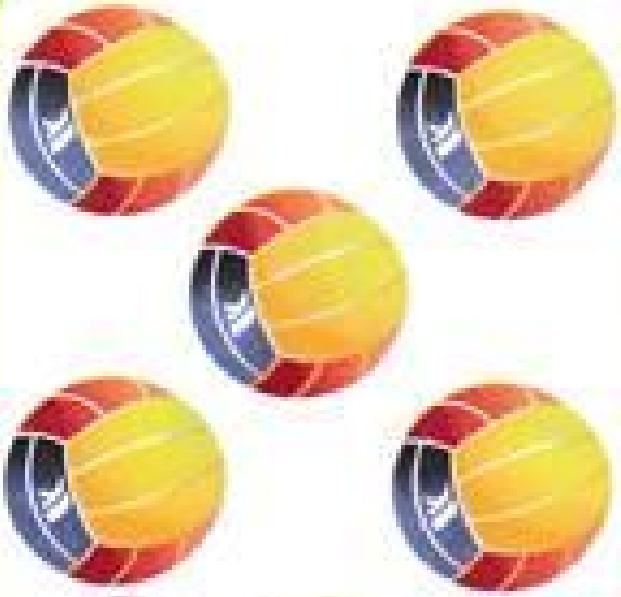

٢ - ٧ - ٥

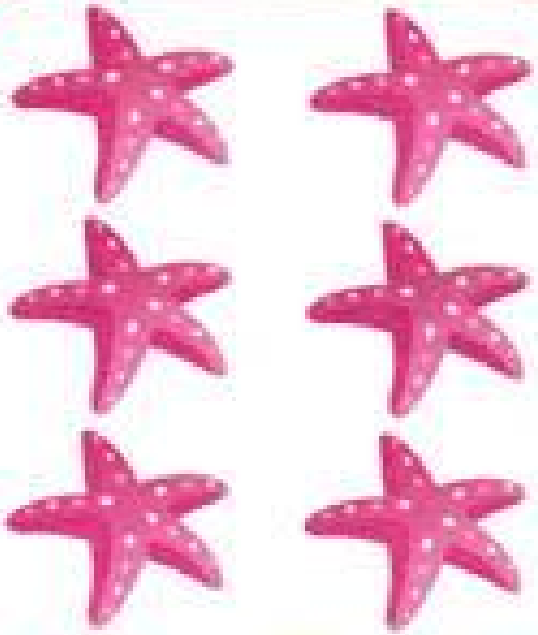

٦ - ٢ - ٤

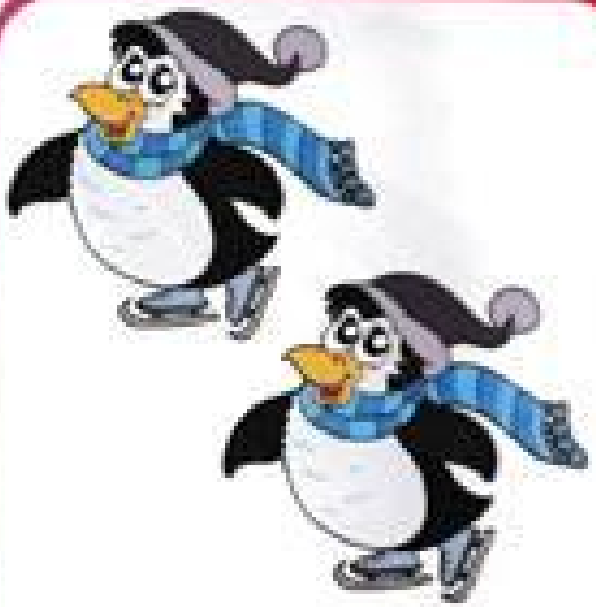

١ - ٢ - ٣

www.egh0me.com

أكمل

٥		٣		١
	٩		٧	

صل

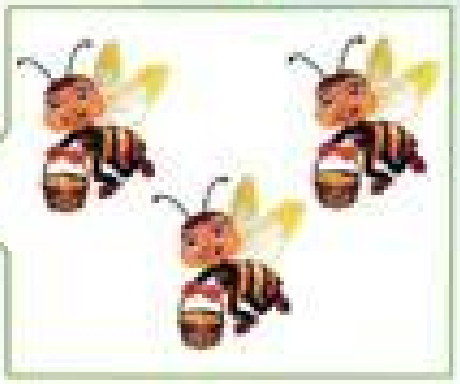

٤

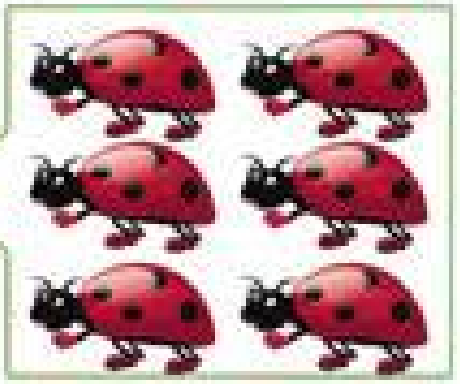

٣

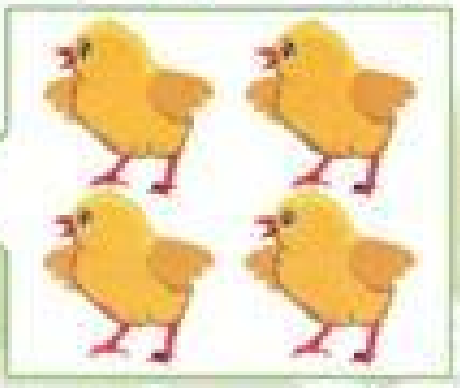

٦

www.egh0me.com

هيا نتعلم الجمع

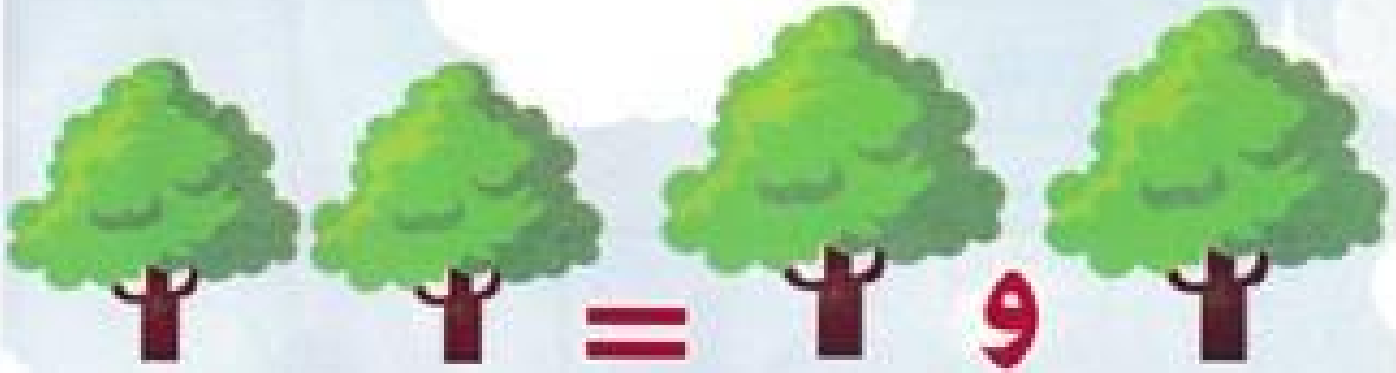

١ و ١ = ٢

١ + ١ = ٢

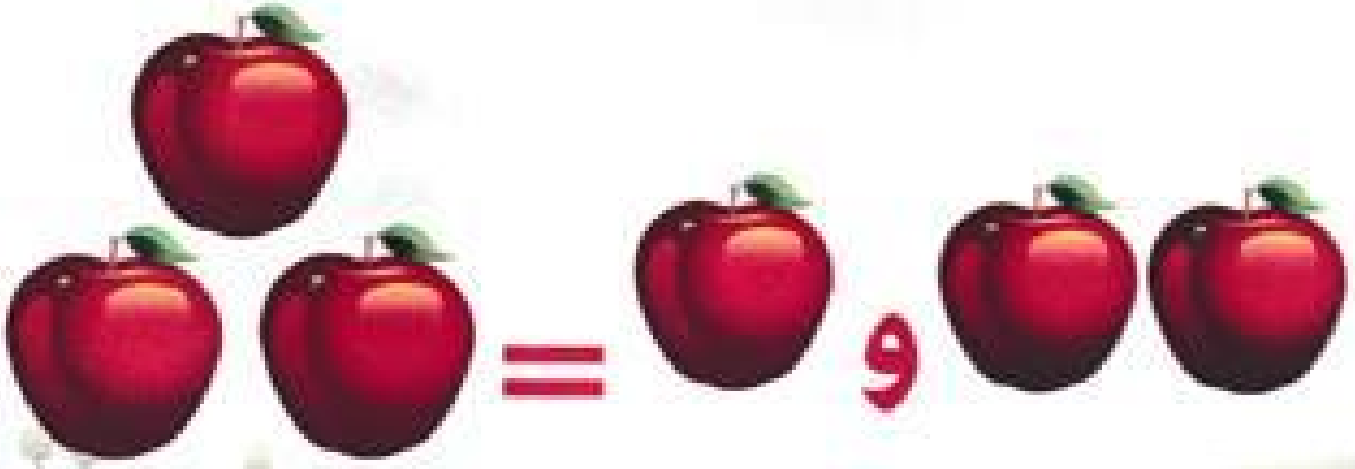

٢ و ١ = ٣

٢ + ١ = ٣

www.egh0me.com

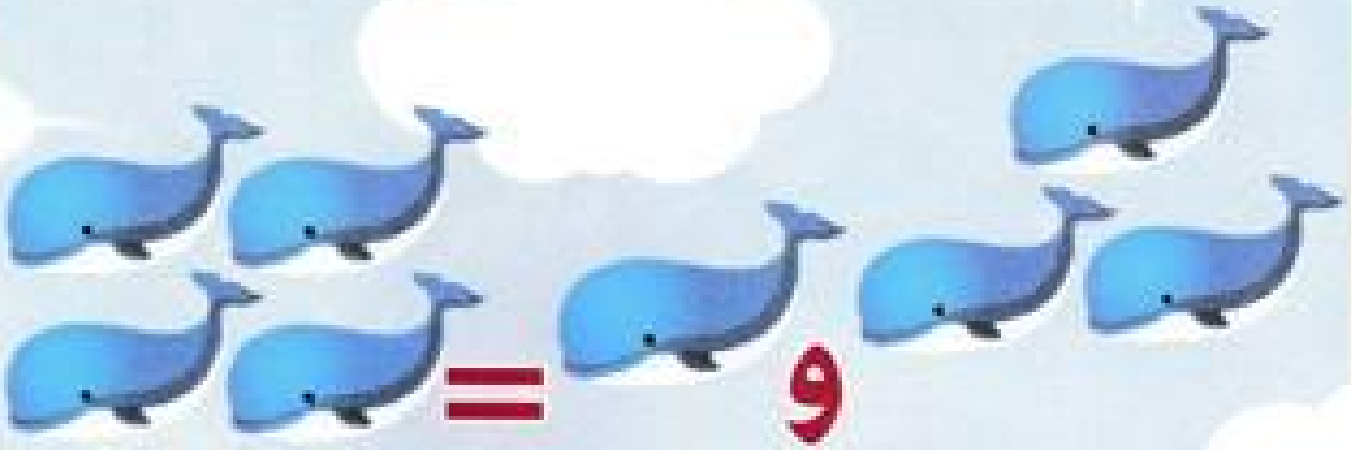

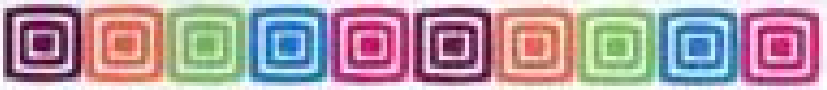

و =

٣ + ١ = ٤

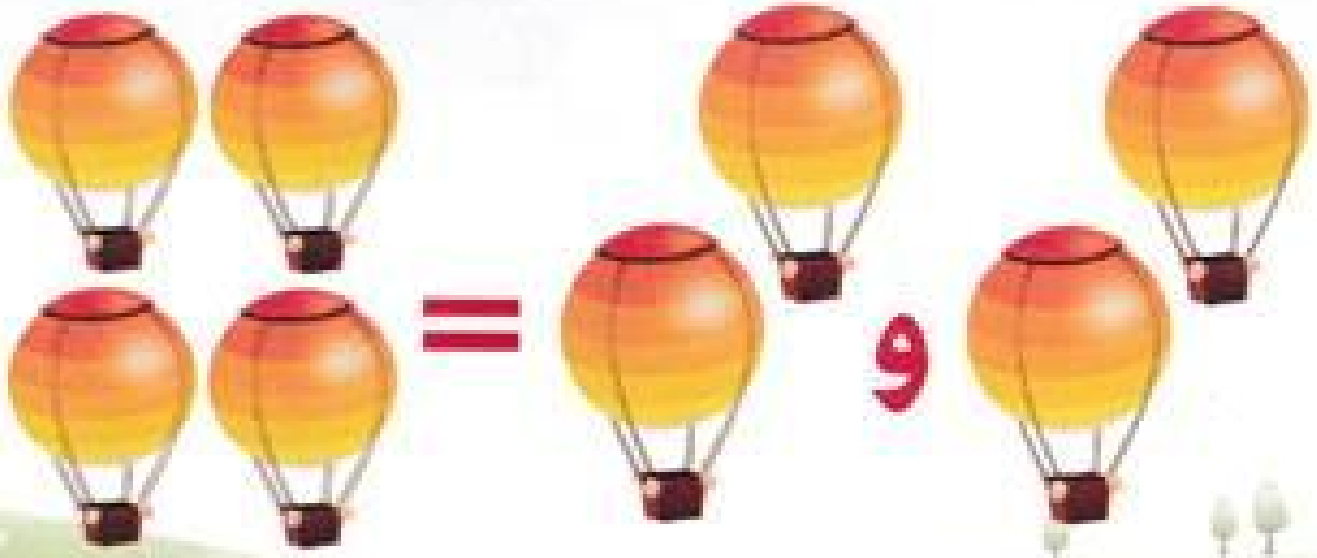

و =

٢ + ٢ = ٤

www.egh0me.com

اجمع

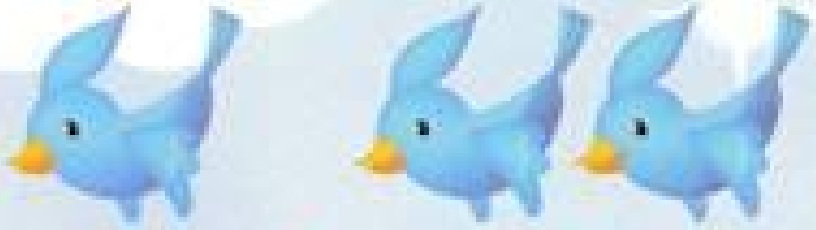

٢ + ١ =

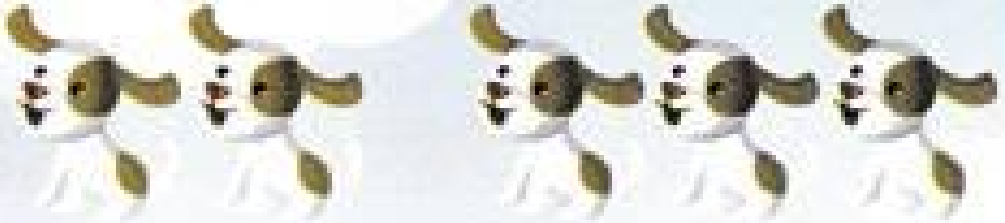

٣ + ٢ =

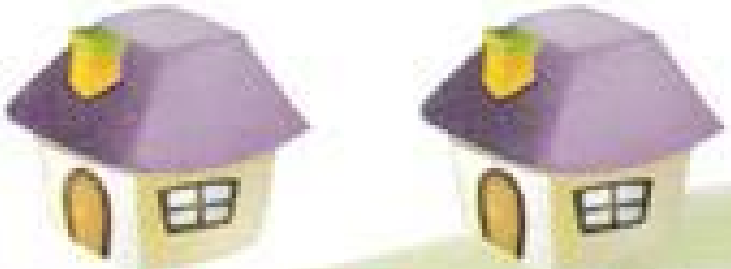

١ + ١ =

www.egh0me.com

أحـد عشر

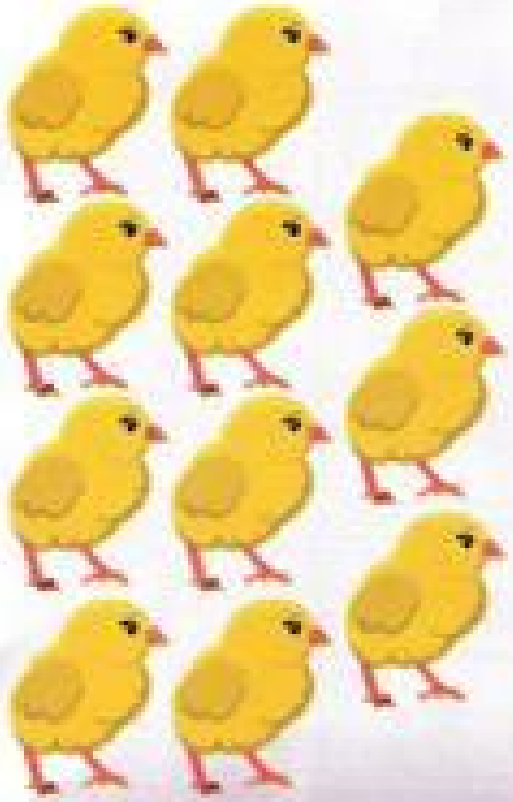

١١	١١	١١	١١

أثنا عشر

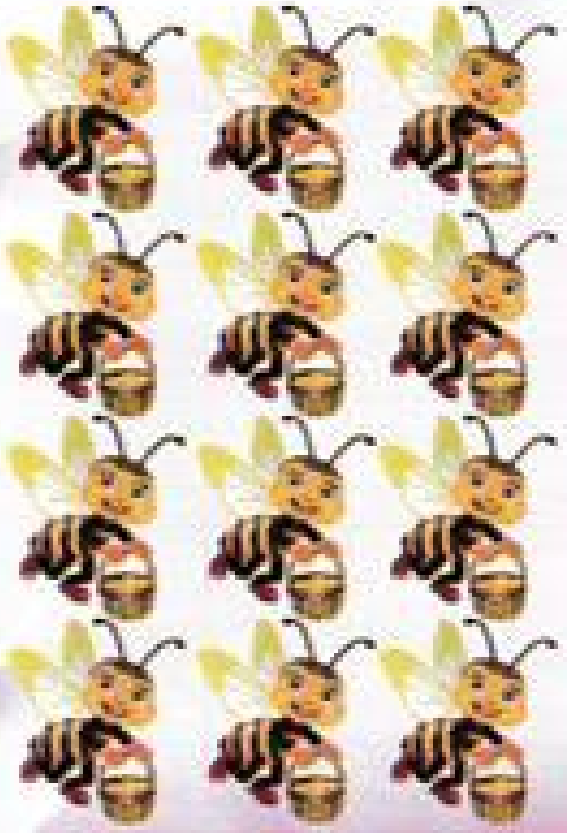

١٢	١٢	١٢	١٢

www.egh0me.com

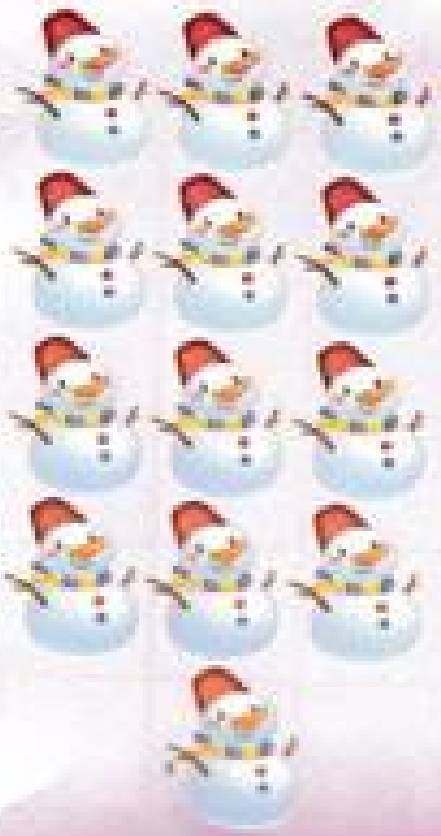

ثلاثة عشر

١٣	١٣	١٣	١٣

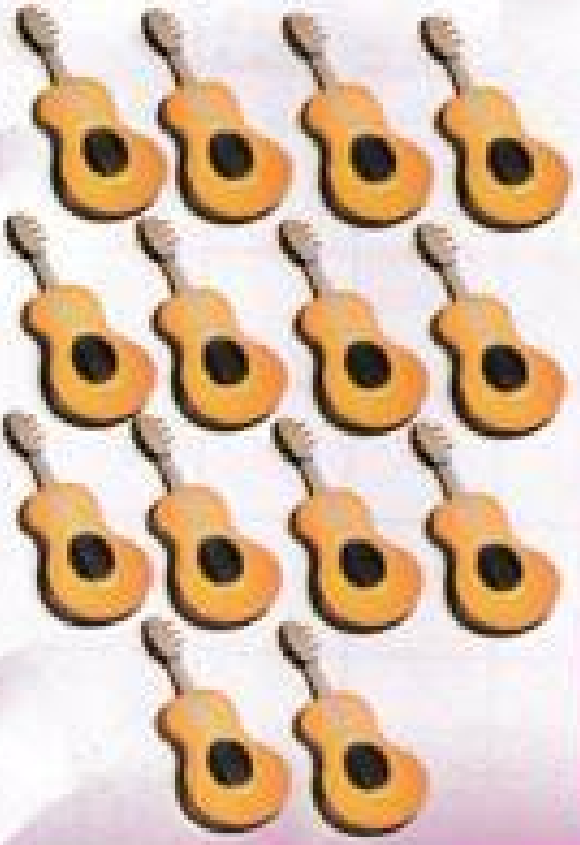

أربعة عشر

١٤	١٤	١٤	١٤

www.egh0me.com

خمسة عشر

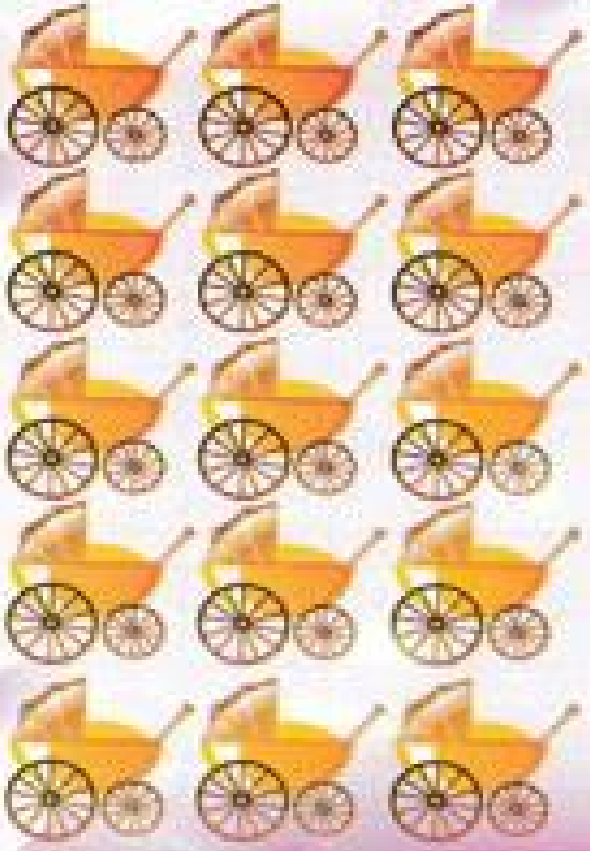

١٥	١٥	١٥	١٥

ستة عشر

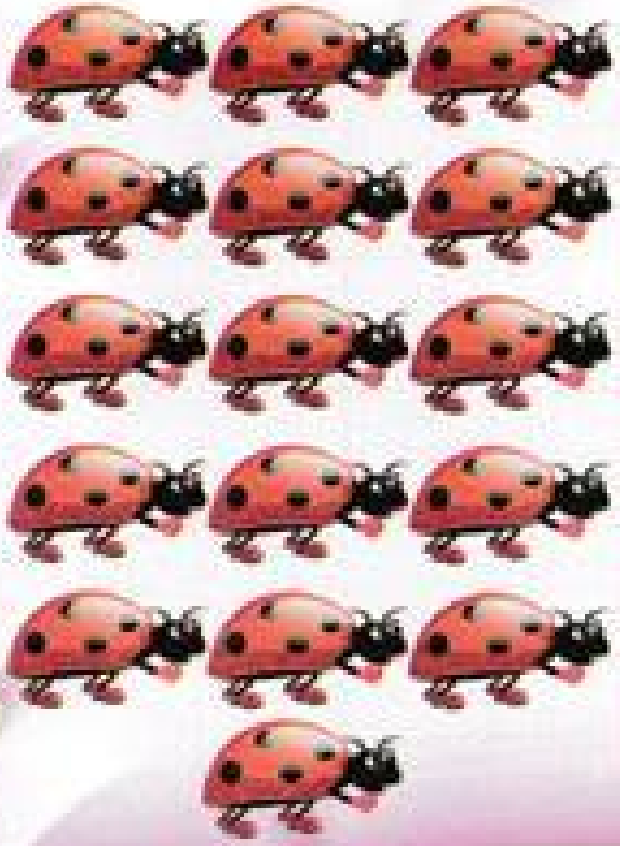

١٦	١٦	١٦	١٦

www.egh0me.com

سبعة عشر

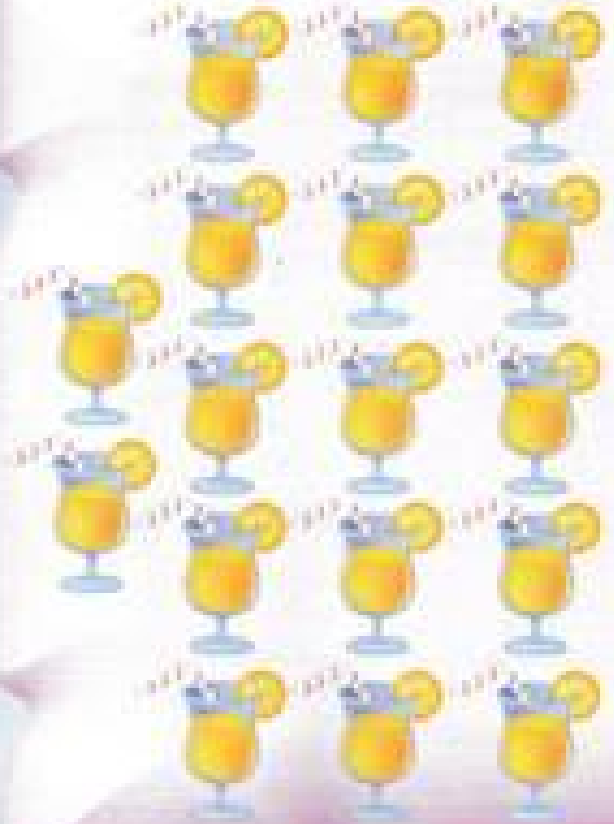

١٧	١٧	١٧	١٧

ثمانية عشر

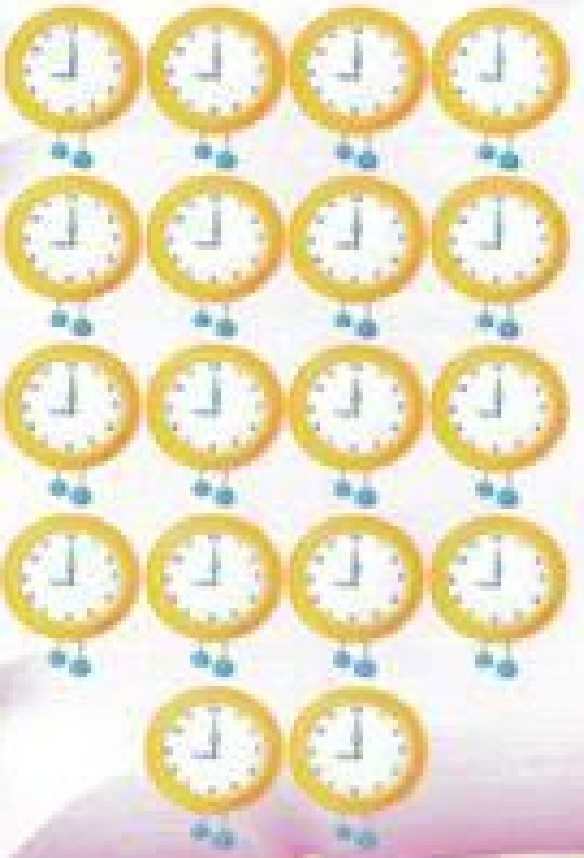

١٨	١٨	١٨	١٨

www.egh0me.com

تسعة عشر

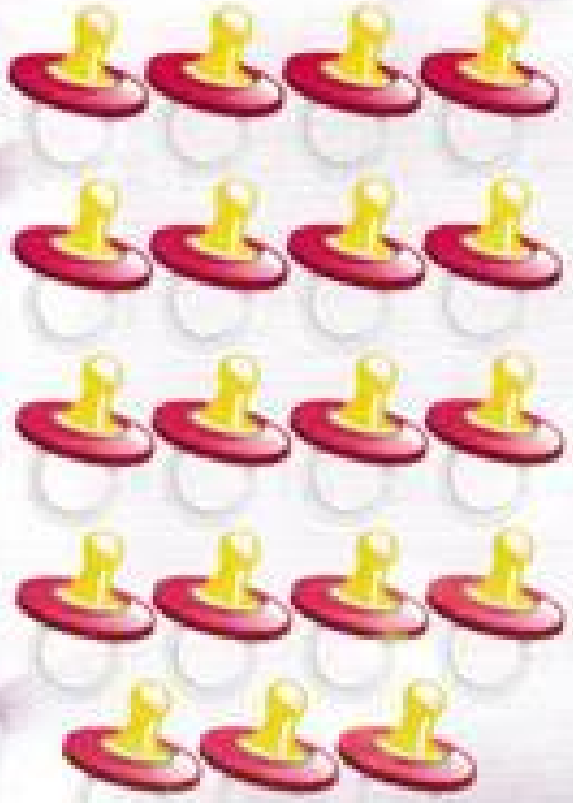

١٩	١٩	١٩	١٩

عشرون

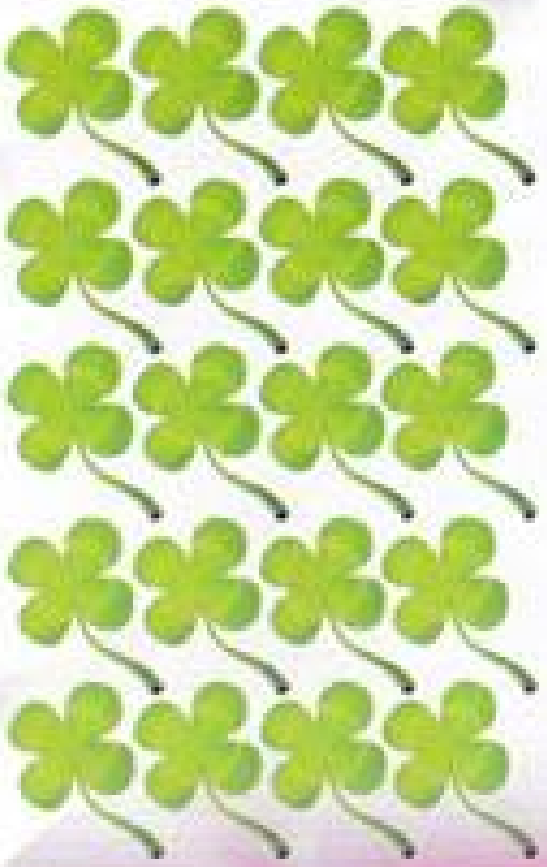

٢٠	٢٠	٢٠	٢٠

www.egh0me.com

عد

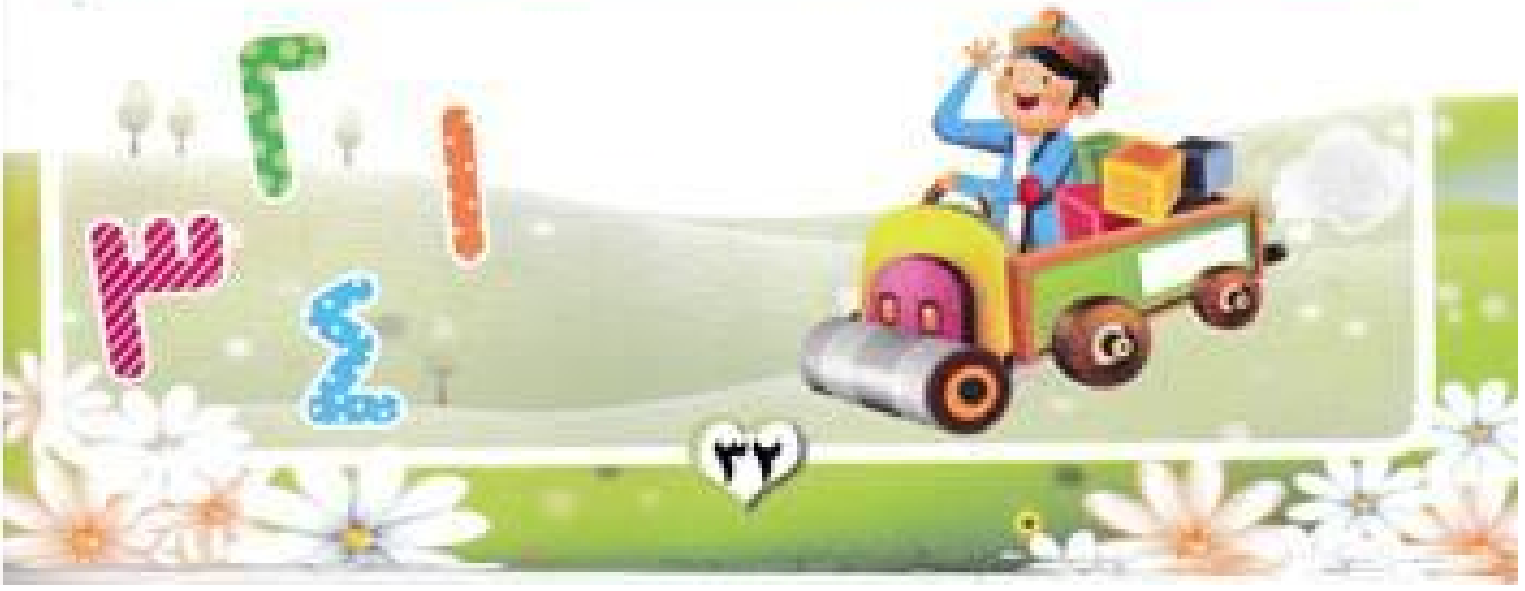

٣٠	٢٩	٢٨	٢٧	٢٦	٢٥	٢٤	٢٣	٢٢	٢١
٤٠	٣٩	٣٨	٣٧	٣٦	٣٥	٣٤	٣٣	٣٢	٣١
٥٠	٤٩	٤٨	٤٧	٤٦	٤٥	٤٤	٤٣	٤٢	٤١
٦٠	٥٩	٥٨	٥٧	٥٦	٥٥	٥٤	٥٣	٥٢	٥١
٧٠	٦٩	٦٨	٦٧	٦٦	٦٥	٦٤	٦٣	٦٢	٦١
٨٠	٧٩	٧٨	٧٧	٧٦	٧٥	٧٤	٧٣	٧٢	٧١
٩٠	٨٩	٨٨	٨٧	٨٦	٨٥	٨٤	٨٣	٨٢	٨١
١٠٠	٩٩	٩٨	٩٧	٩٦	٩٥	٩٤	٩٣	٩٢	٩١

سيوائى

أكتب من رقم واحد الى رقم 30

الى لقاء في سلسلة جديدة من سلاسل هيا نتعلم

www.eghOme.com