وزارة التعليم
Ministry of Education

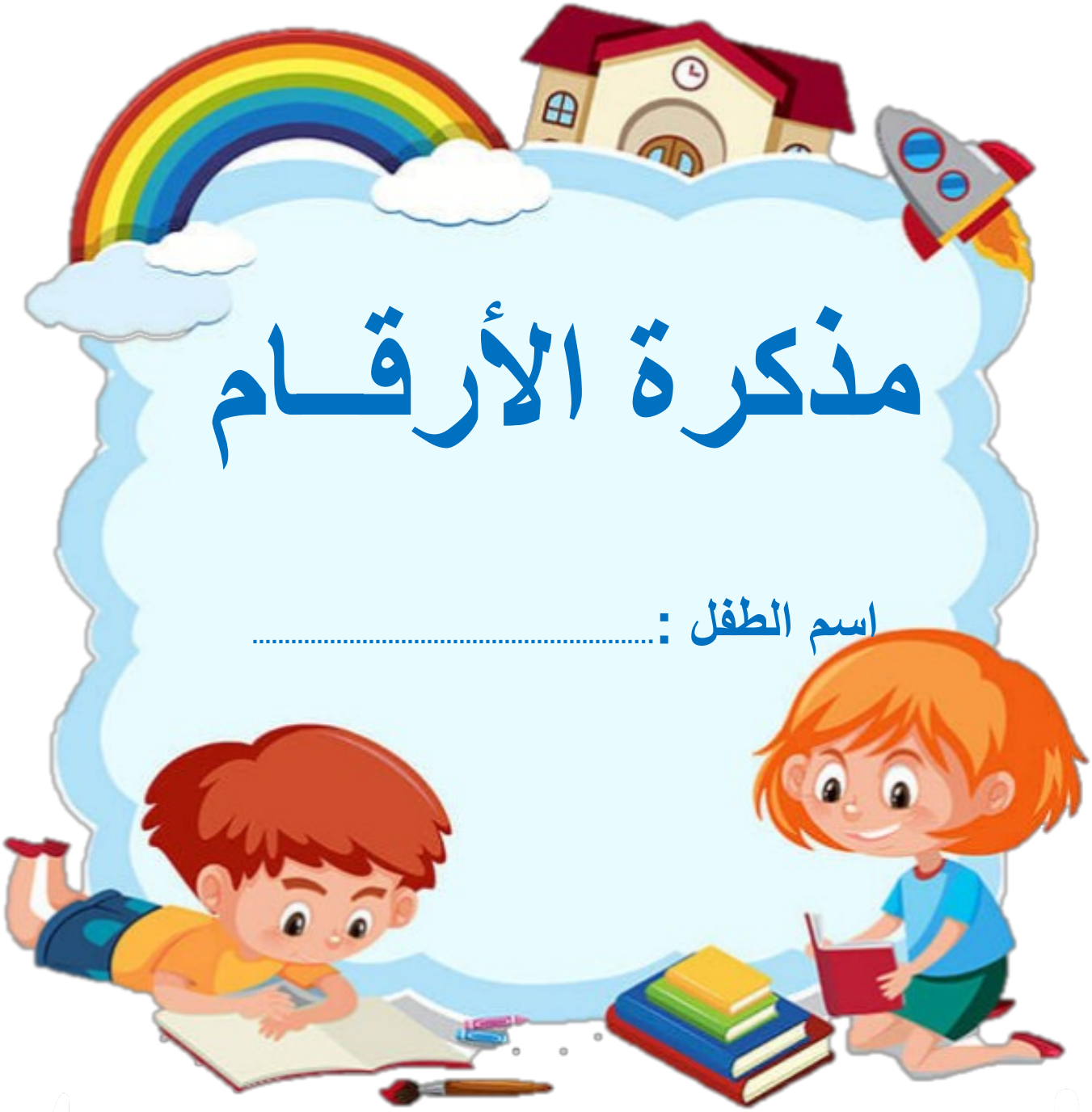

مذكرة الأرقـــام

اسم الطفل :.....

رقم ١١

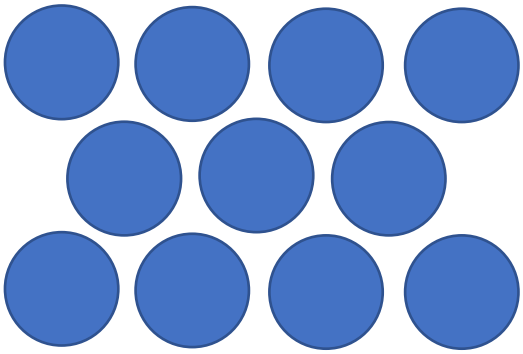

١١

١١	١١	١١
١١	١١	١١

أضع دائرة حول المجموعة التي تحتوي على الرقم ١١ :

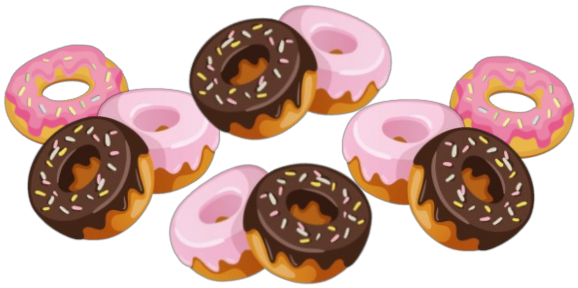

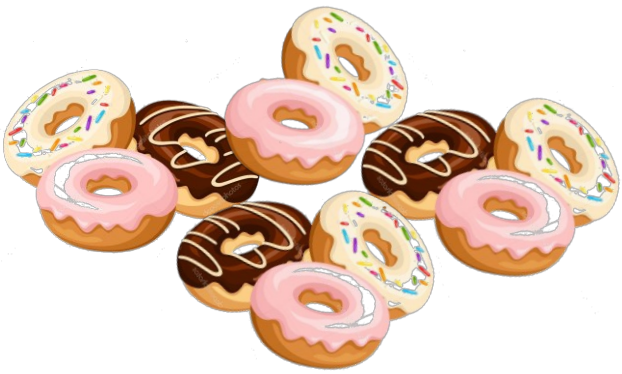

رقم ١٢

١٢

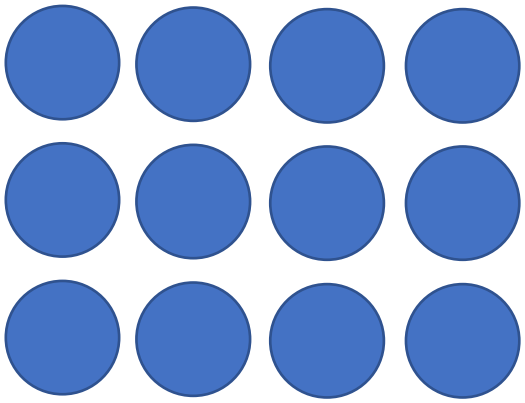

١٢	١٢	١٢
١٢	١٢	١٢

أضع دائرة حول المجموعة التي تحتوي على الرقم ١٢ :

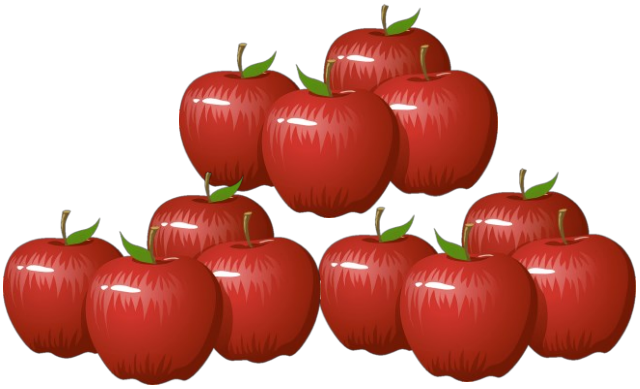

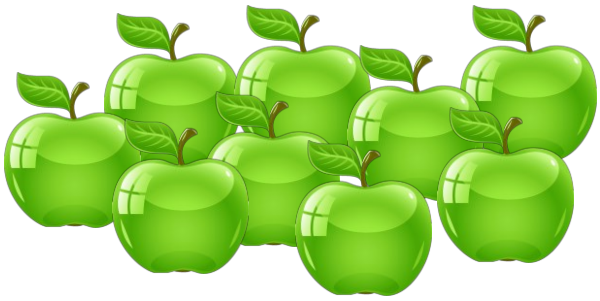

رقم ١٣

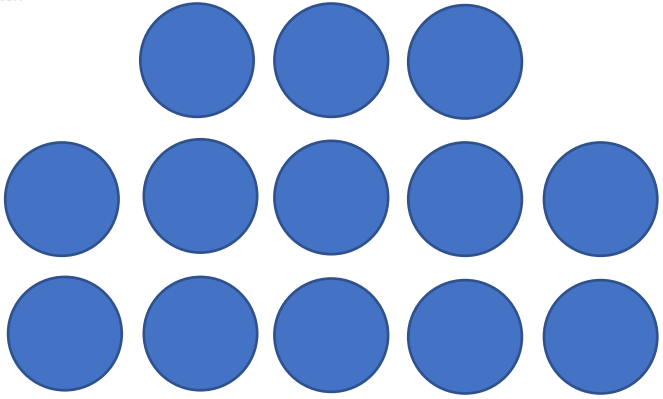

١٣

١٣	١٣	١٣
١٣	١٣	١٣

أضع دائرة حول المجموعة التي تحتوي على الرقم ١٣ :

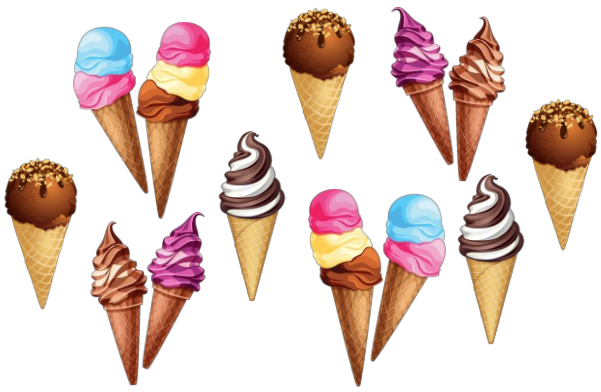

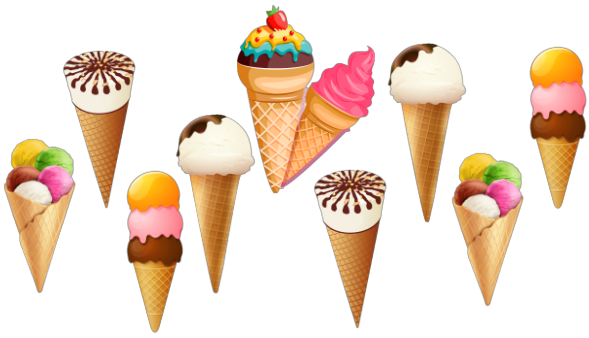

رقم ١٤

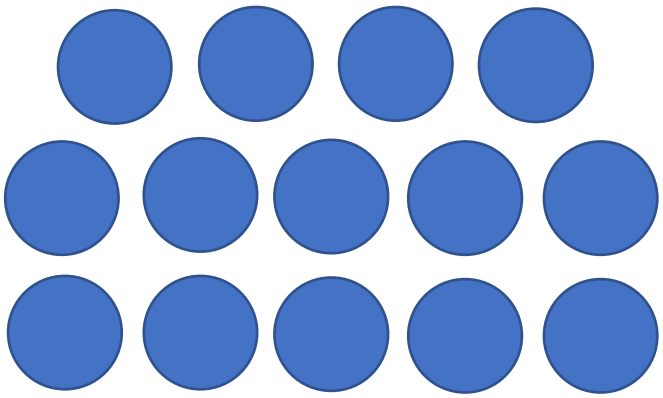

١٤

١٤	١٤	١٤
١٤	١٤	١٤

أضع دائرة حول المجموعة التي تحتوي على الرقم ١٤ :

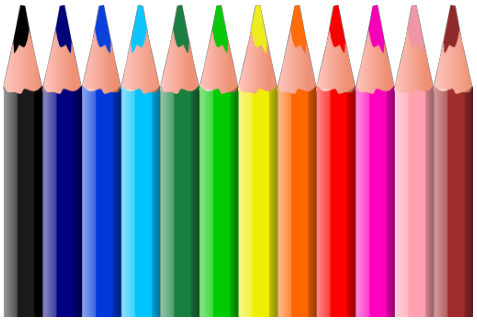

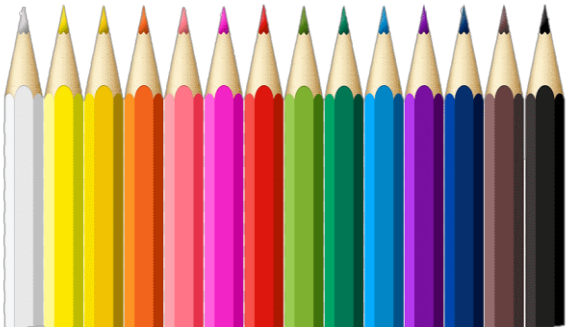

رقم ١٥

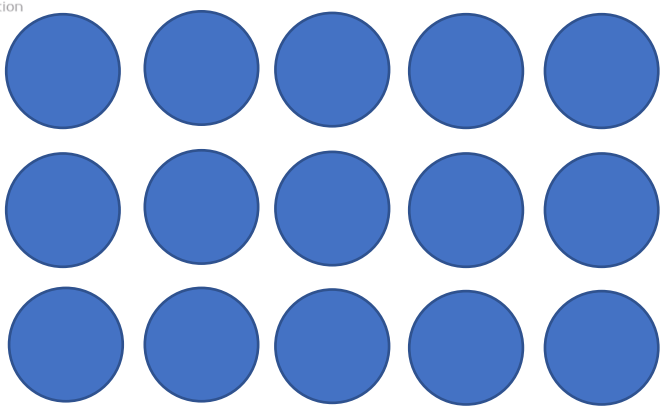

١٥

١٥	١٥	١٥
١٥	١٥	١٥

أضع دائرة حول المجموعة التي تحتوي على الرقم ١٥ :

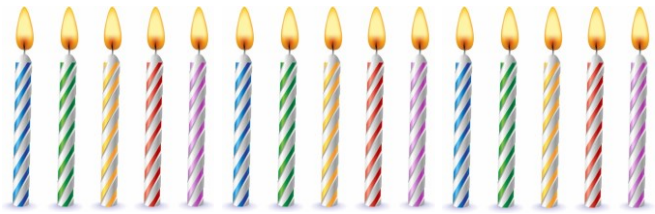

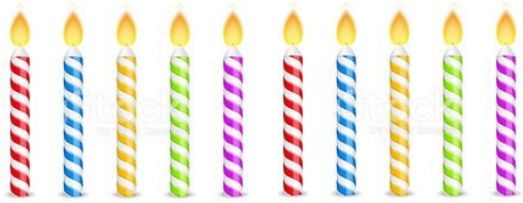

رقم ١٦

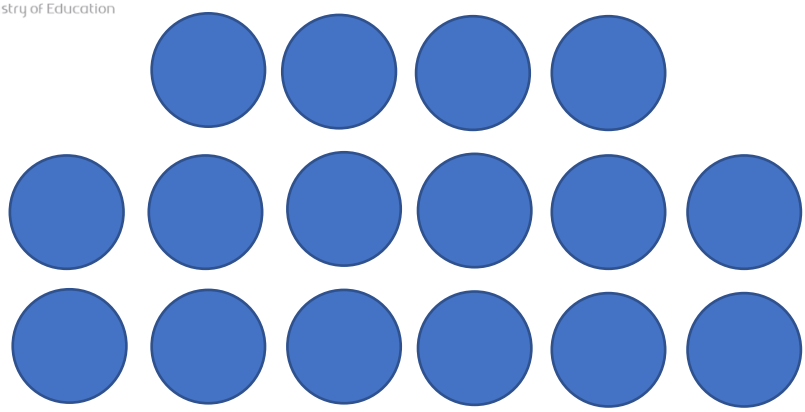

١٦

١٦	١٦	١٦
١٦	١٦	١٦

أضع دائرة حول المجموعة التي تحتوي على الرقم ١٦ :

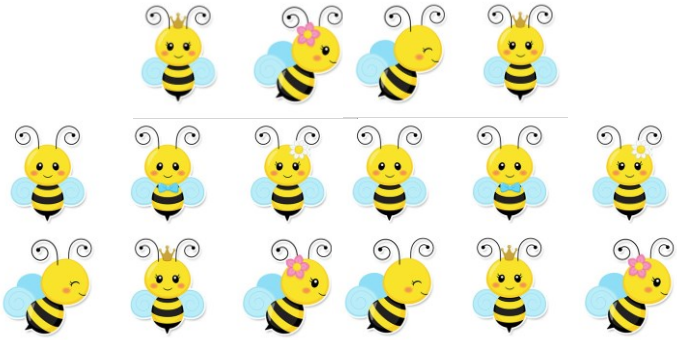

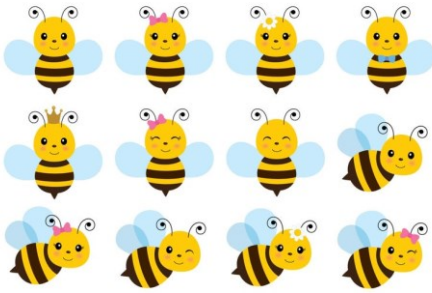

رقم ١٧

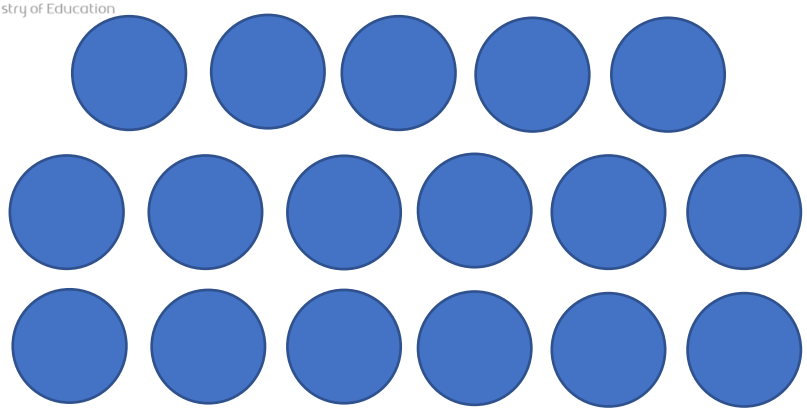

١٧

١٧	١٧	١٧
١٧	١٧	١٧

أضع دائرة حول المجموعة التي تحتوي على الرقم ١٧ :

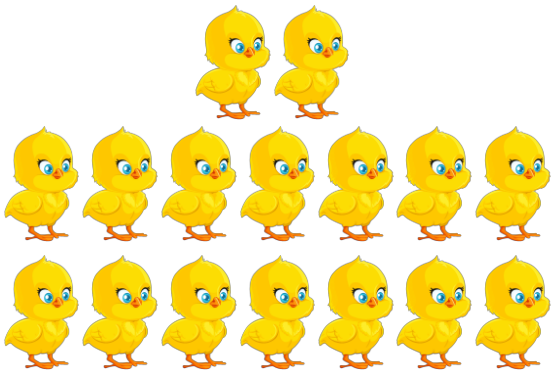

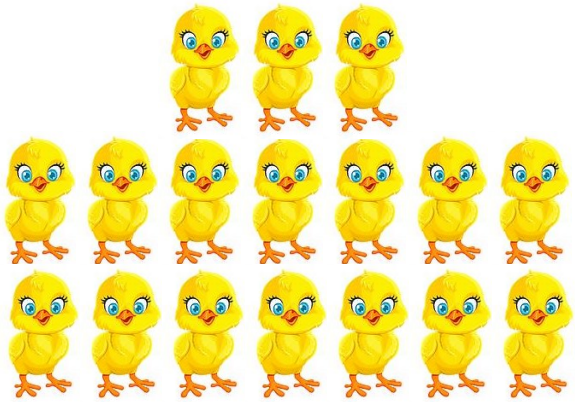

رقم ١٨

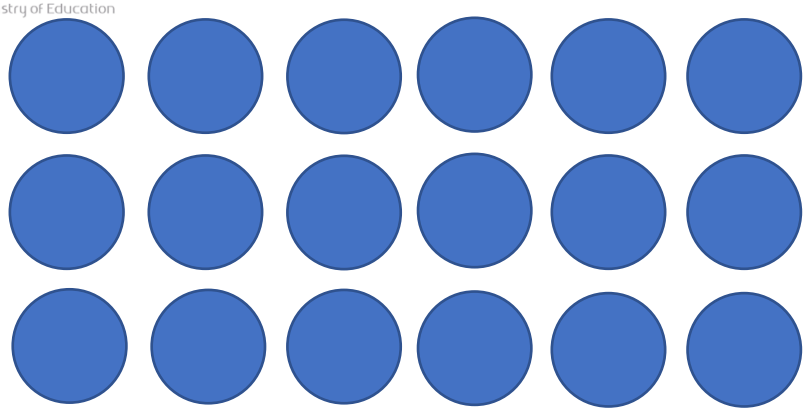

١٨

١٨	١٨	١٨
١٨	١٨	١٨

أضع دائرة حول المجموعة التي تحتوي على الرقم ١٨ :

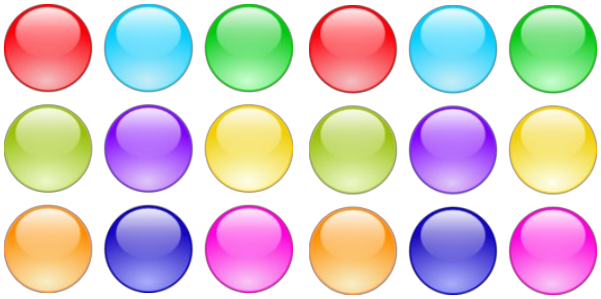

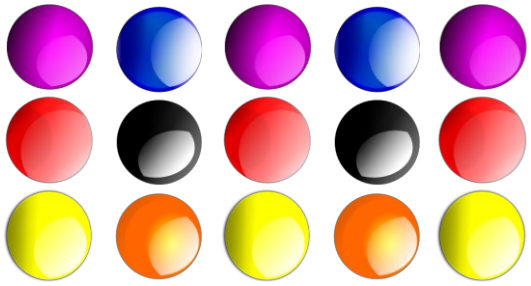

رقم ١٩

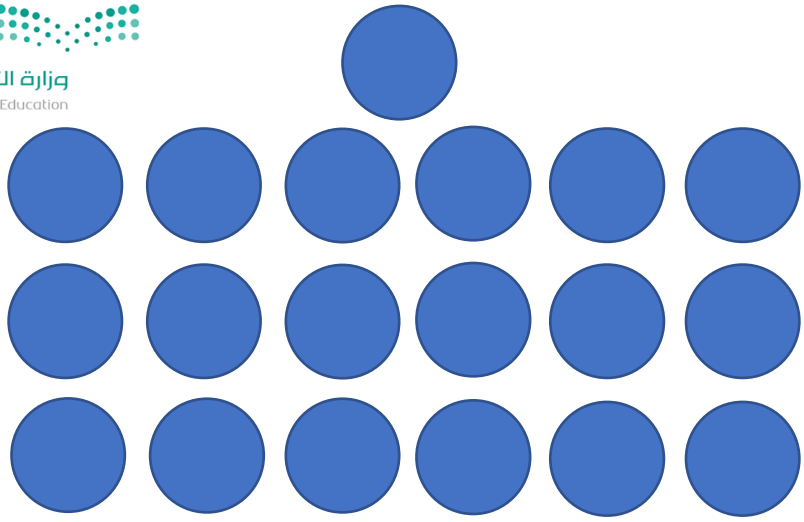

١٩

١٩	١٩	١٩
١٩	١٩	١٩

أضع دائرة حول المجموعة التي تحتوي على الرقم ١٩ :

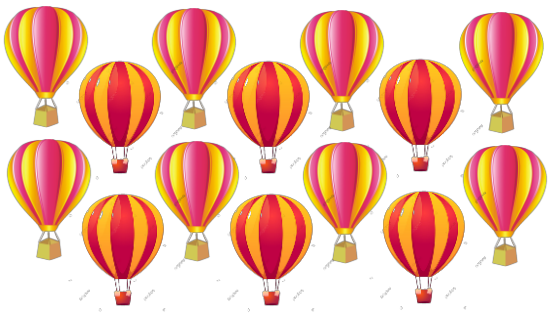

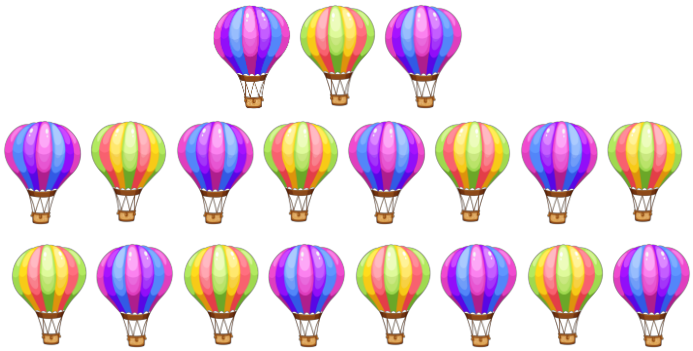

رقم ٢٠

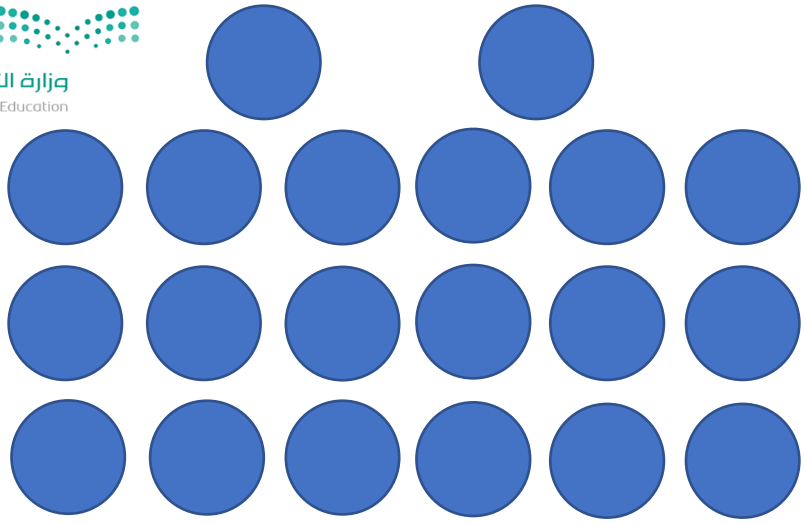

٢٠

٢٠	٢٠	٢٠
٢٠	٢٠	٢٠

أضع دائرة حول المجموعة التي تحتوي على الرقم ٢٠ :

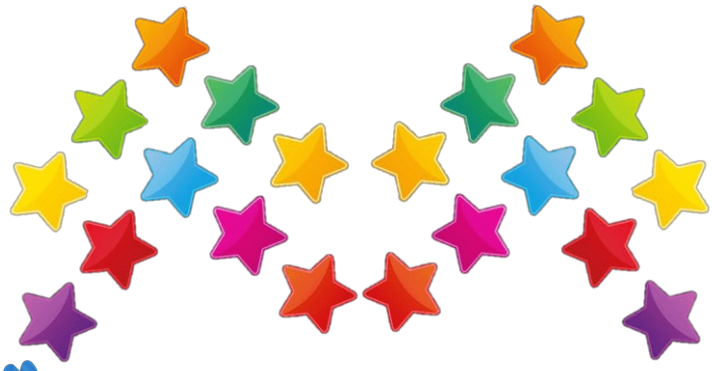

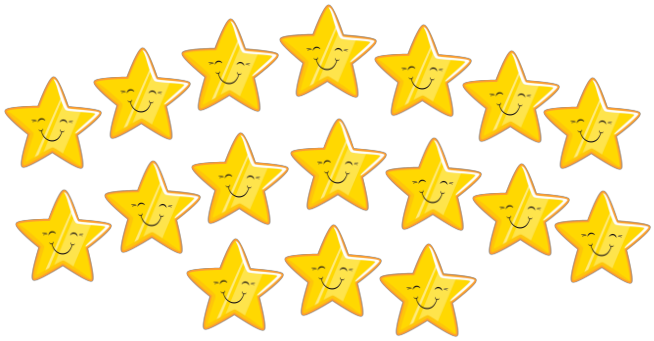